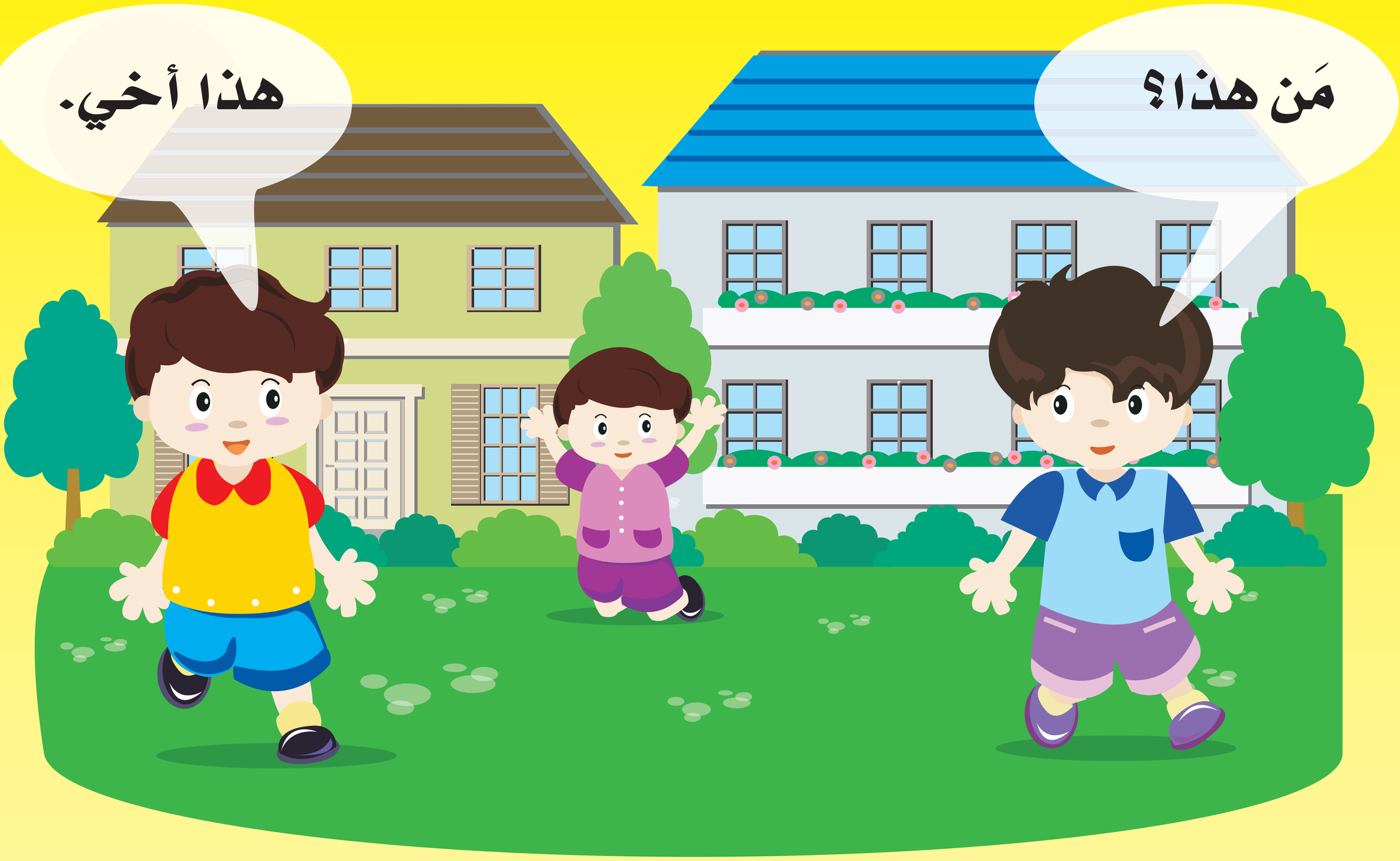

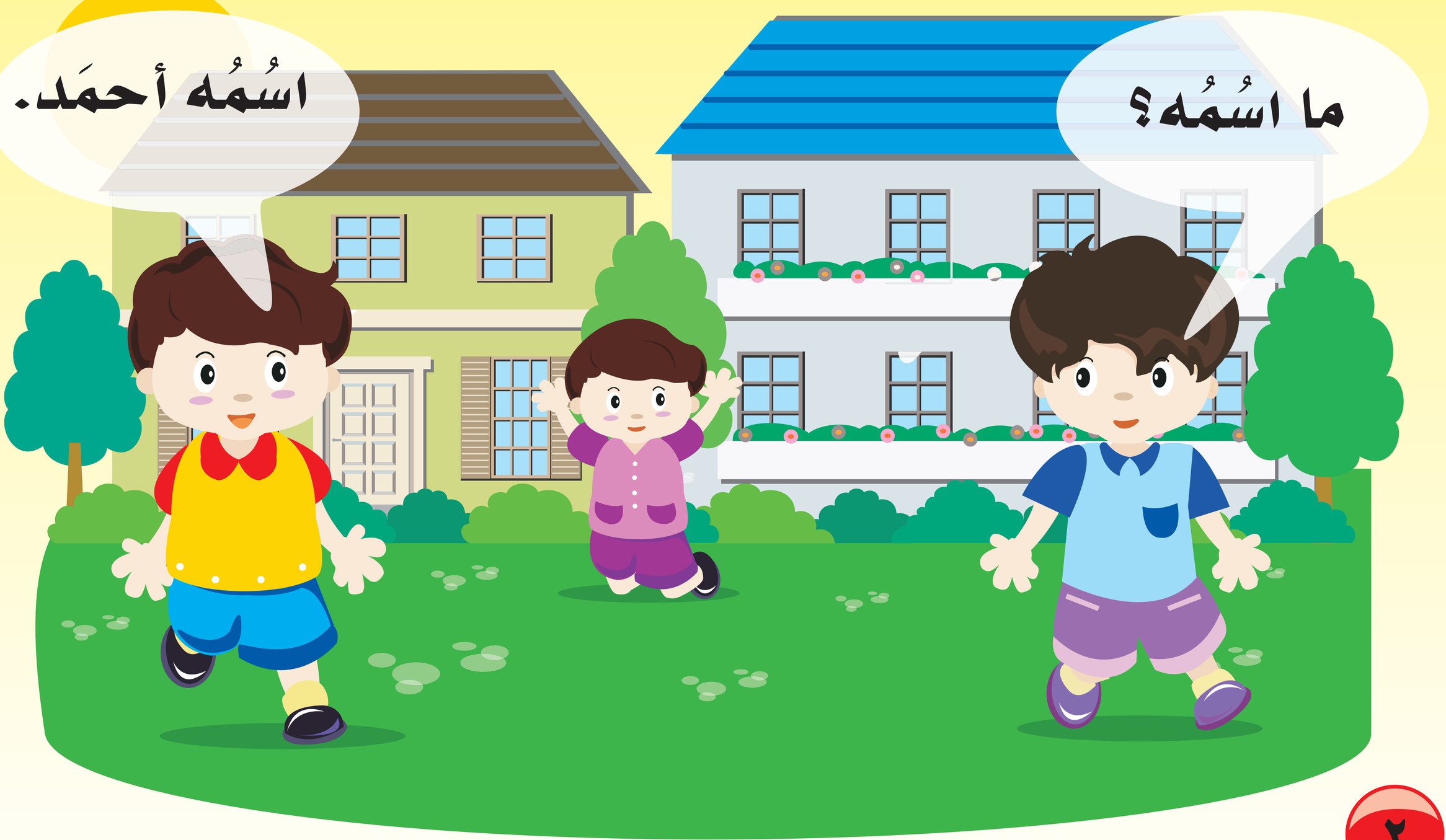

نشاط ١

مَـــن هـــذا؟

درس ١

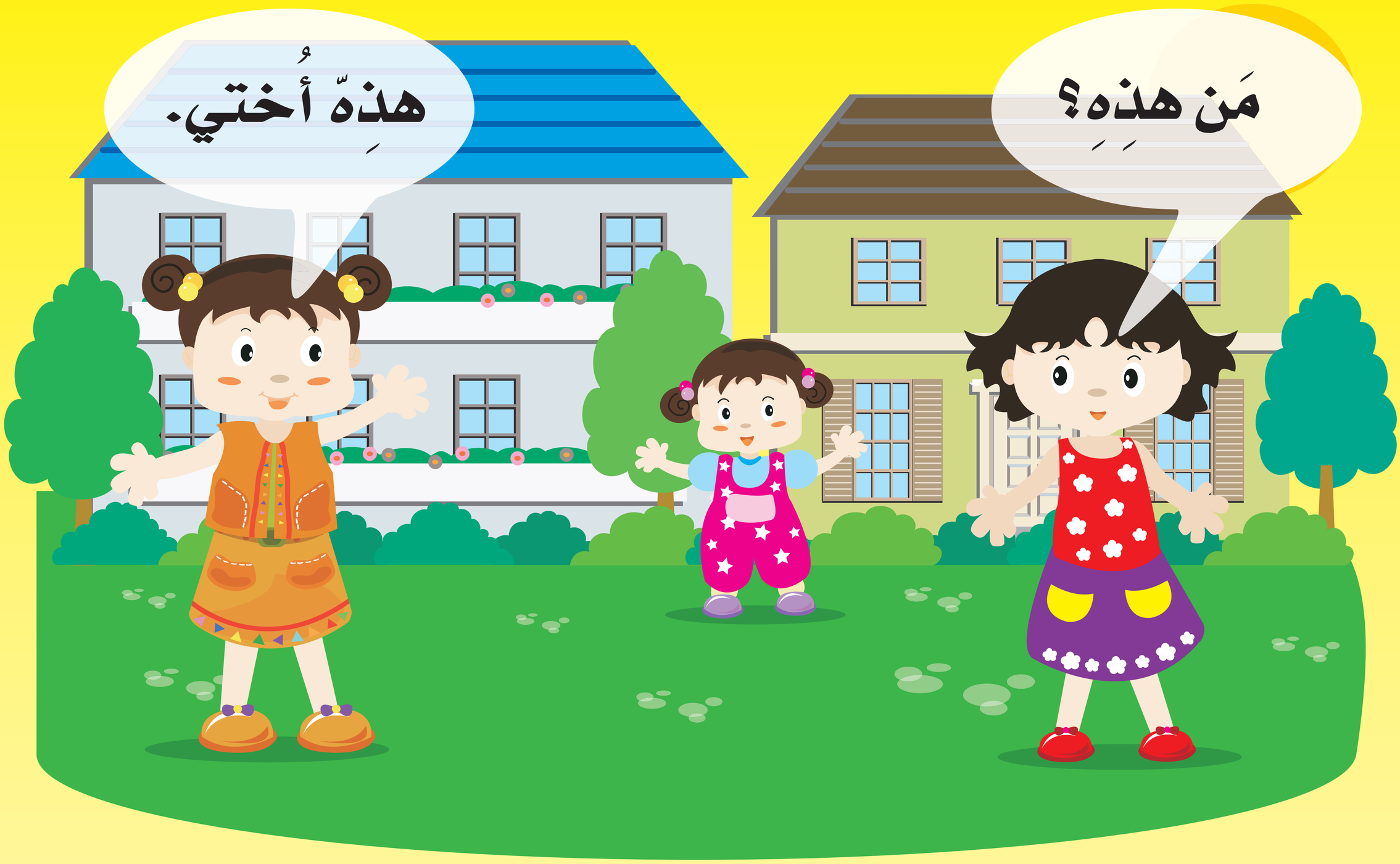

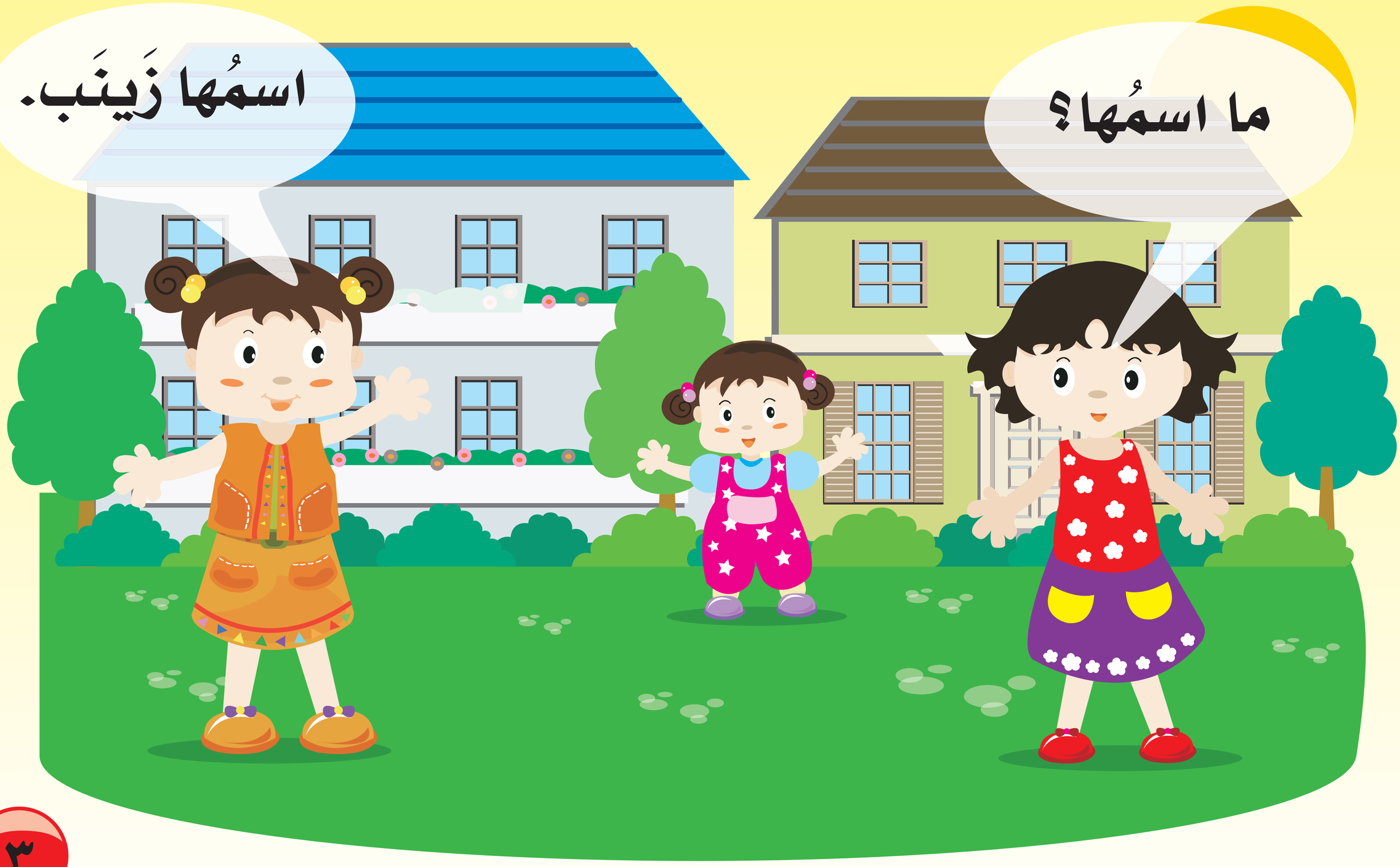

نشاط ٢

مَـــن هـــــذِهِ؟

درس ١

.indd 2 14/02/2010 07:46:32

درس ٢

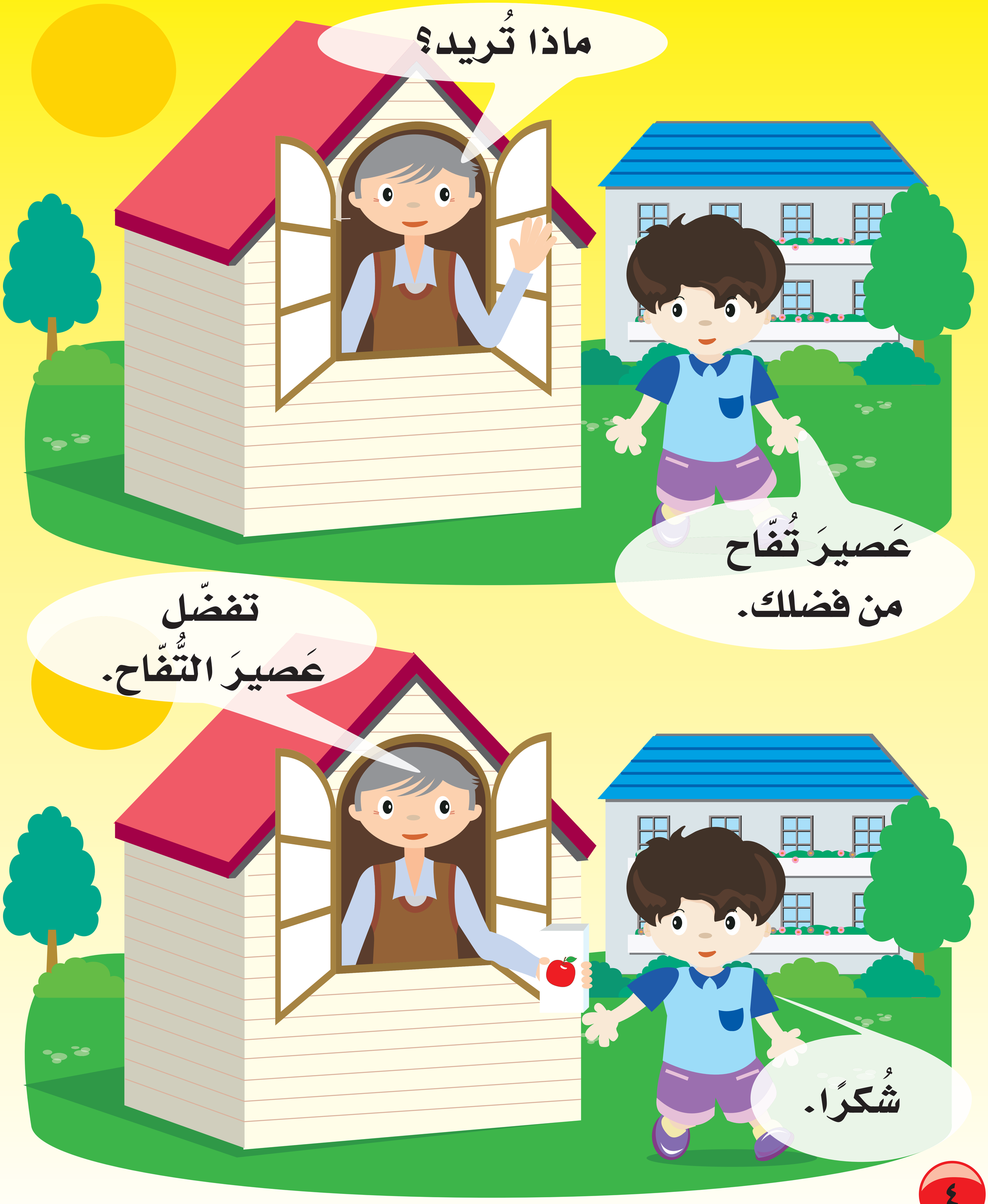

نشاط ٣

مـاذا تُــريـد؟

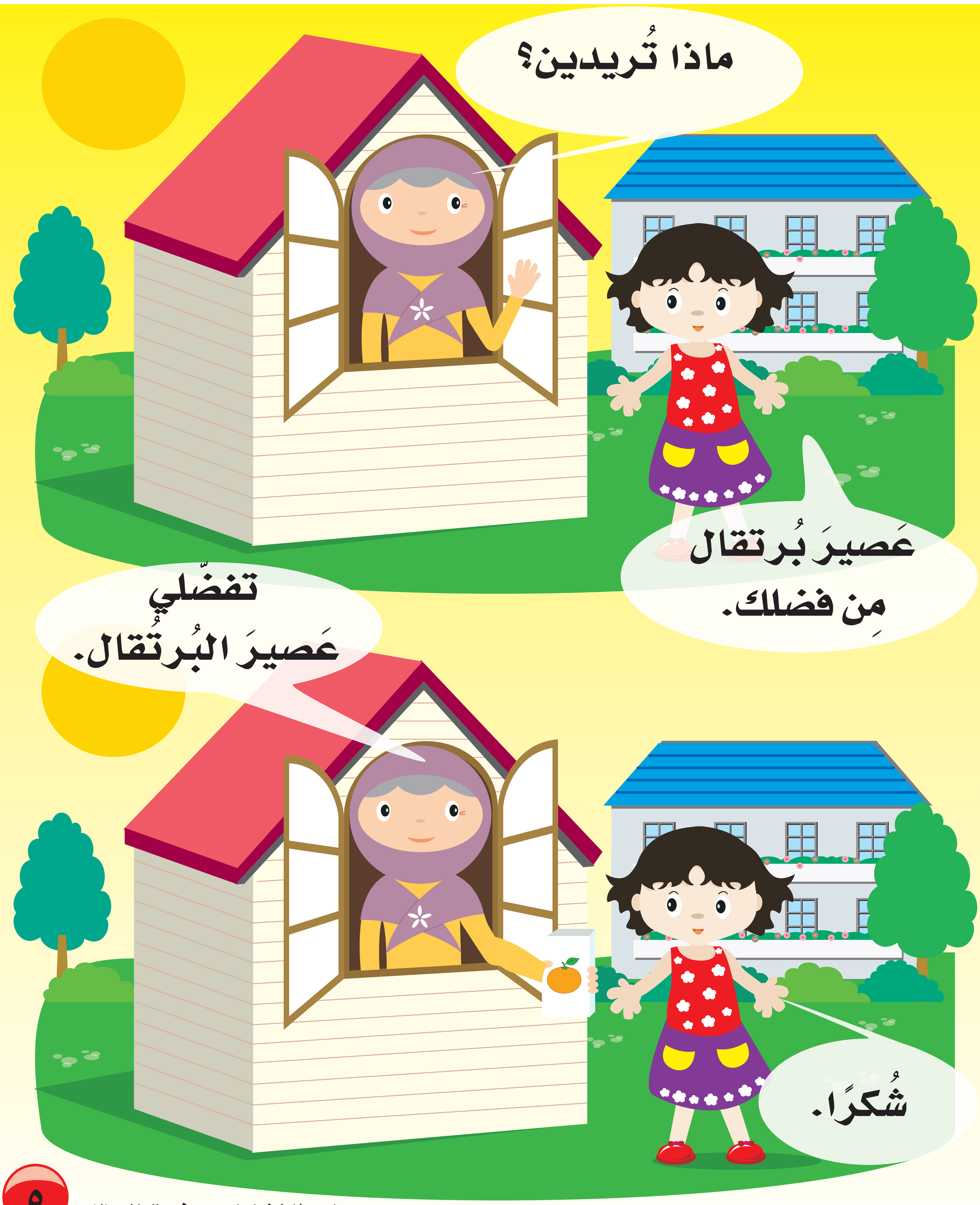

نشاط ٤

درس ٢

مـاذا تُــريـدين؟

كتاب النشاط: صفحة ٢ و٣

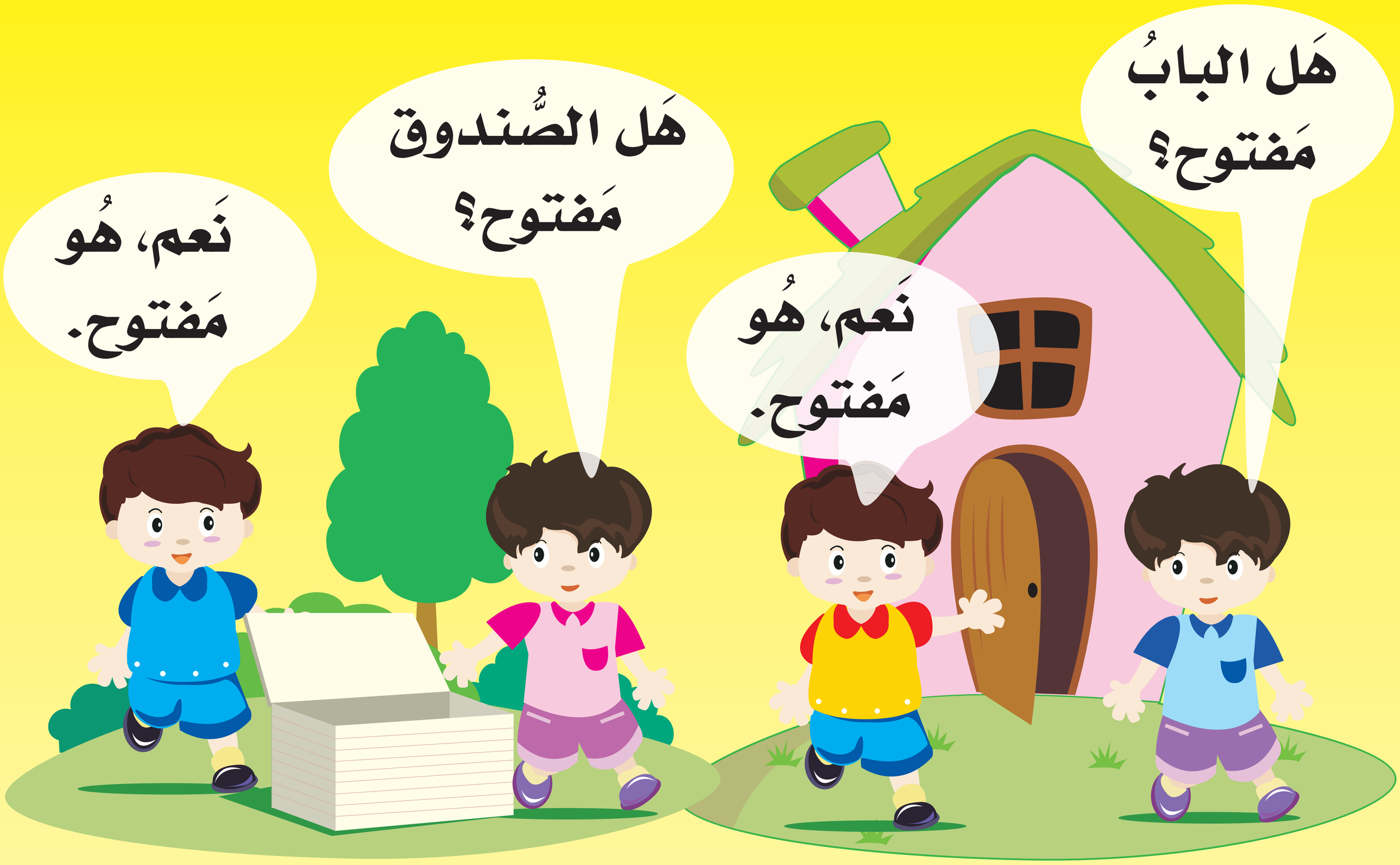

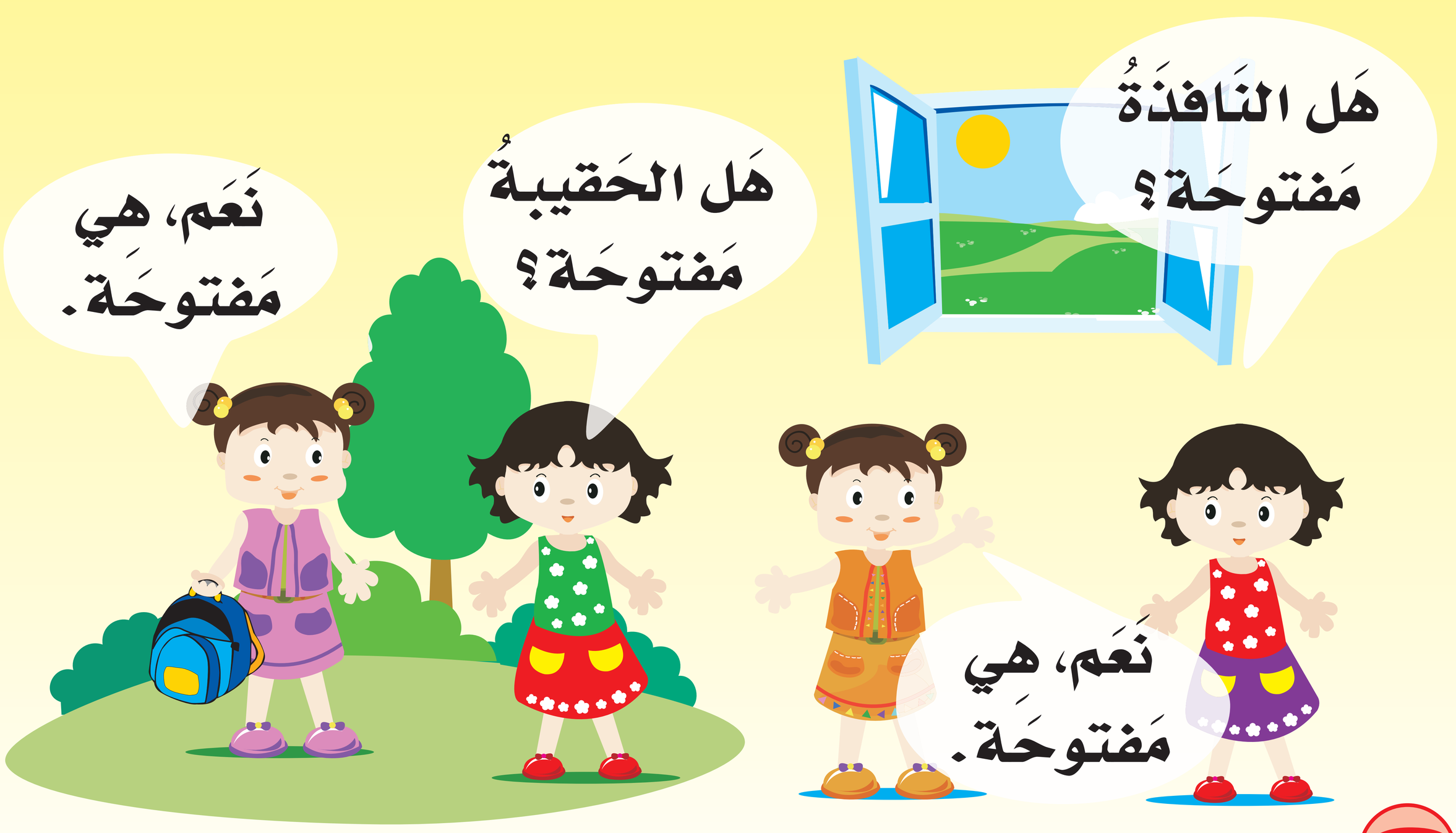

نشاط ٥

هَل البابُ مَفتوح؟

درس ٣

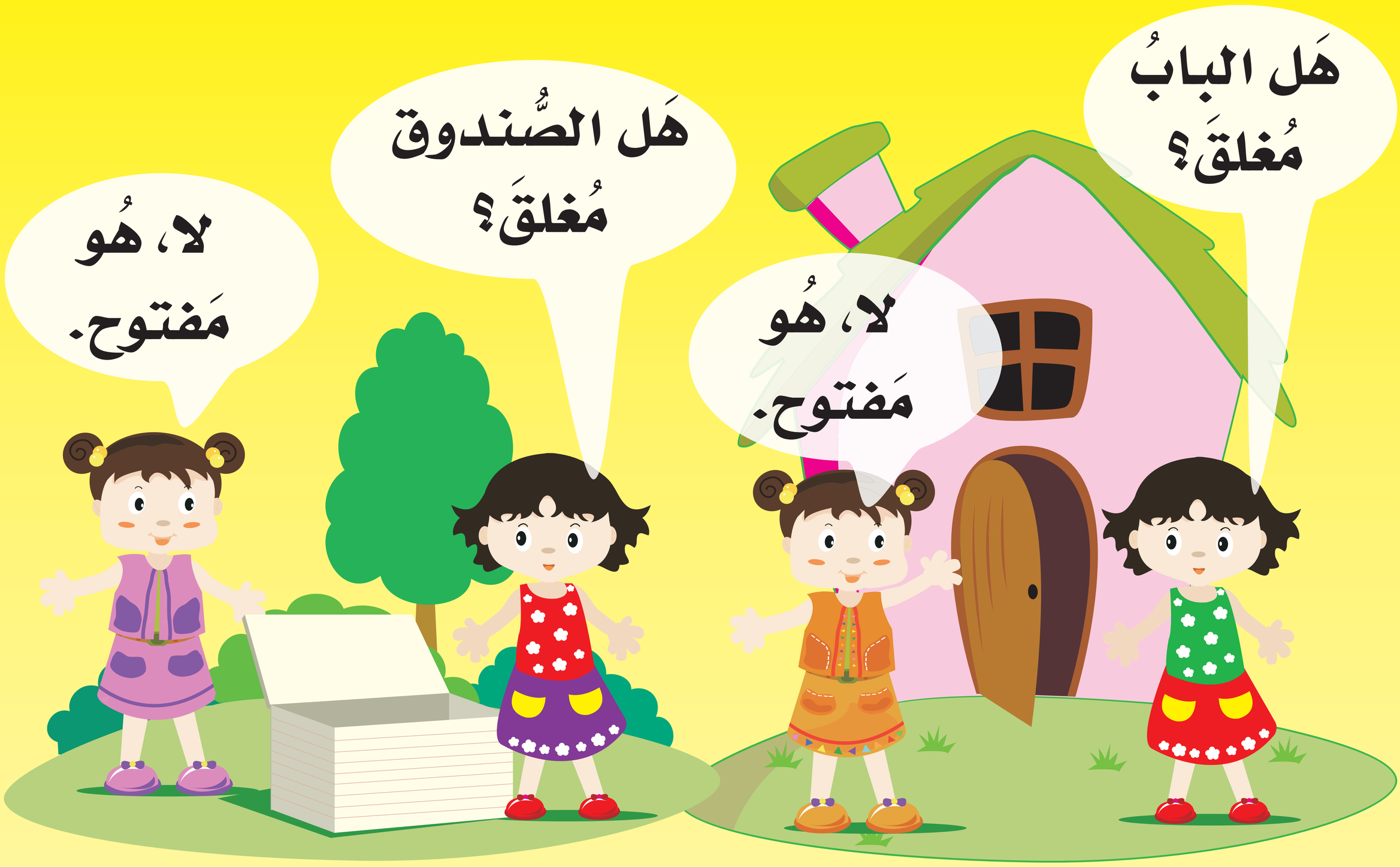

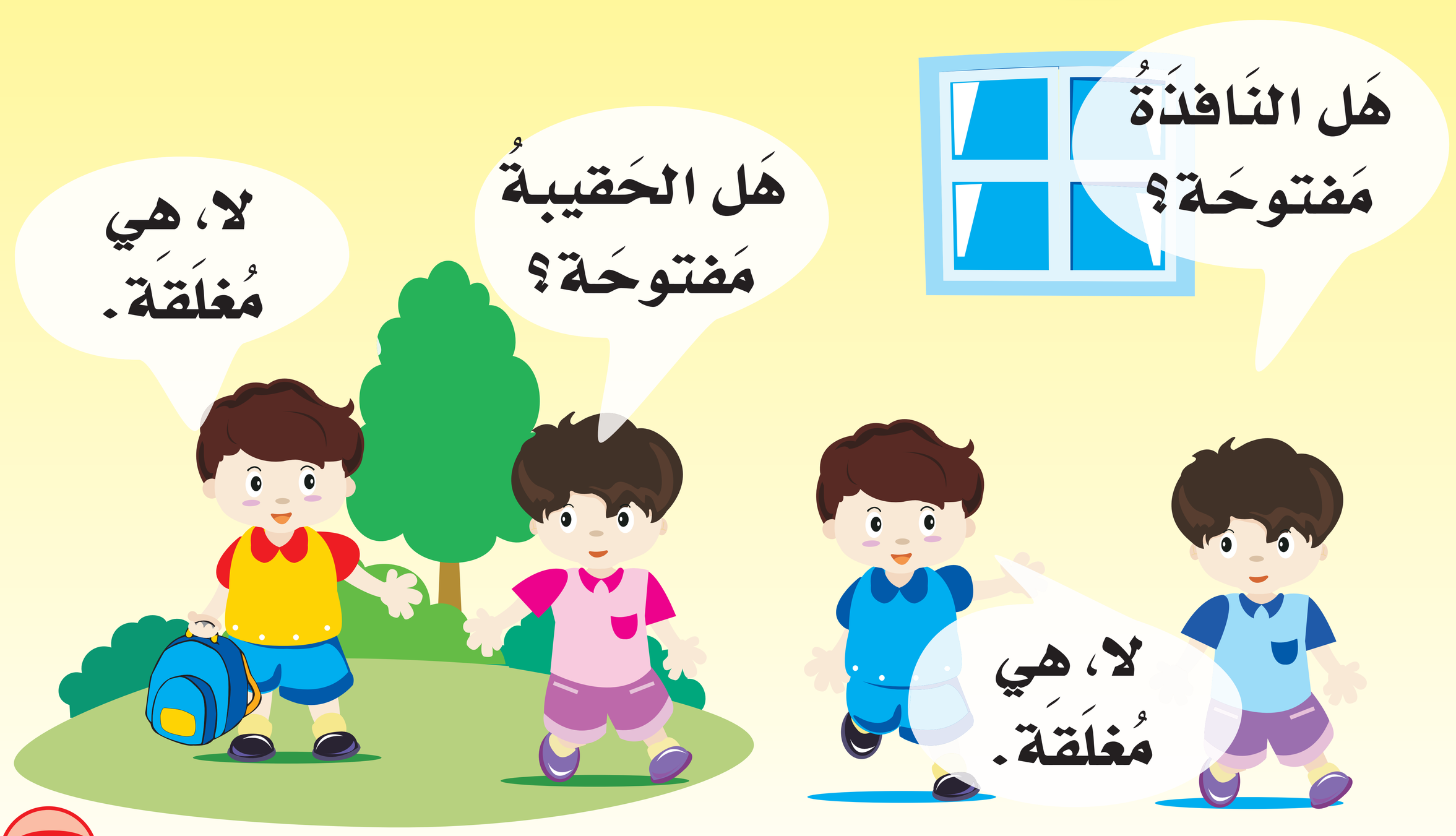

نشاط ٦

هَل البابُ مُغلق؟

درس ٣

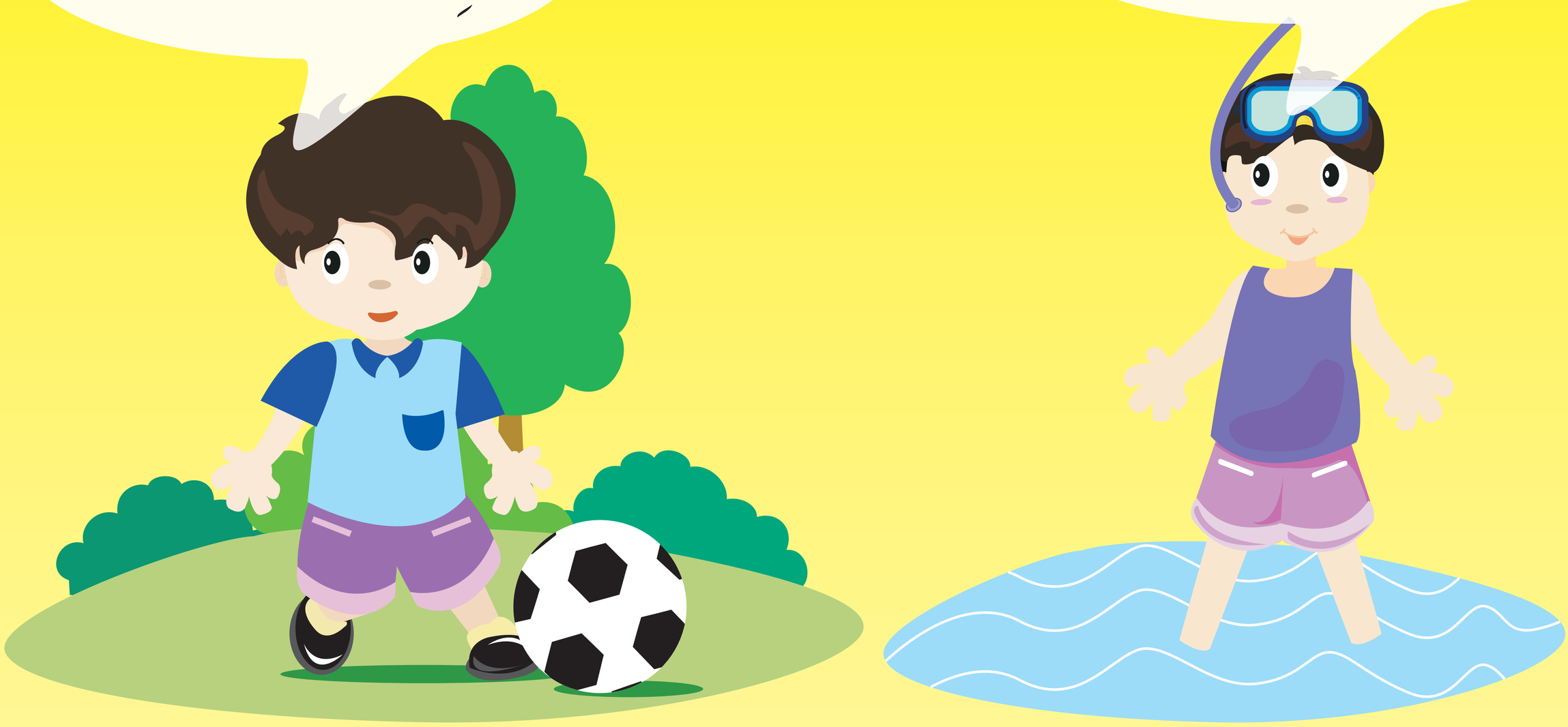

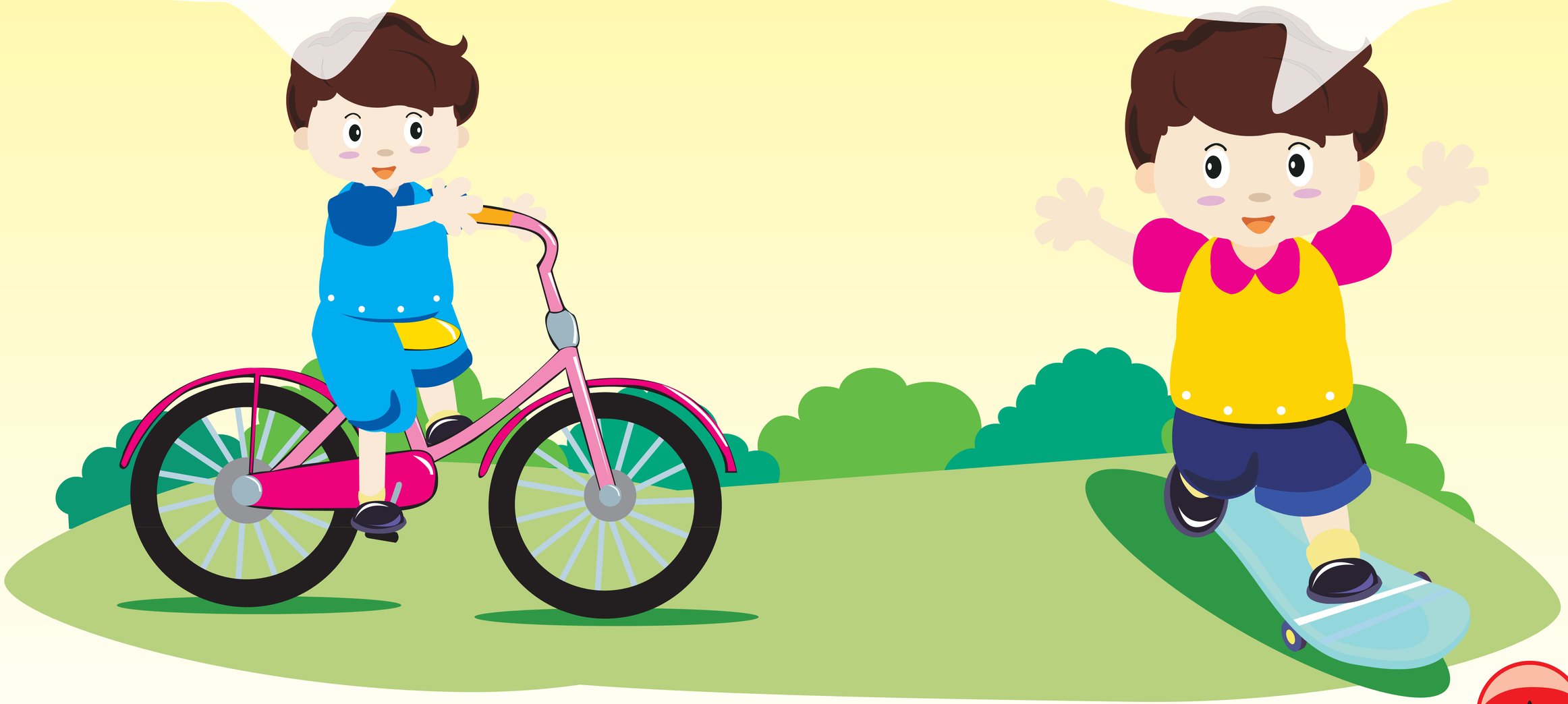

نشاط ٧

مــــاذا تُحِبّ؟

درس ٤

أُحِبُّ السِّباحة.

أُحبُّ كُرَةَ القَدم.

أُحِبُّ التّزلُّج.

أُحِبُّ سِباقَ الدّرّاجات.

.indd 7 14/02/2010 07:46:50

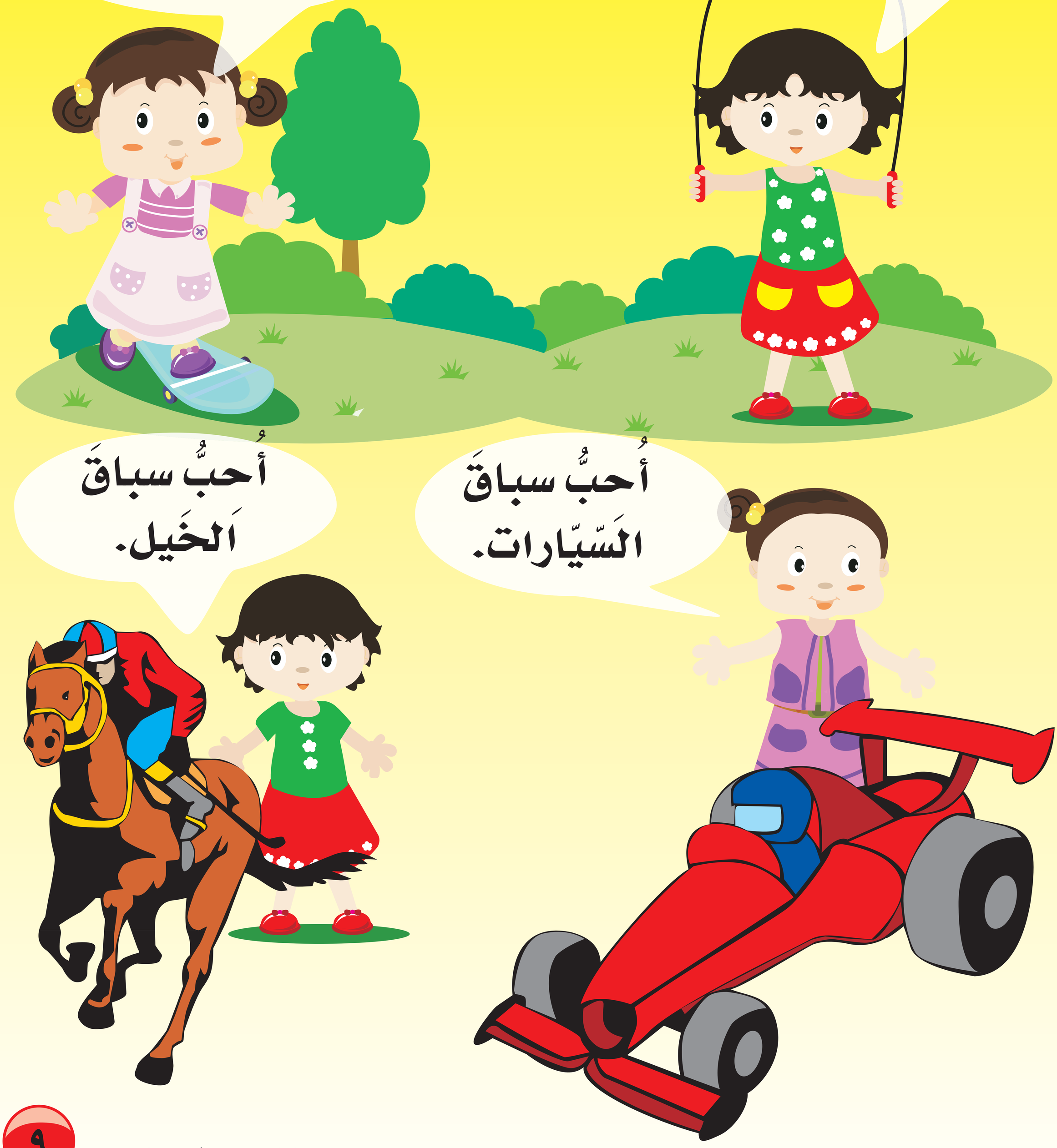

نشاط ٨

مــــاذا تُحِبِّين؟

درس ٤

أُحِبُّ نَطّ الحَبل.

أُحِبُّ التّزلُّج.

أُحبُّ سباقَ السّيّارات.

أُحبُّ سباقَ الخَيل.

كتاب النشاط: صفحة ٤ و٥

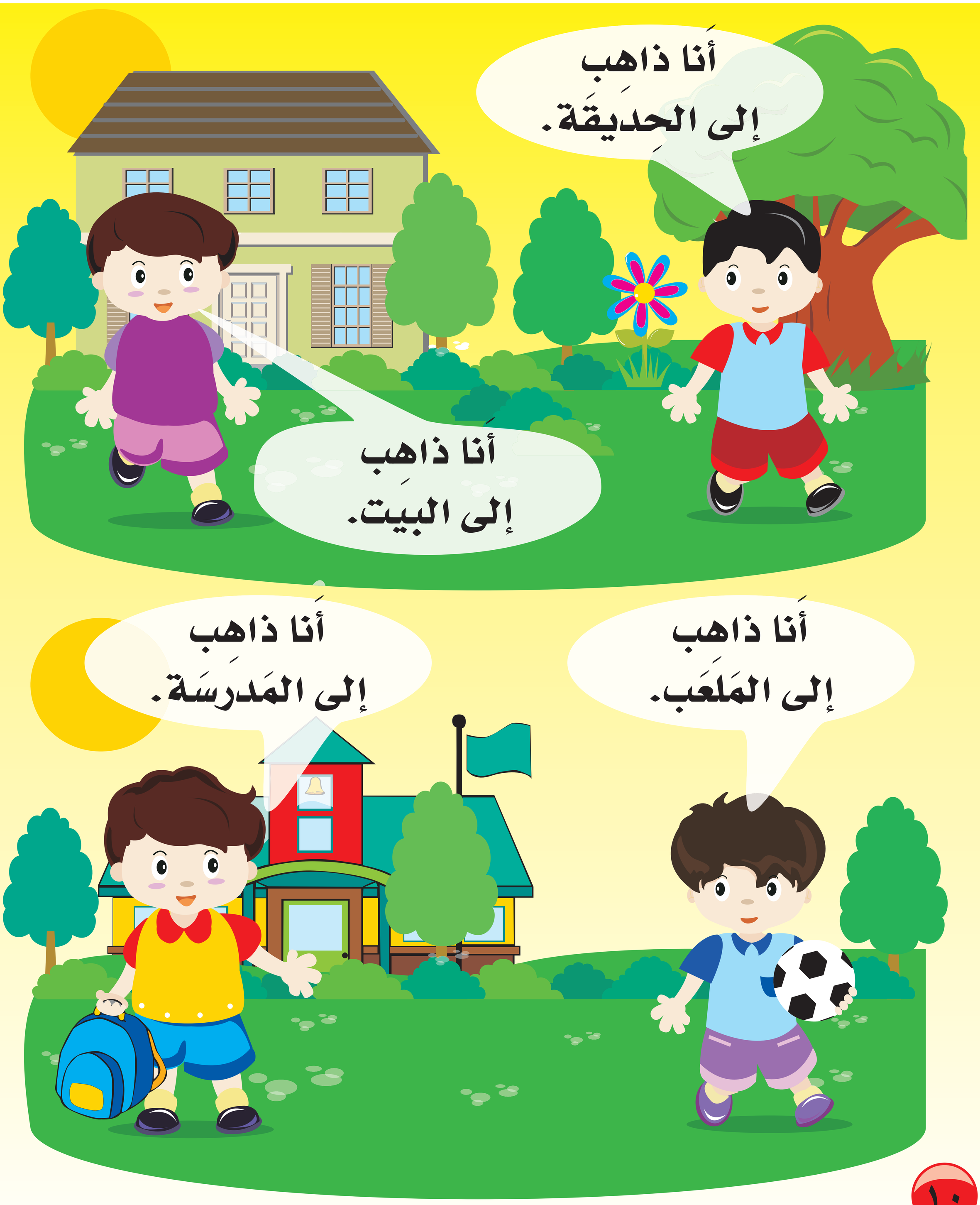

نشاط ٩

إلي أَينَ أَنتَ ذاهِب؟

درس ٥

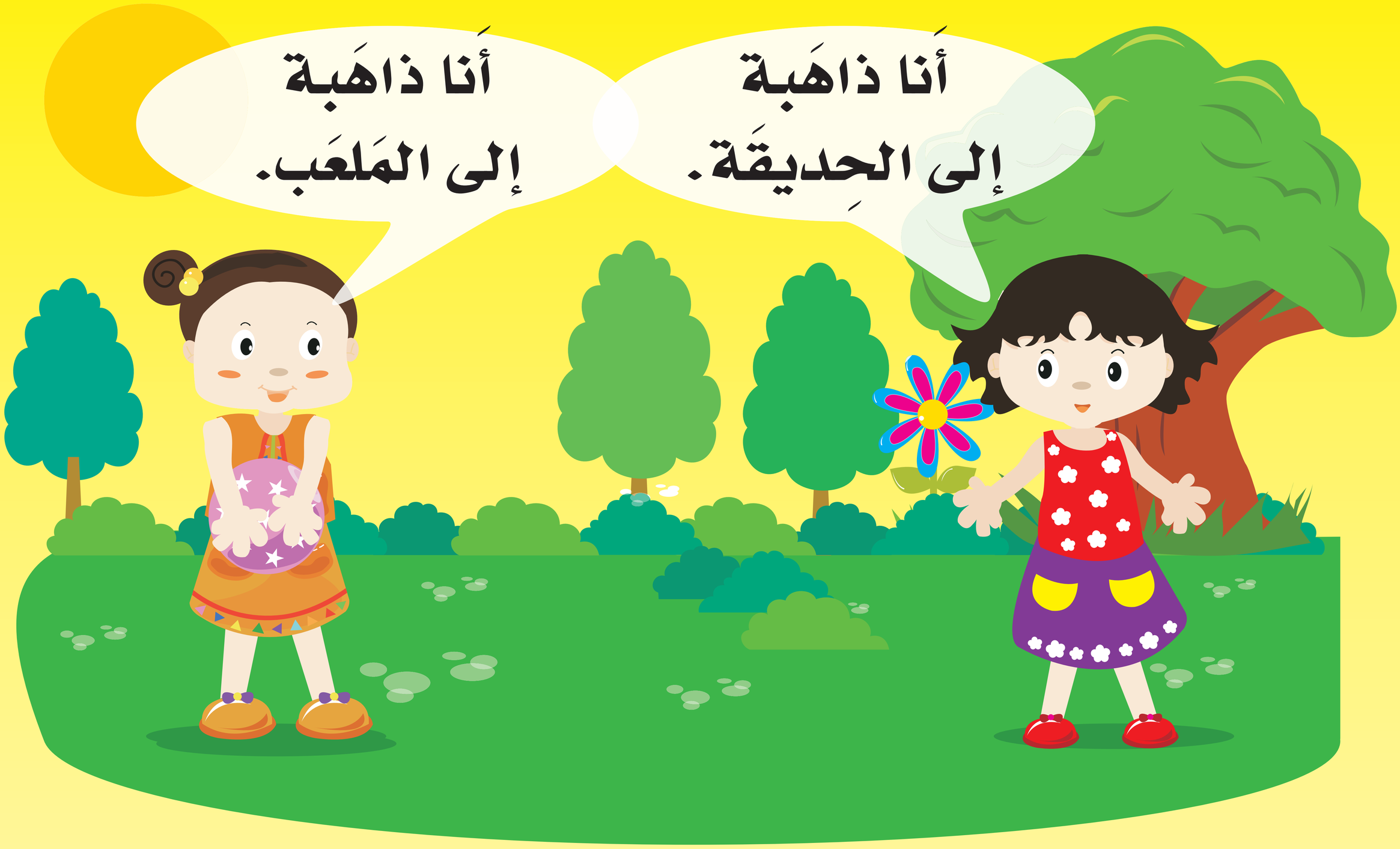

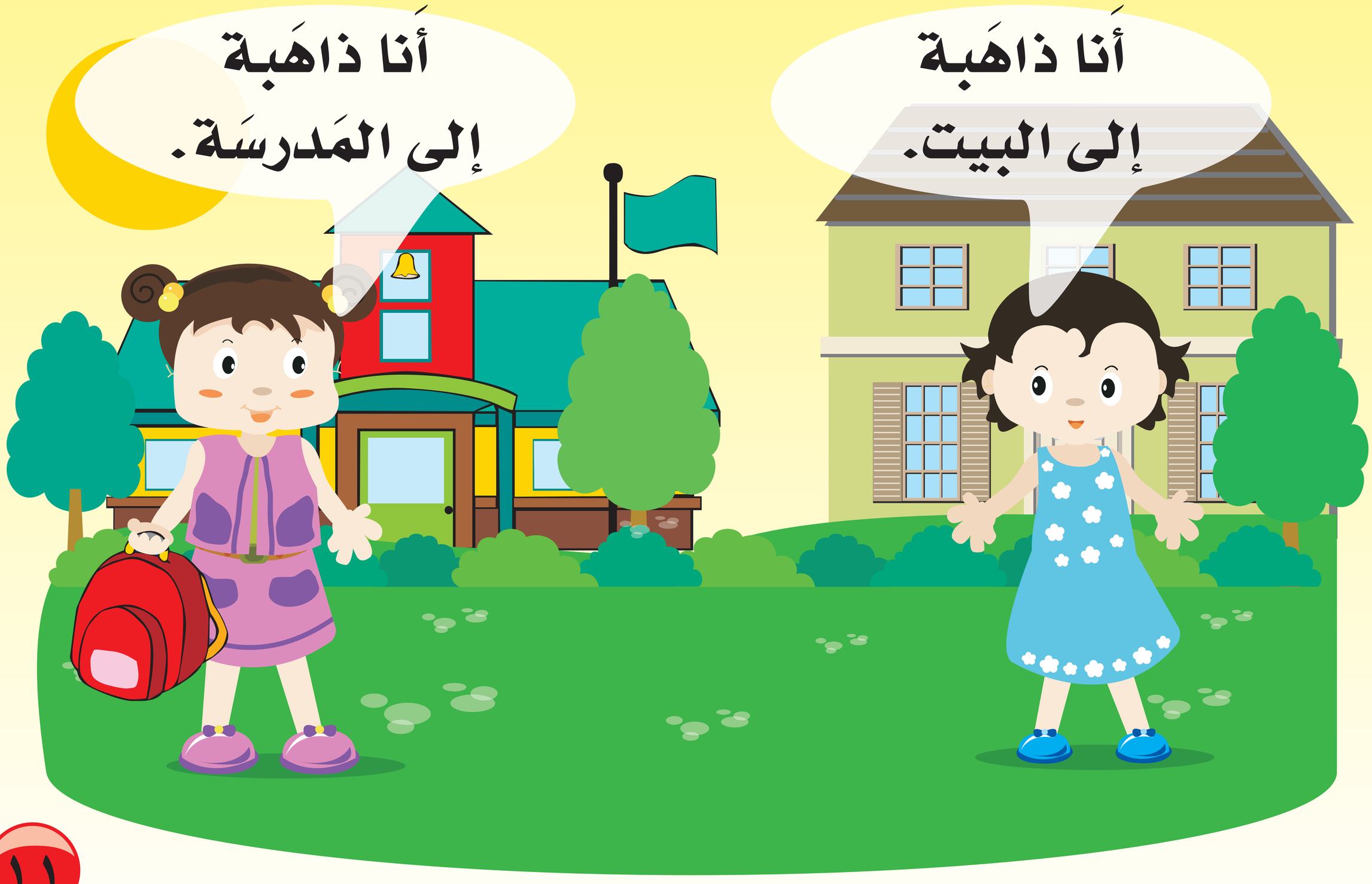

نشاط ١٠

درس ٥

إلي أَينَ أَنتِ ذاهِبَة؟

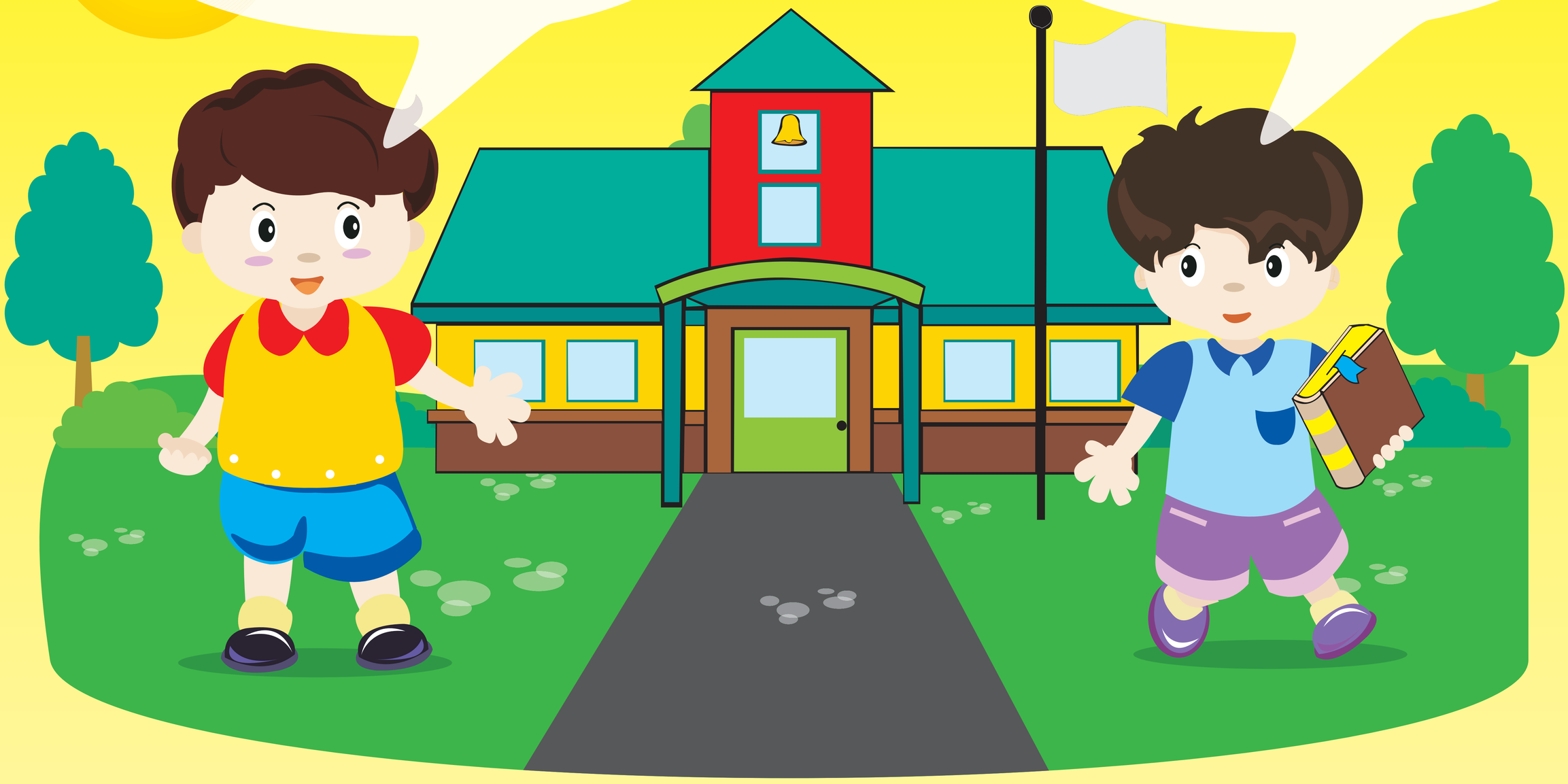

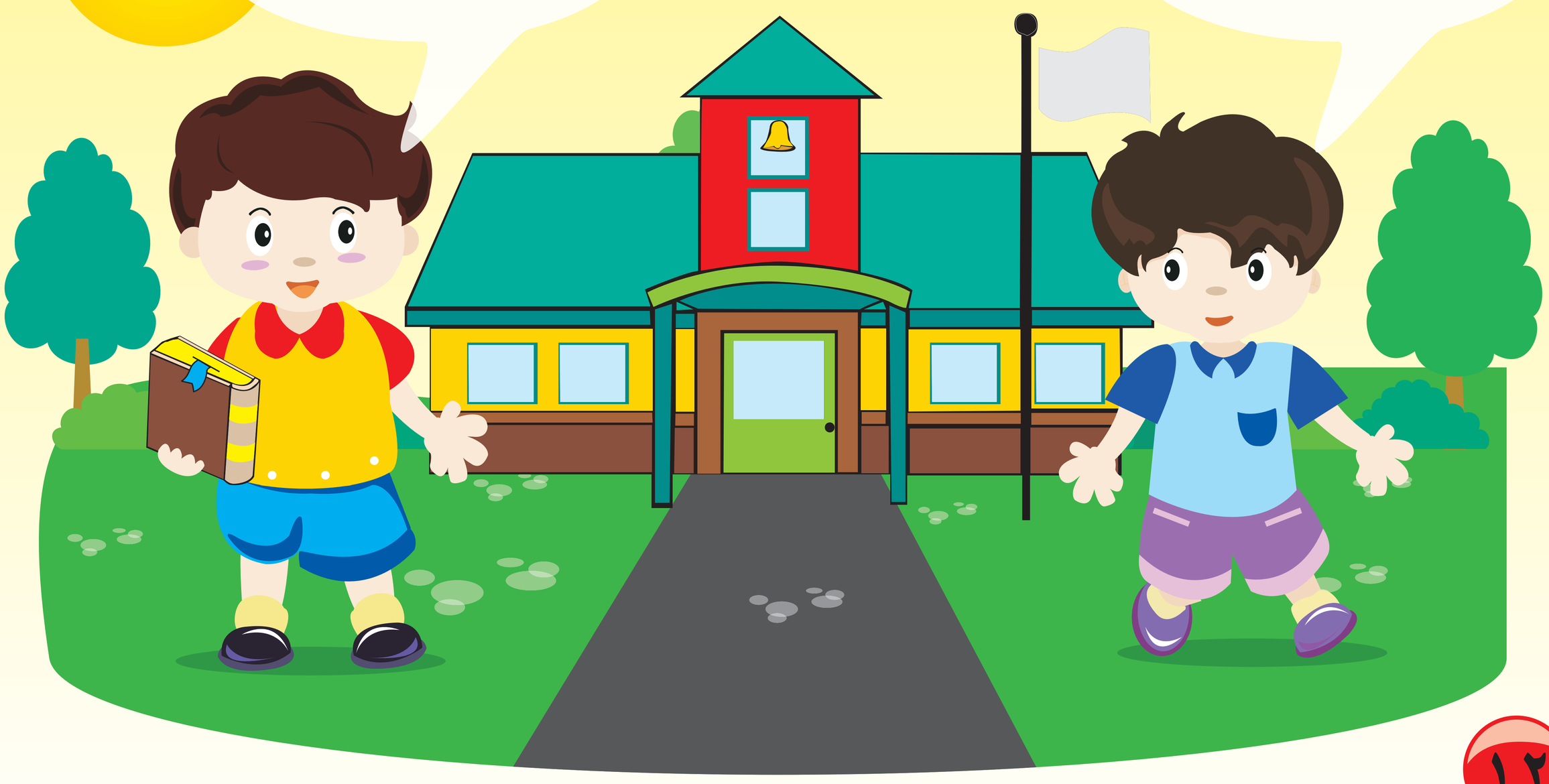

نشاط ١١

هَل هذا كِتابُك؟

درس ٦

هَل هذا كِتابُكَ؟

نَعم، هذا كِتابي.

شُكرًا

عَفوًا

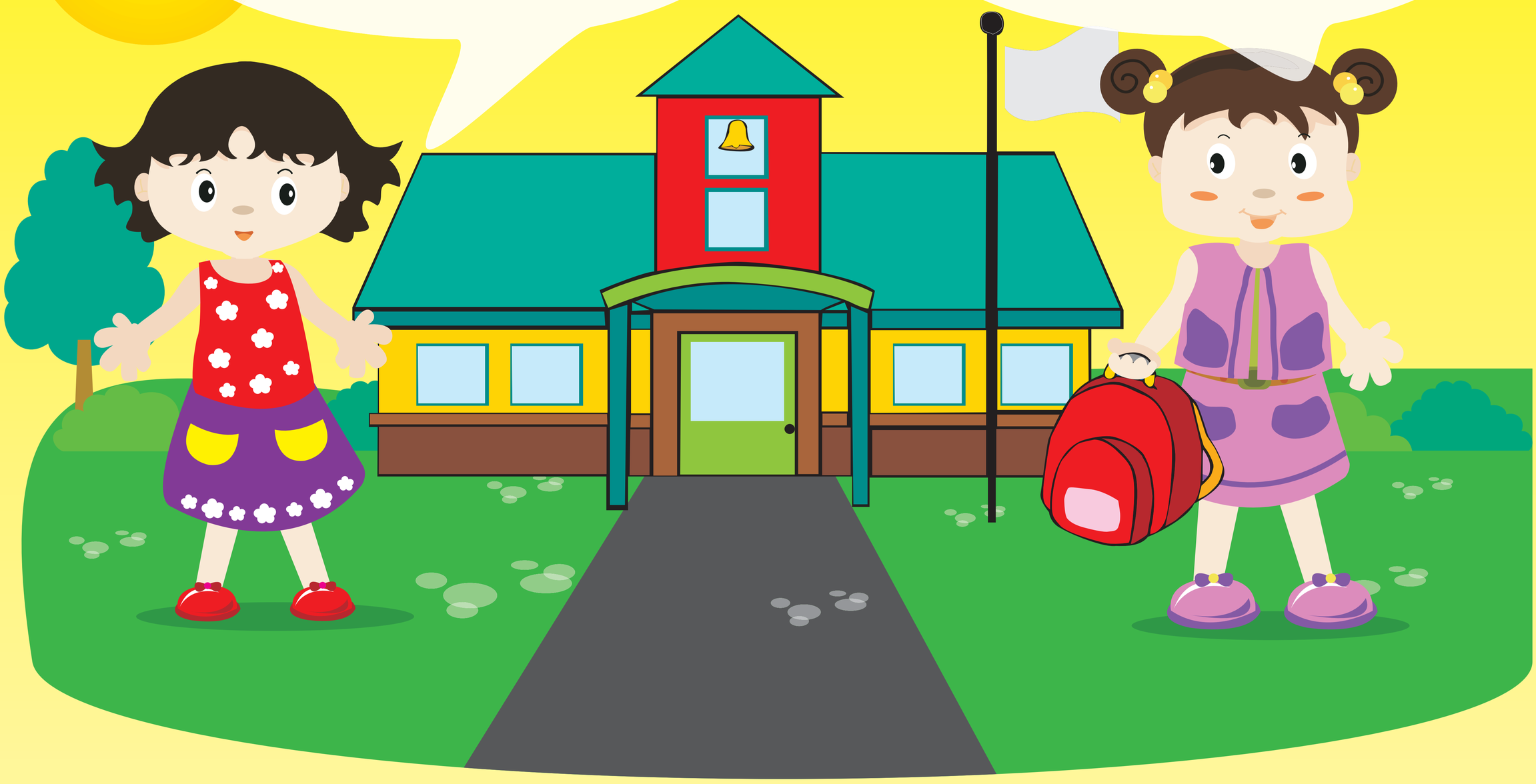

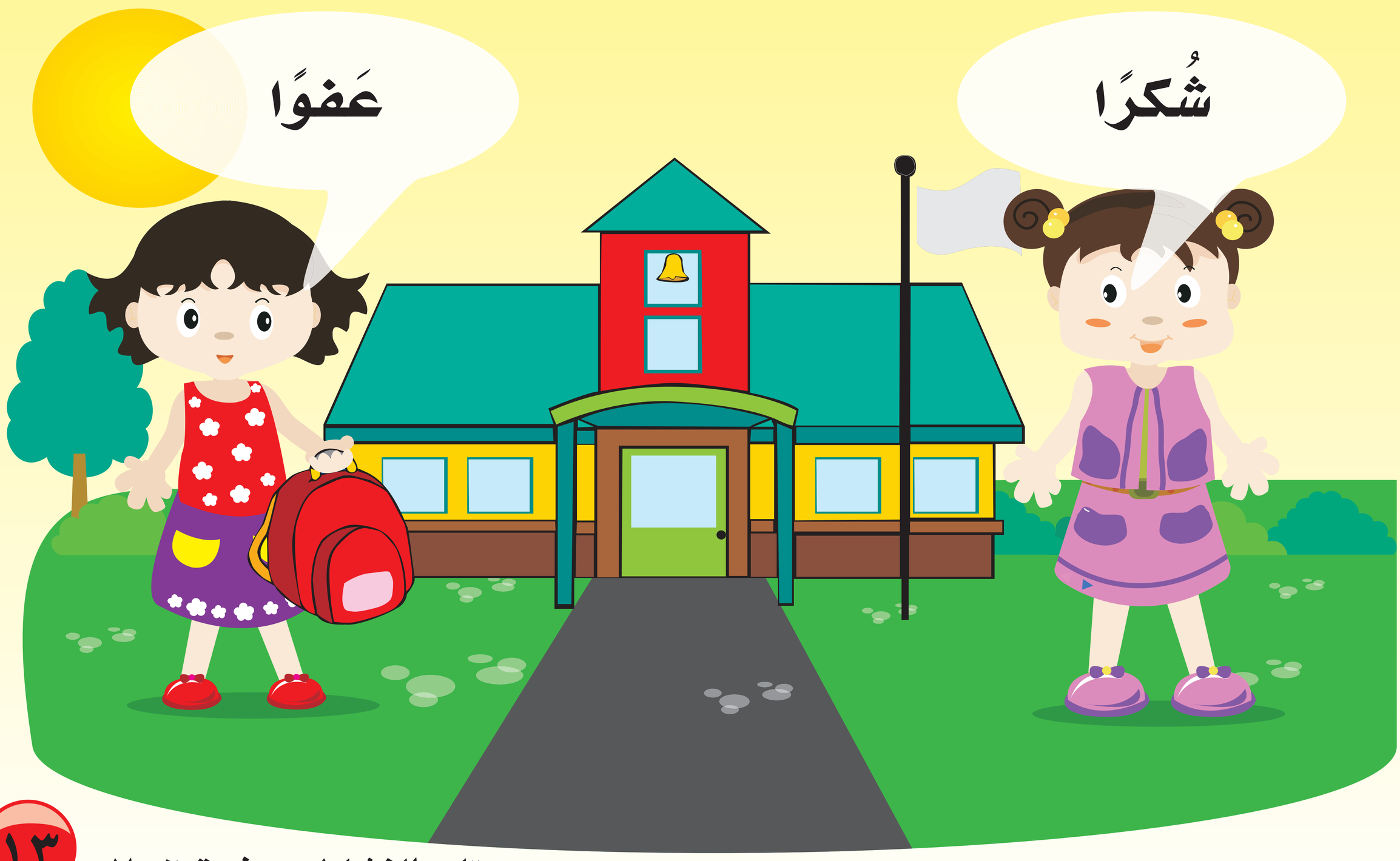

نشاط ١٢

هَل هذِهِ حَقيبتُكِ؟

درس ٦

١٣

كتاب النشاط: صفحة ٦ و٧

.indd 12 14/02/2010 07:46:59

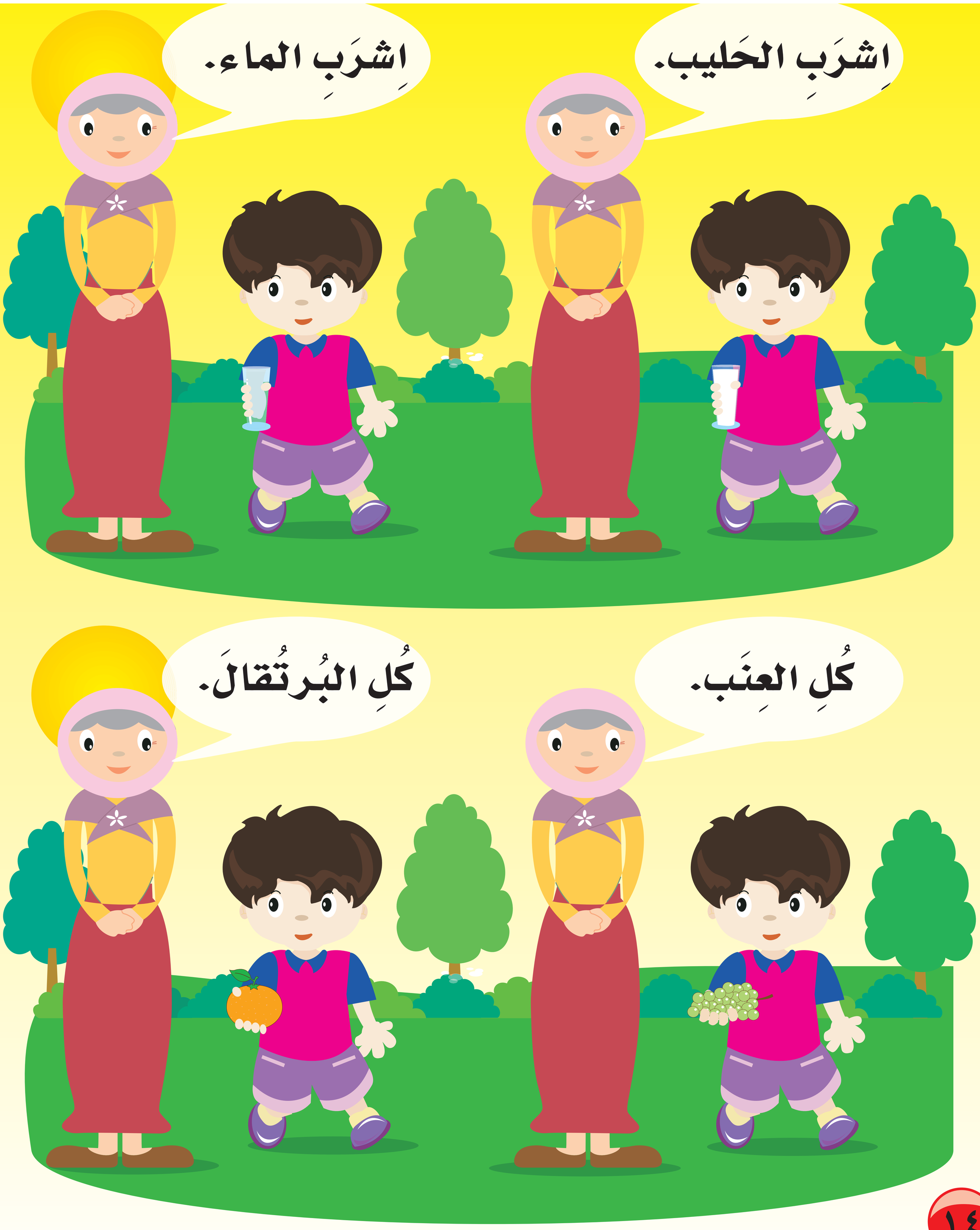

نشاط ١٣

ماذا تقولُ الأُمّ؟

درس ٧

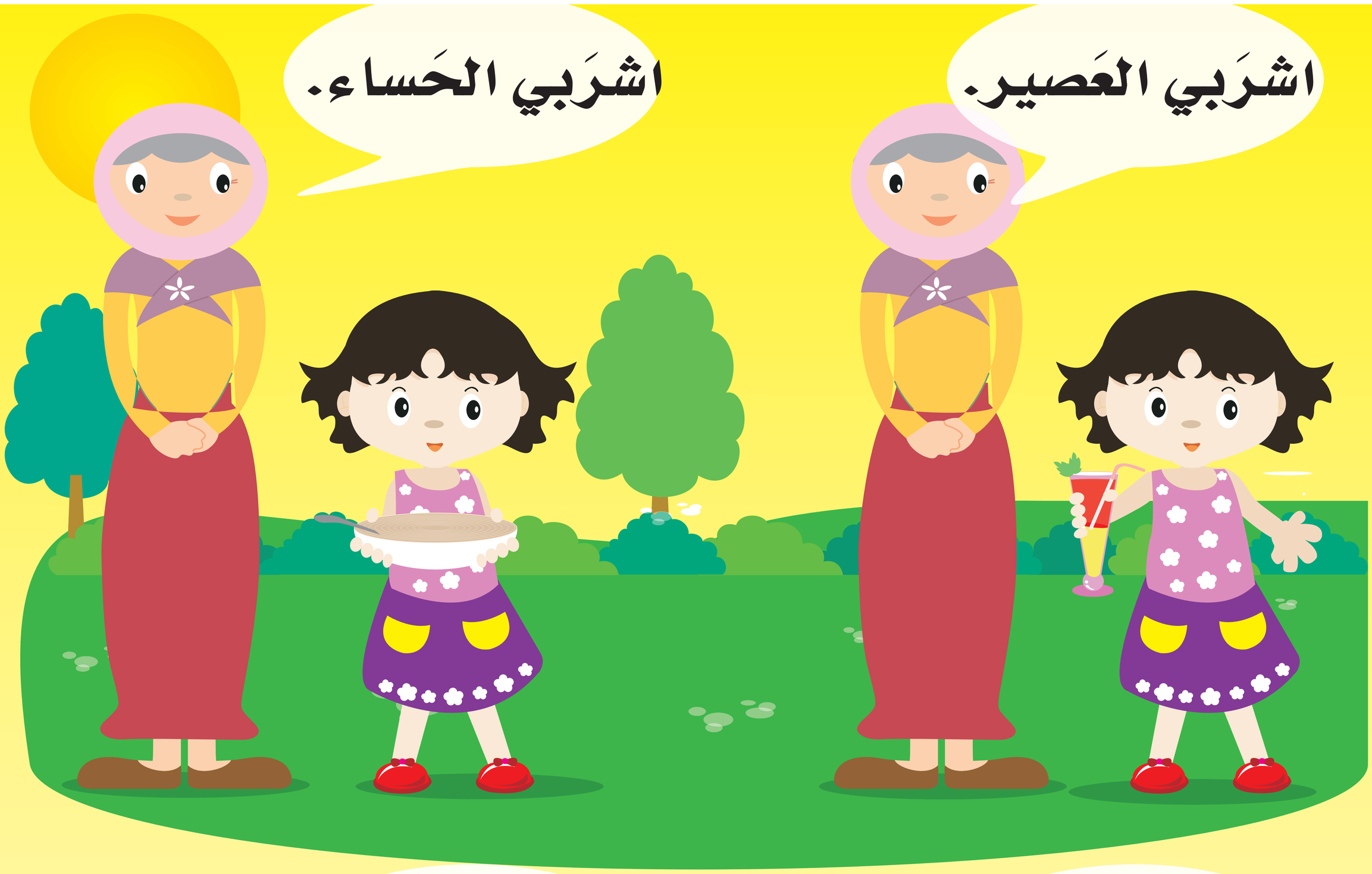

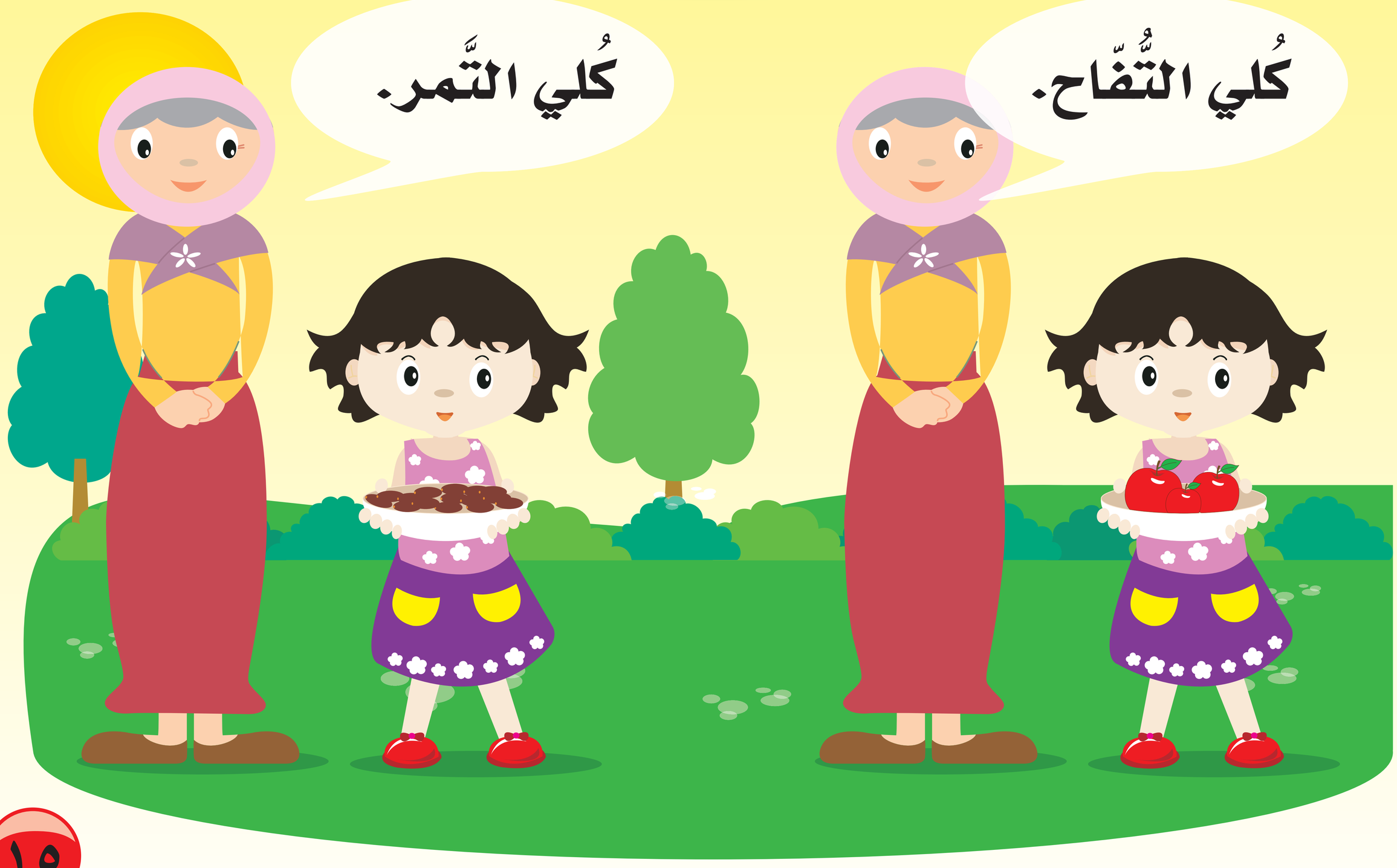

نشاط ١٤

ماذا تقولُ الأُمّ؟

درس ٧

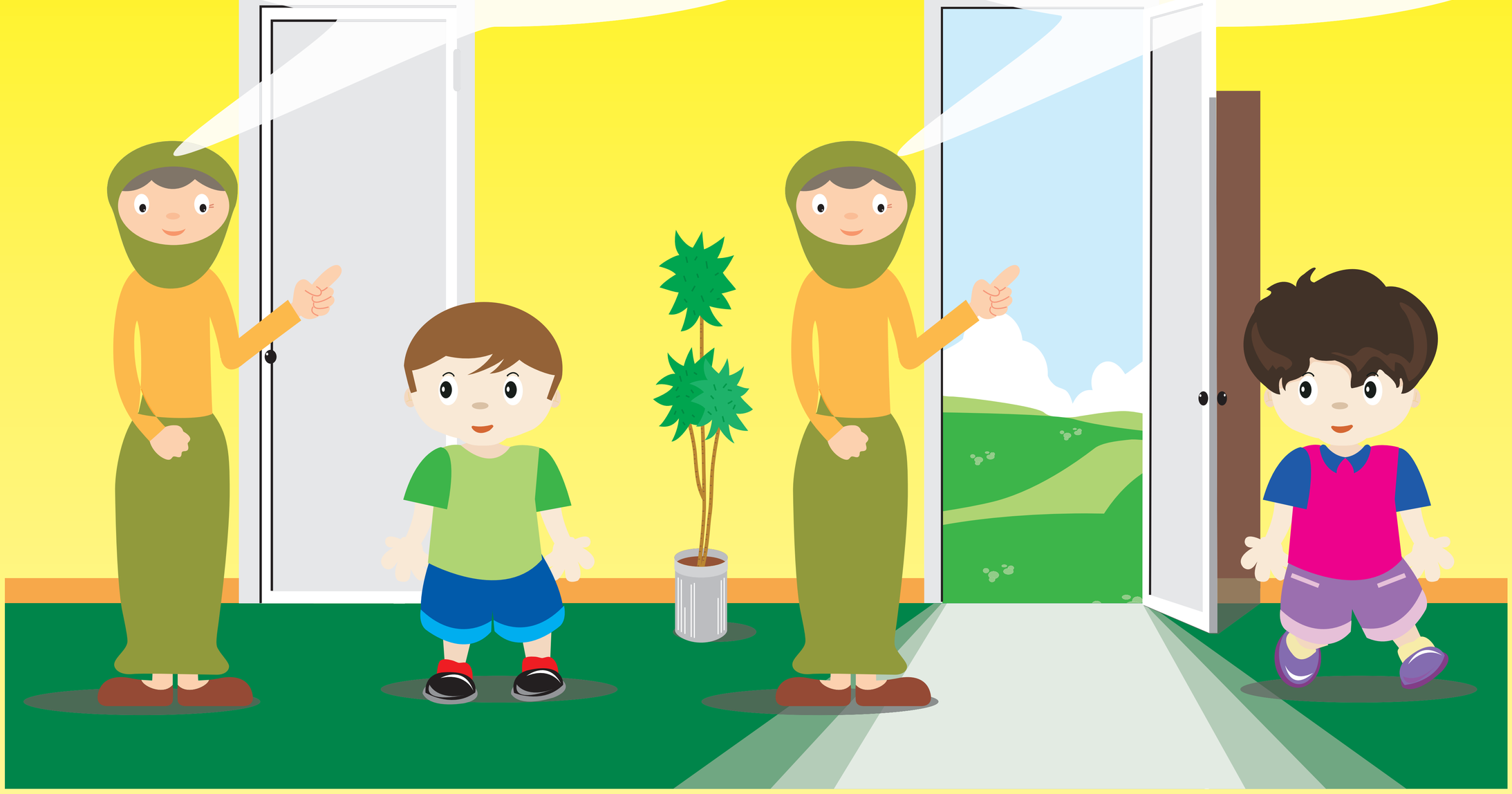

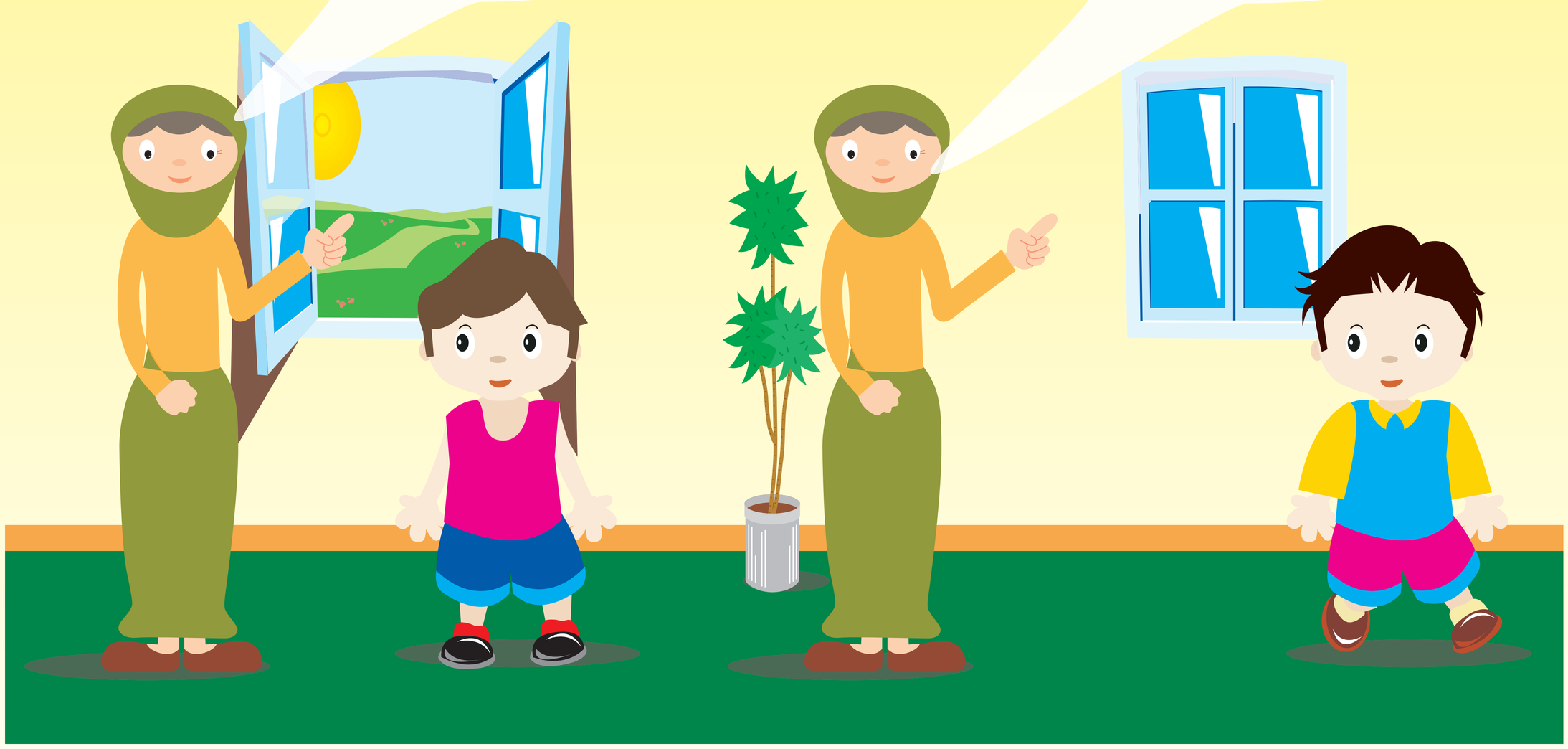

نشاط ١٥

ماذا تقولُ الأُمّ؟

درس ٨

أَغلِقِ البابَ يا أَحمَد.

افتَح البابَ يا حَسّان.

افتَح النّافذَة يا عُمَر.

أَغلِق النّافذَة يا سَلمان.

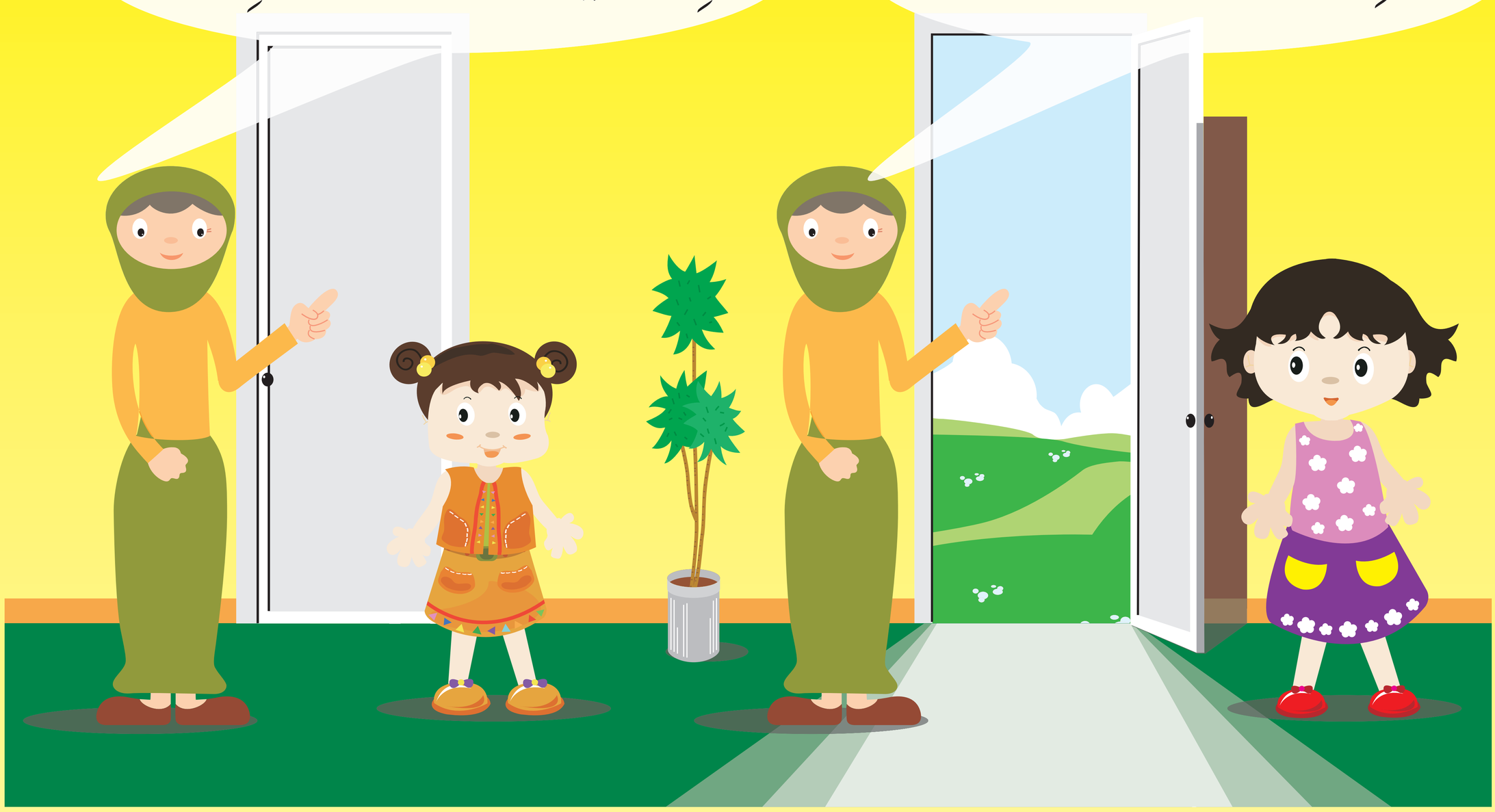

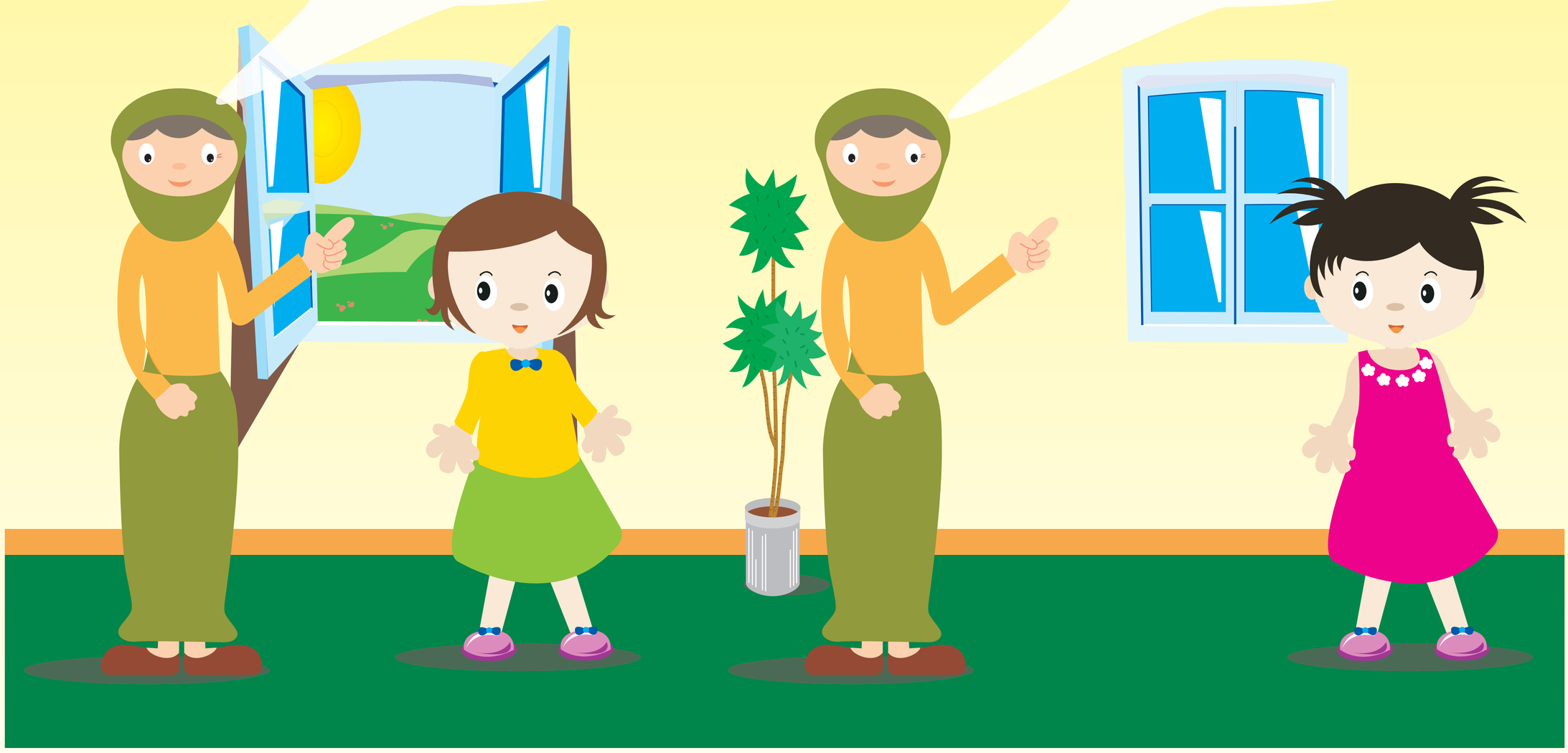

نشاط ١٦

ماذا تقولُ الأُمّ؟

درس ٨

أَغلِقي البابَ يا هُدى.

افتَحي البابَ يا فاطِمَة.

افتَحي النّافذَة يَا خَديجَة.

أَغلِقي النّافذَة يَا زَينَب.

كتاب النشاط: صفحة ٨ و٩

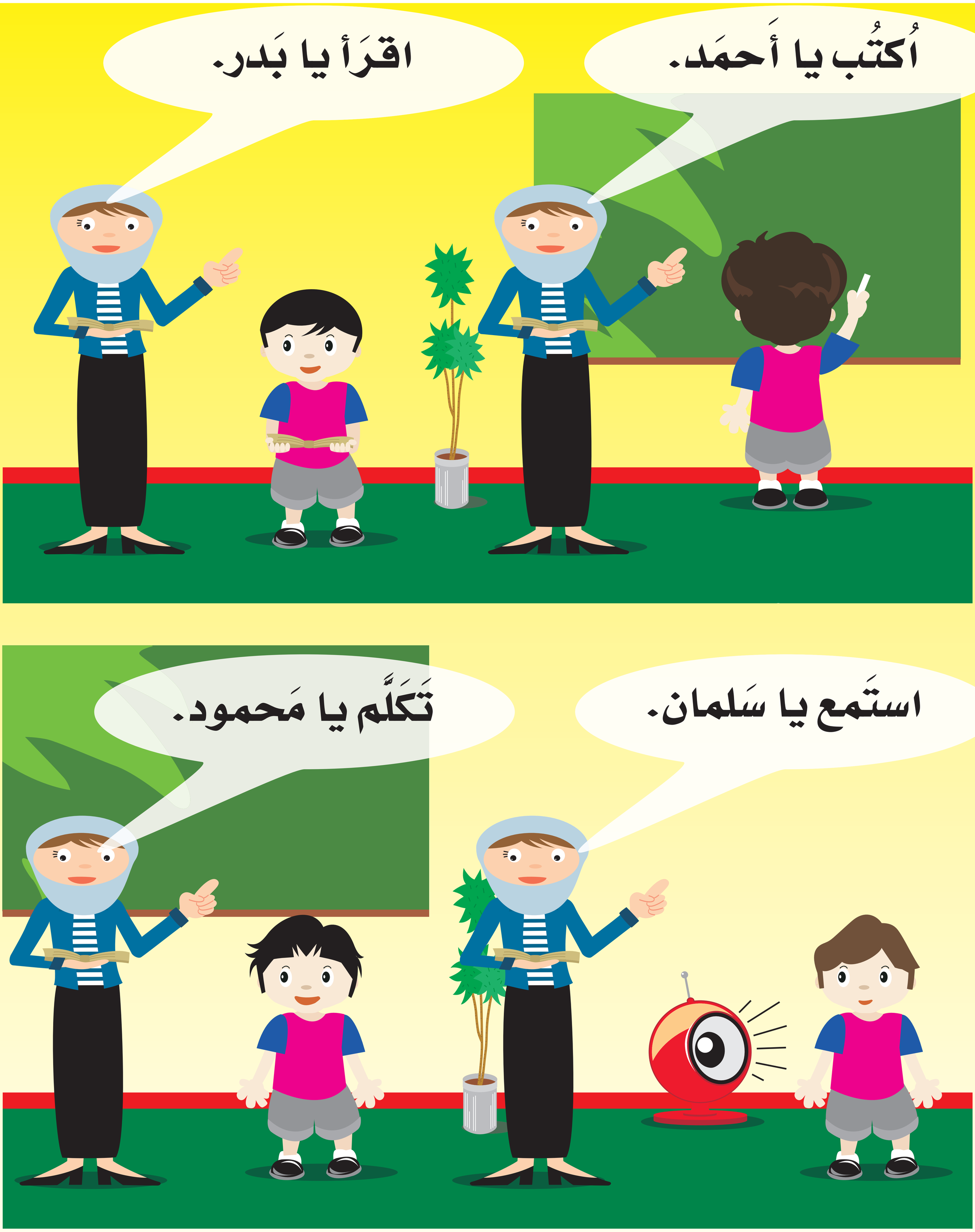

نشاط ١٧

ماذا تقولُ المُعَلِّمَة؟

درس ٩

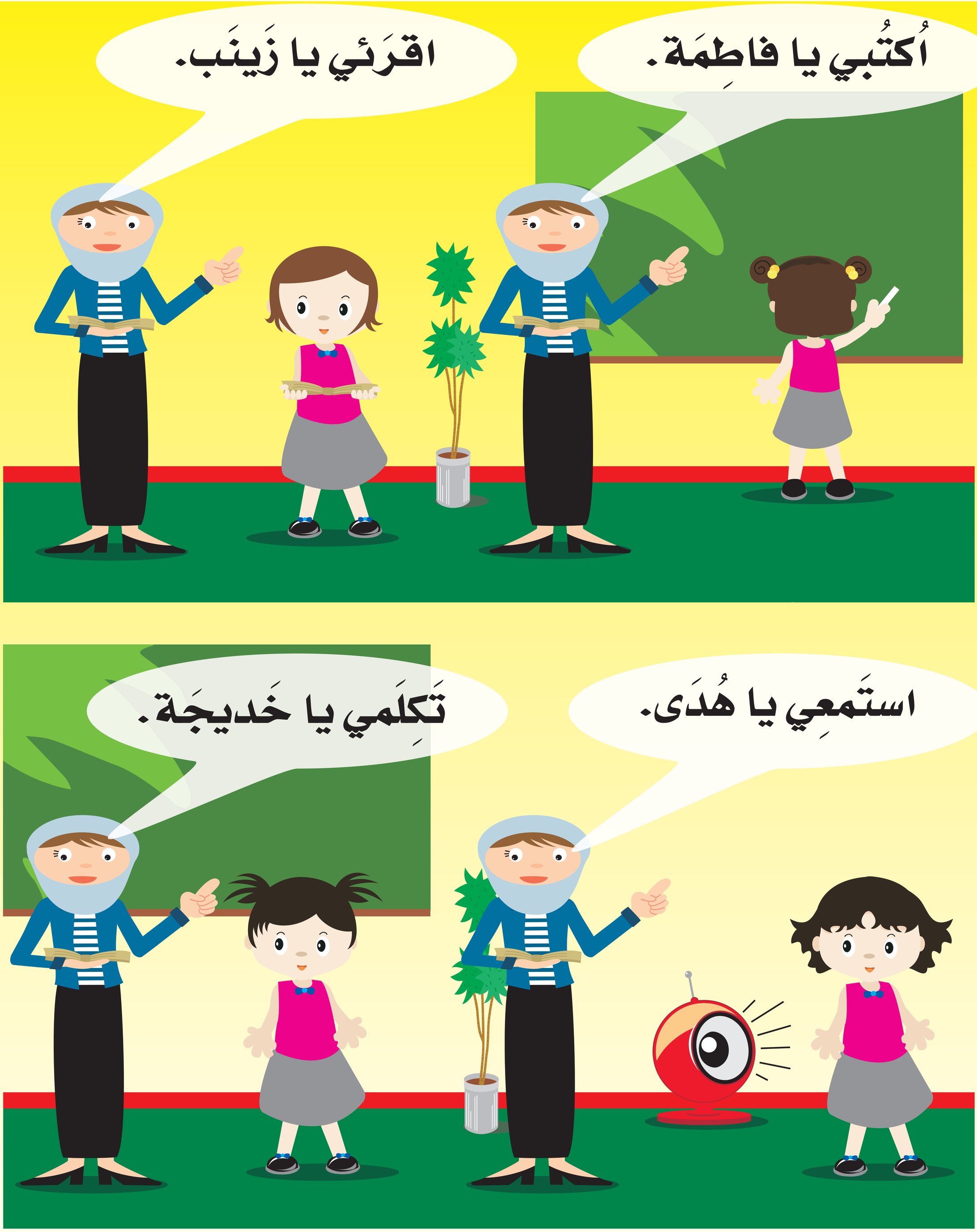

نشاط ١٨

ماذا تقولُ المُعَلِّمَة؟

درس ٩

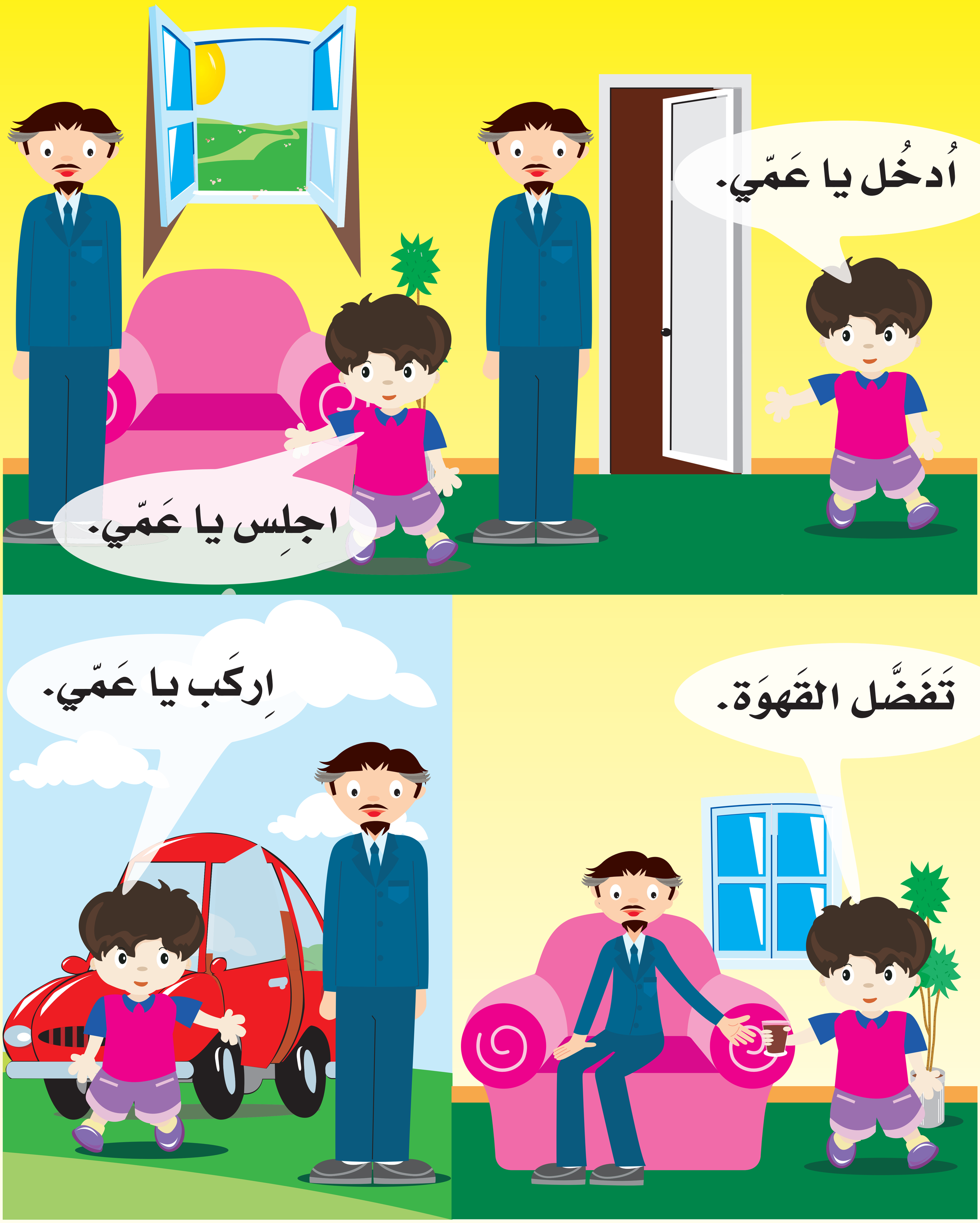

نشاط ١٩

اِجلِس يا عَمّي.

درس ١٠

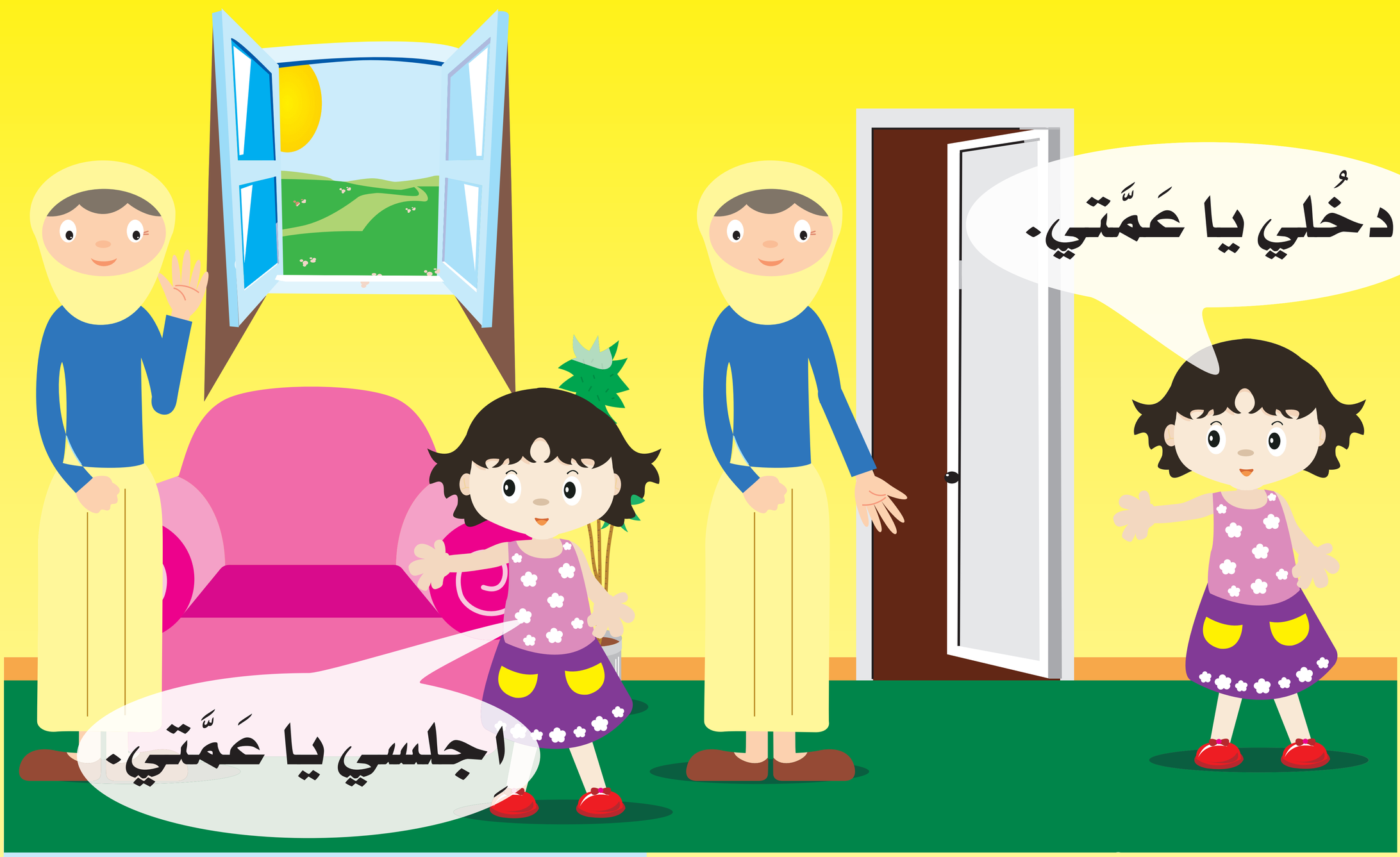

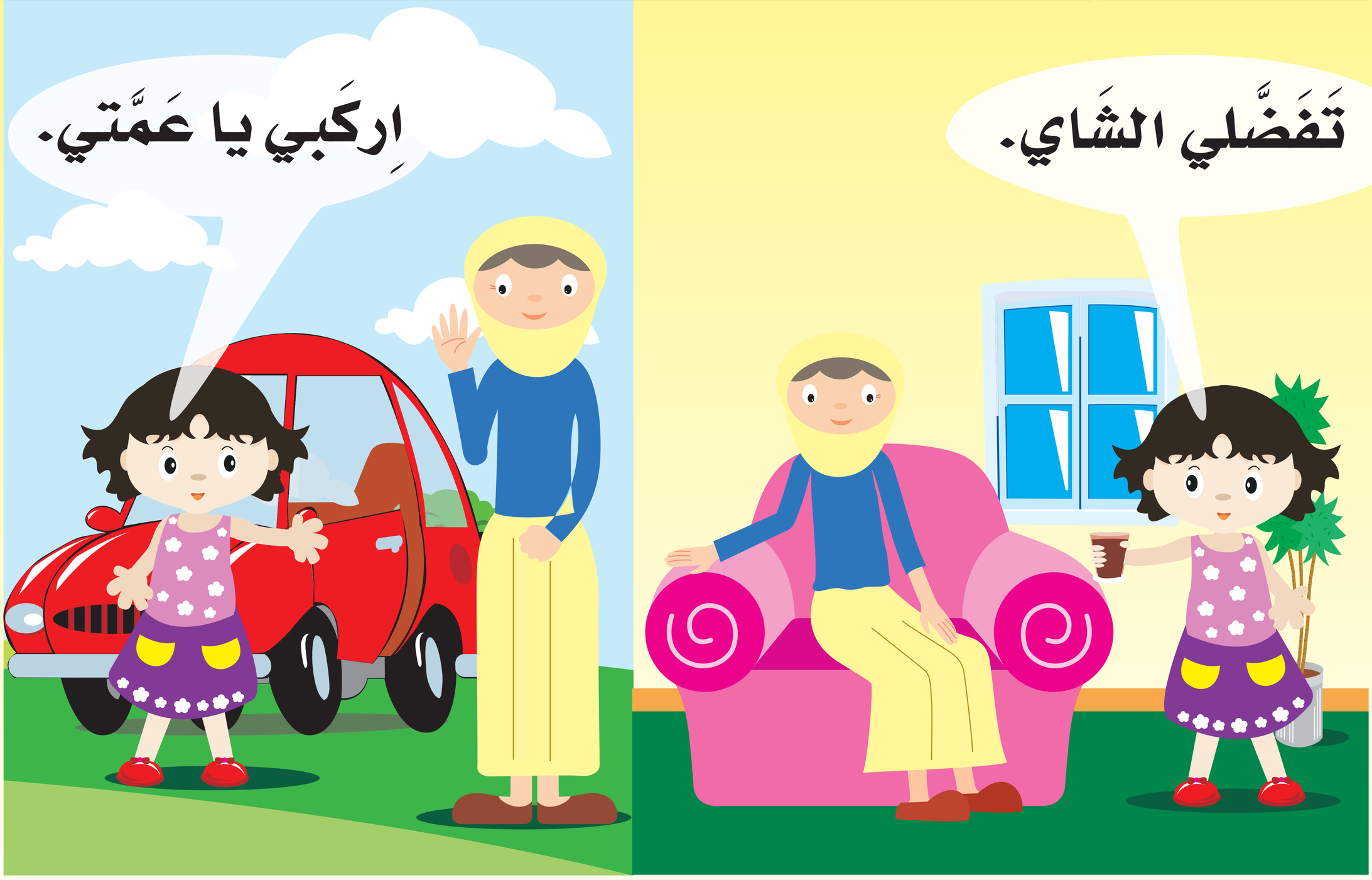

نشاط ٢٠

درس ١٠

اِجلِسي يا عَمَّتي.

٢١

كتاب النشاط: صفحة ١٠ و١١

نشاط ٢١

هَل تُريدُ مَوزَة؟

درس ١١

هَل تُريدُ مَوزَة؟

نعم، وشُكرًا.

هَل تُريدُ تُفّاحة؟

نعم، وشُكرًا.

هَل تُريدُ بُرتُقالة؟

نعم، وشُكرًا.

هَل تُريدُ رُمّانة؟

نعم، وشُكرًا.

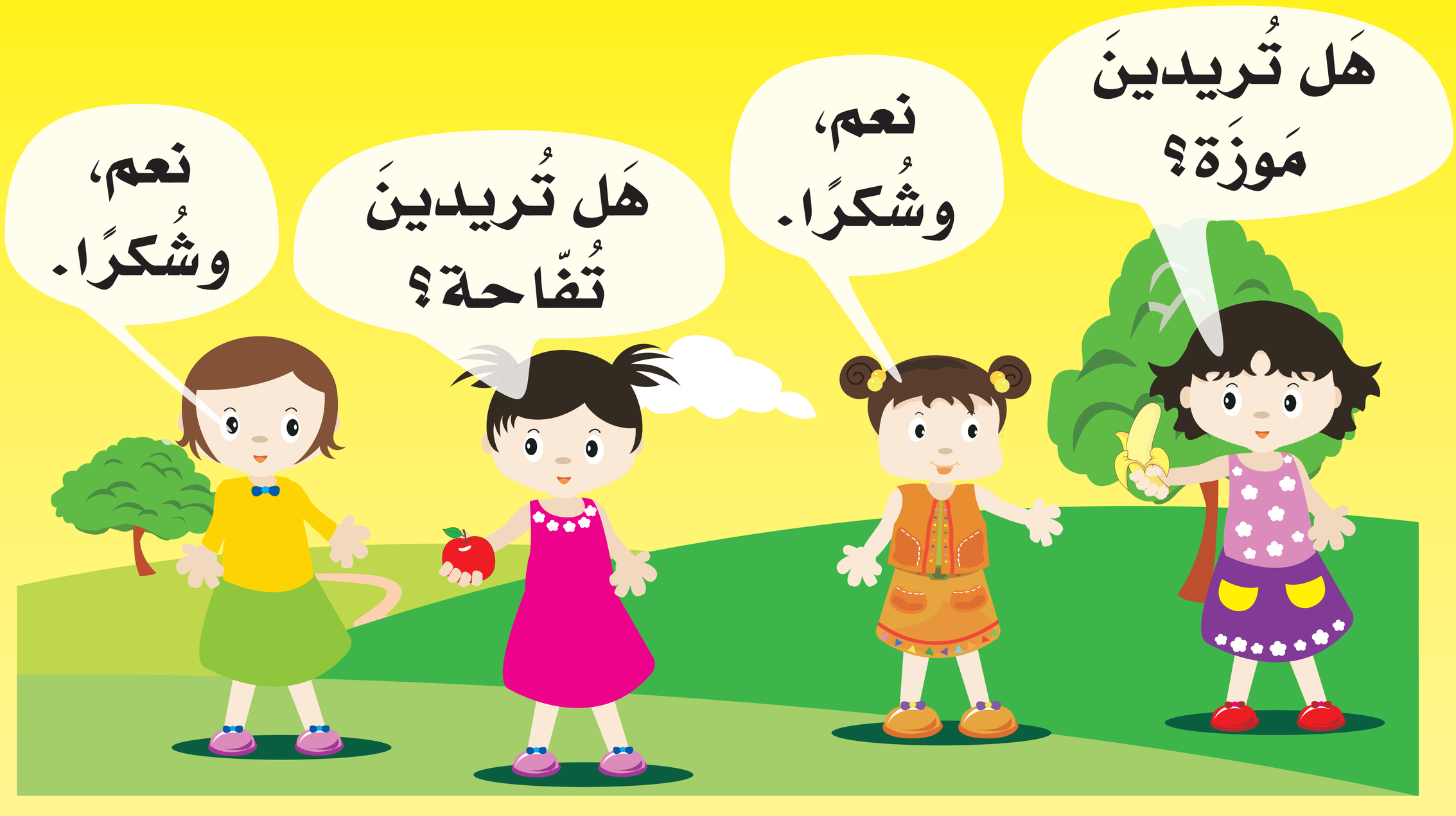

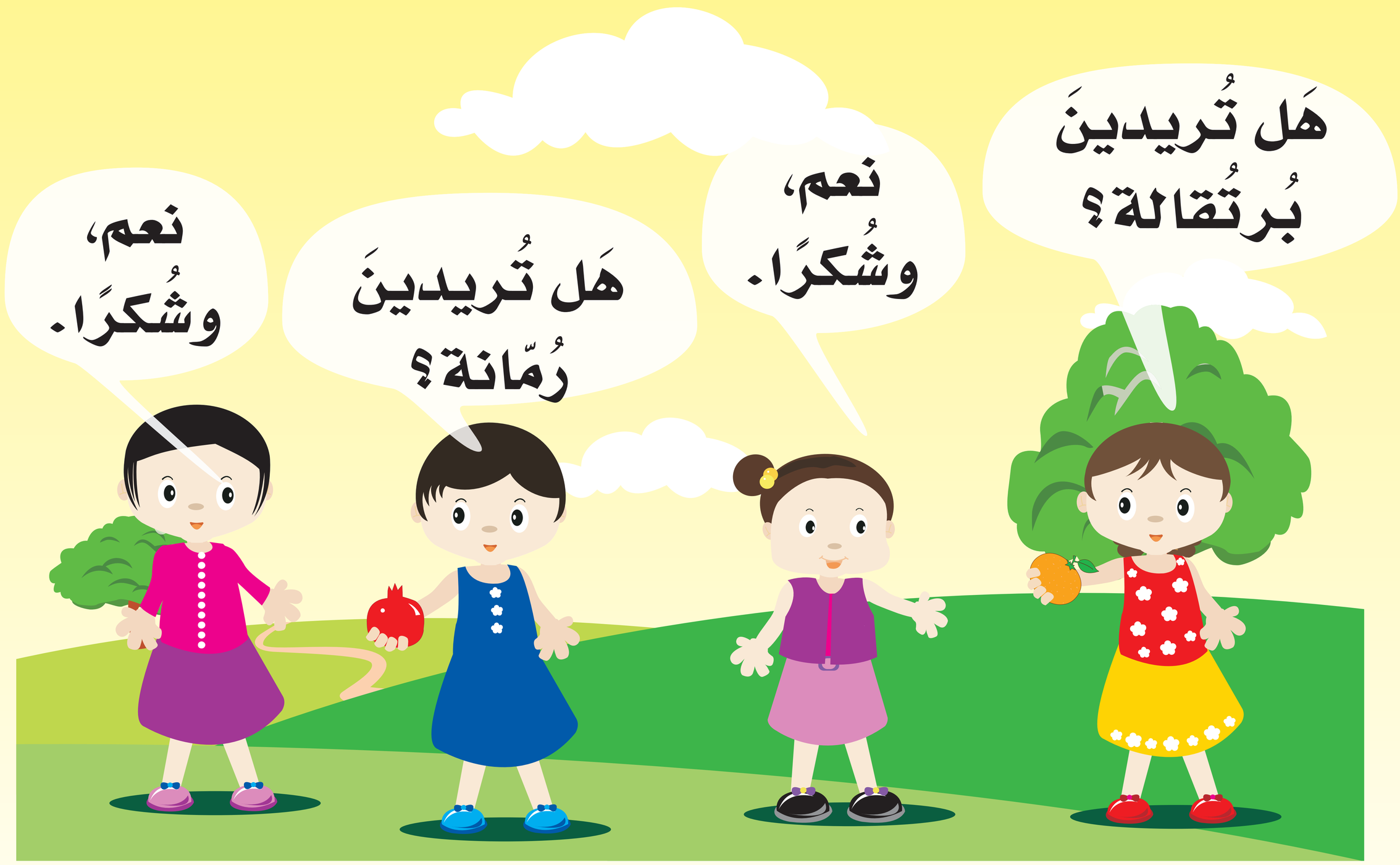

نشاط ٢٢

هَل تُريدينَ مَوزَة؟

درس ١١

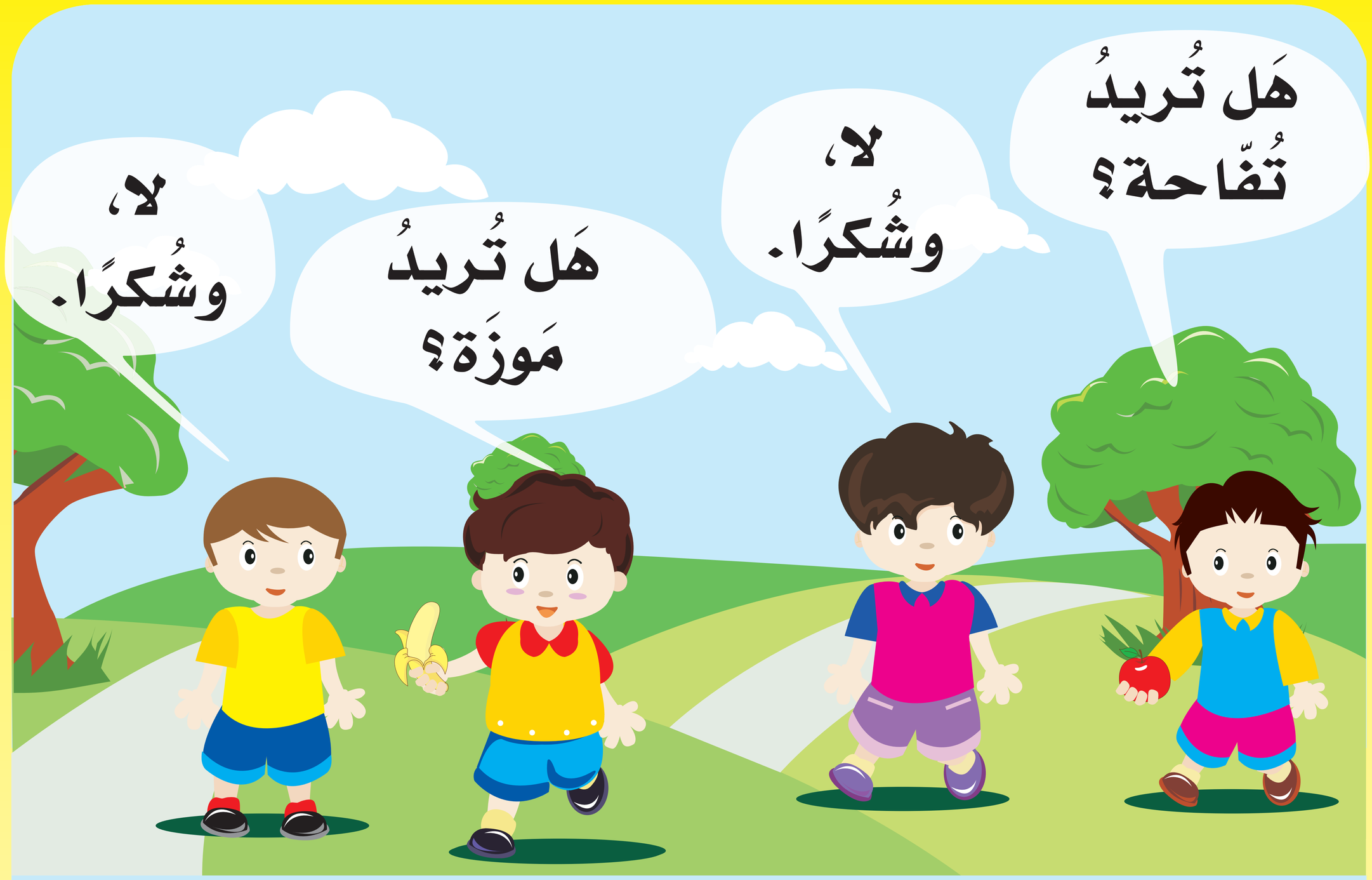

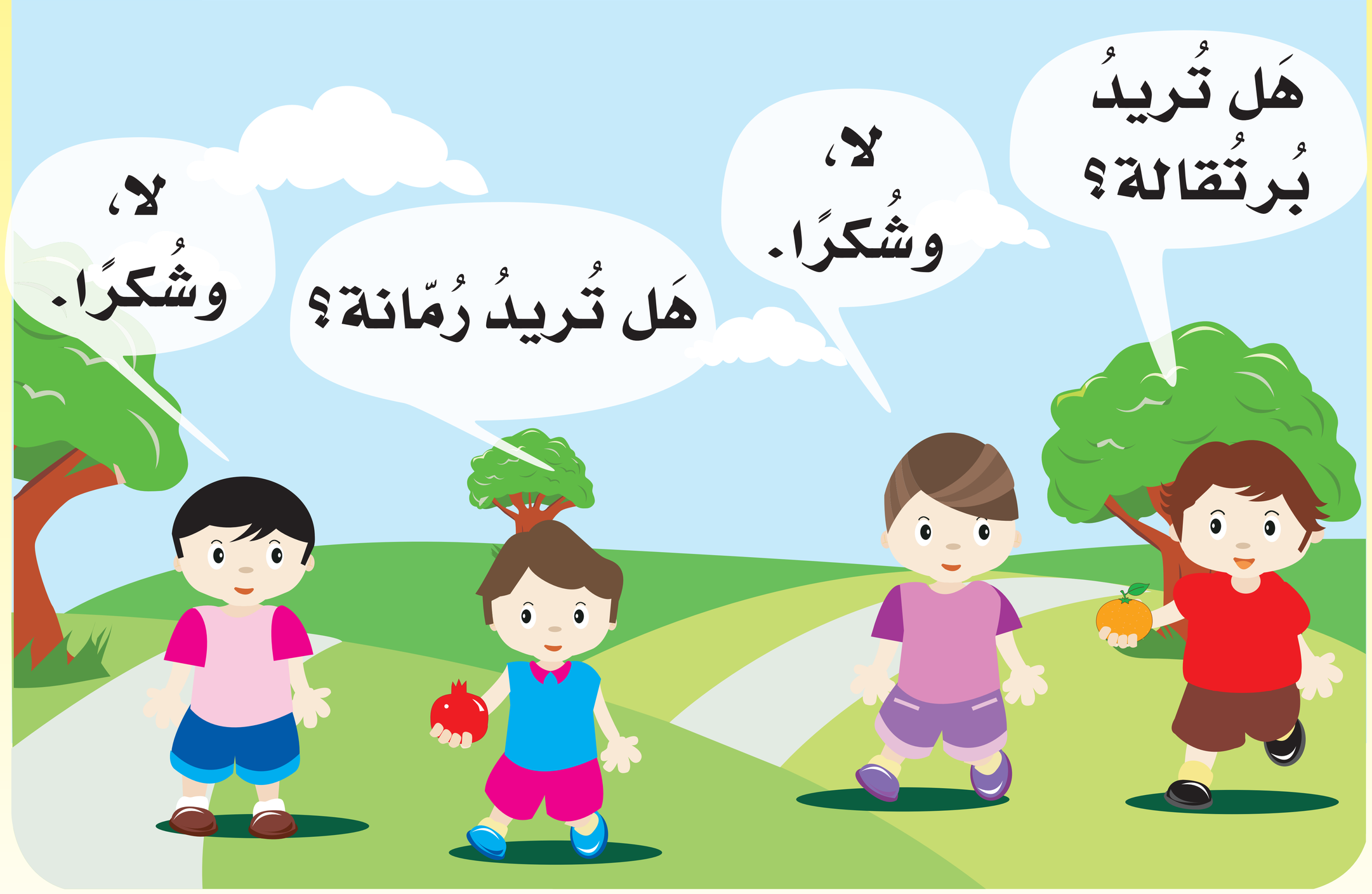

نشاط ٢٣

هَل تُريدُ تُفّاحة؟

درس ١٢

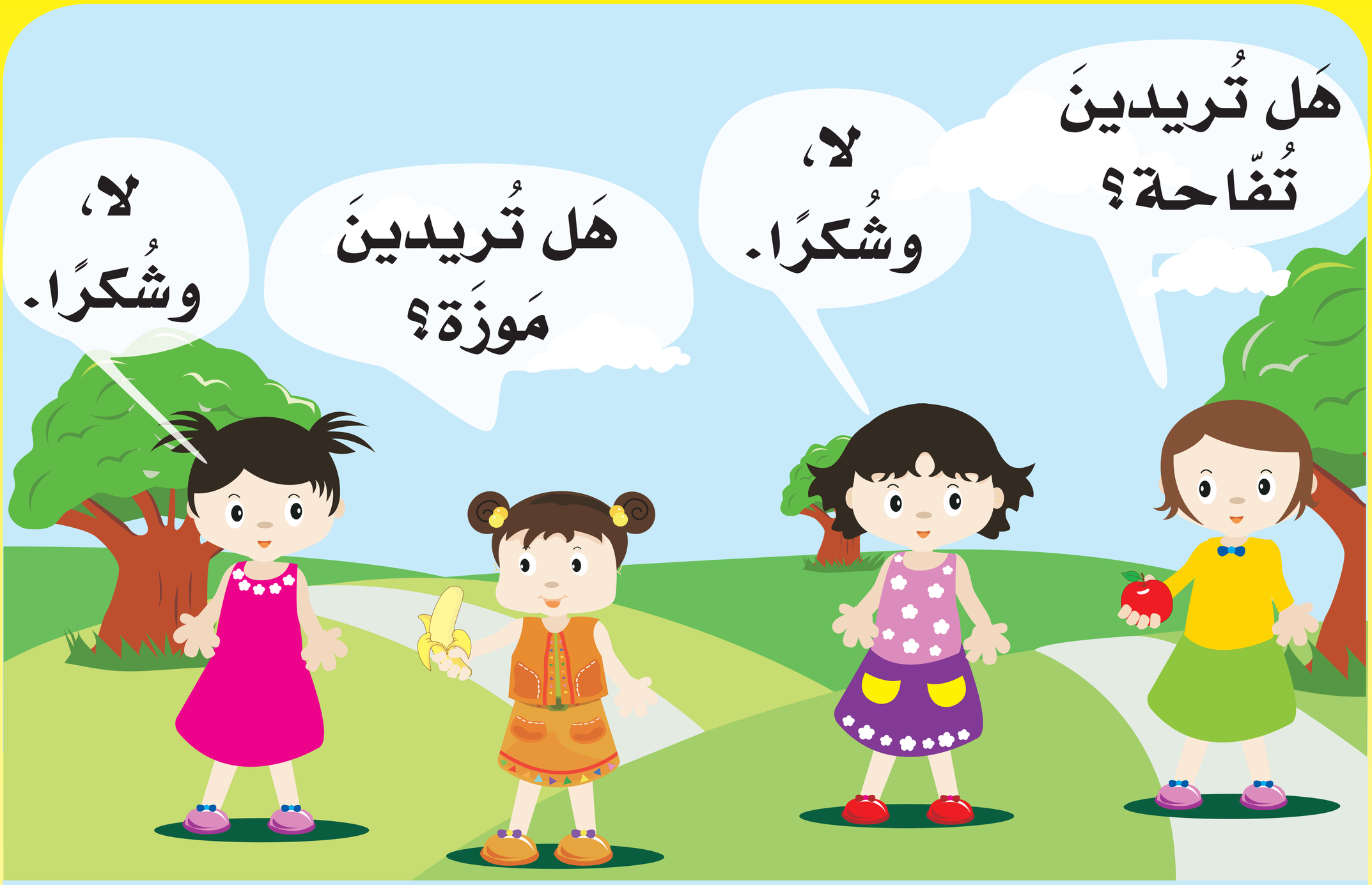

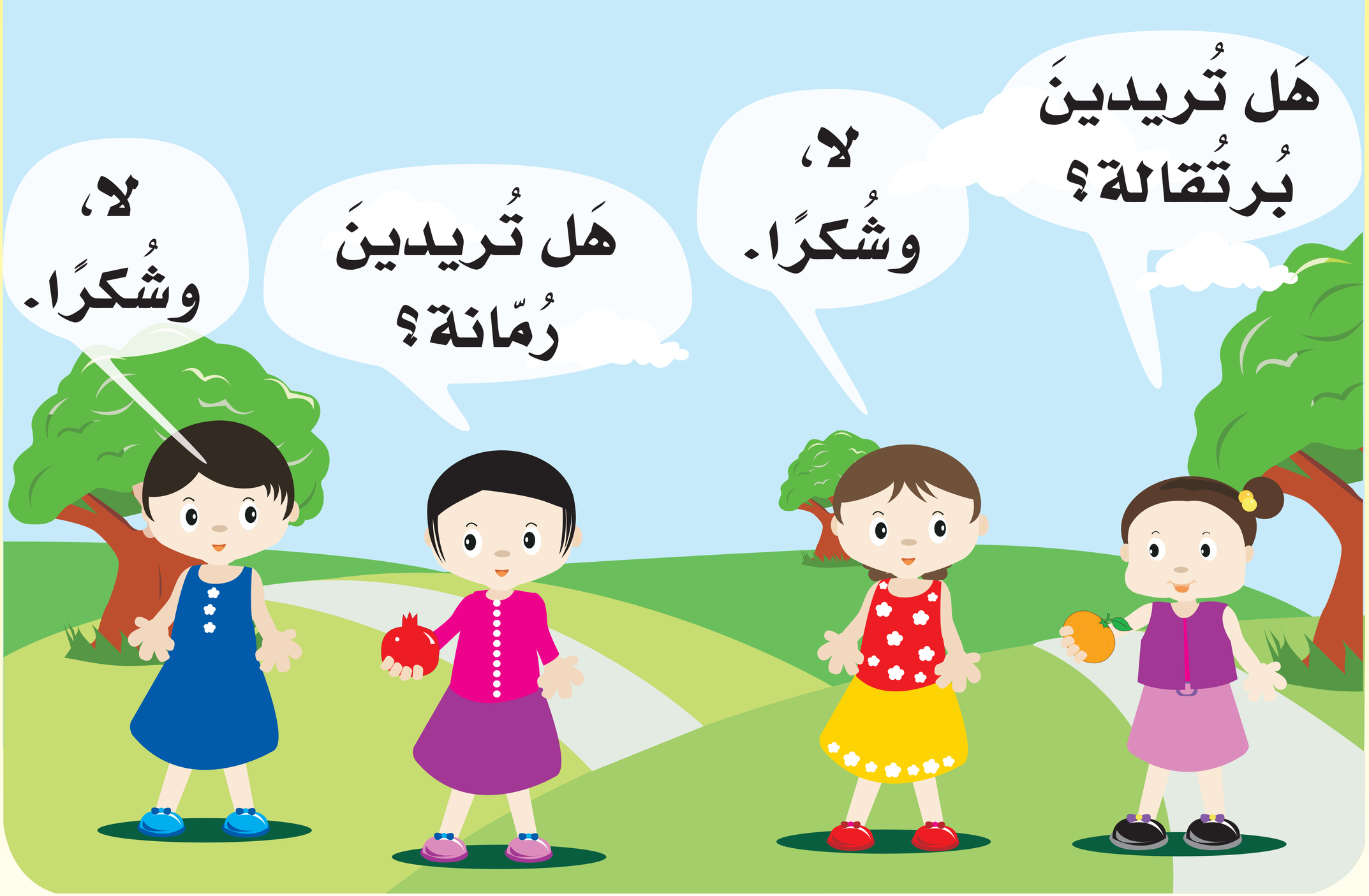

نشاط ٢٤

هَل تُريدينَ تُفّاحة؟

درس ١٢

كتاب النشاط: صفحة ١٢ و١٣

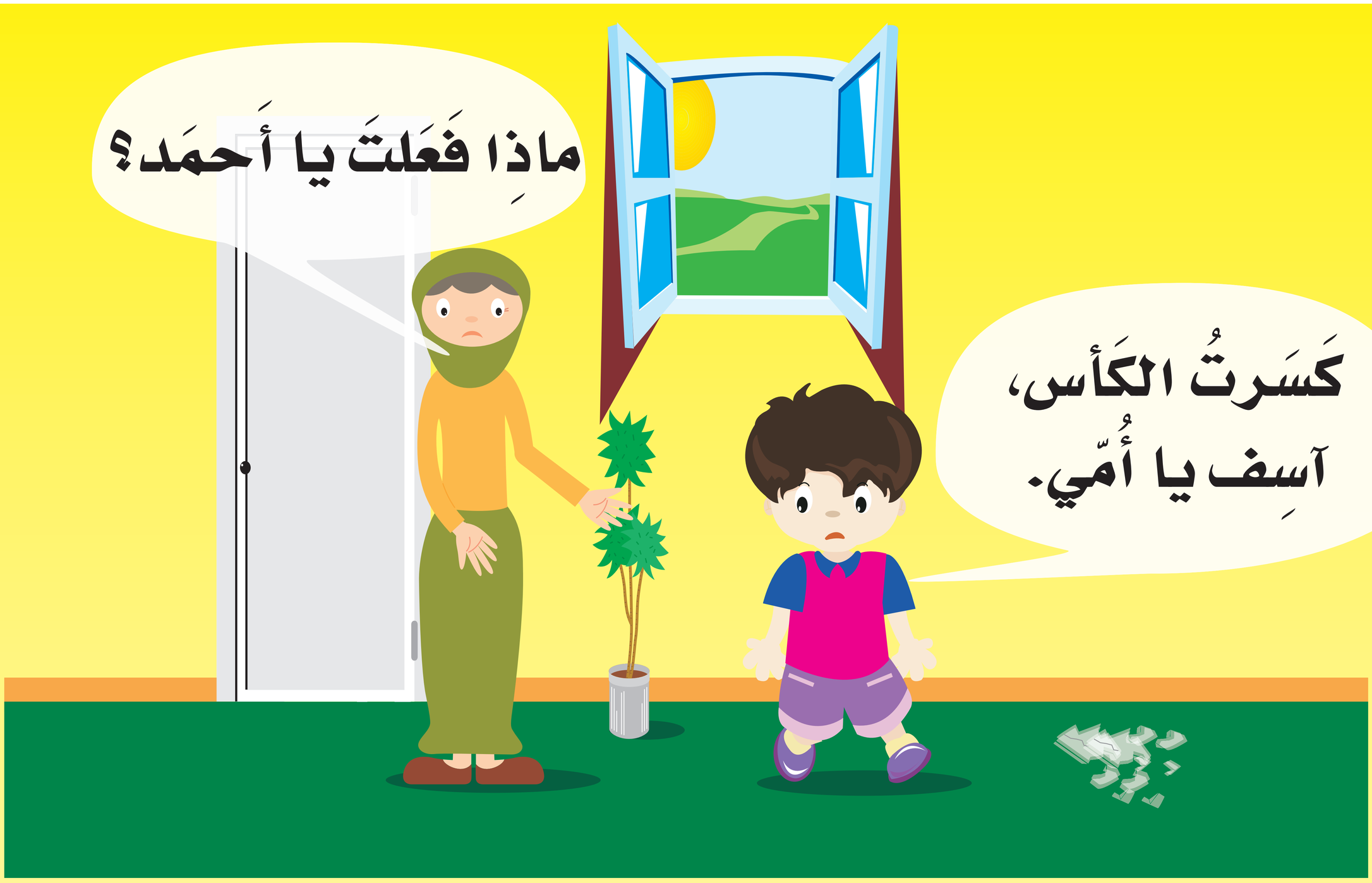

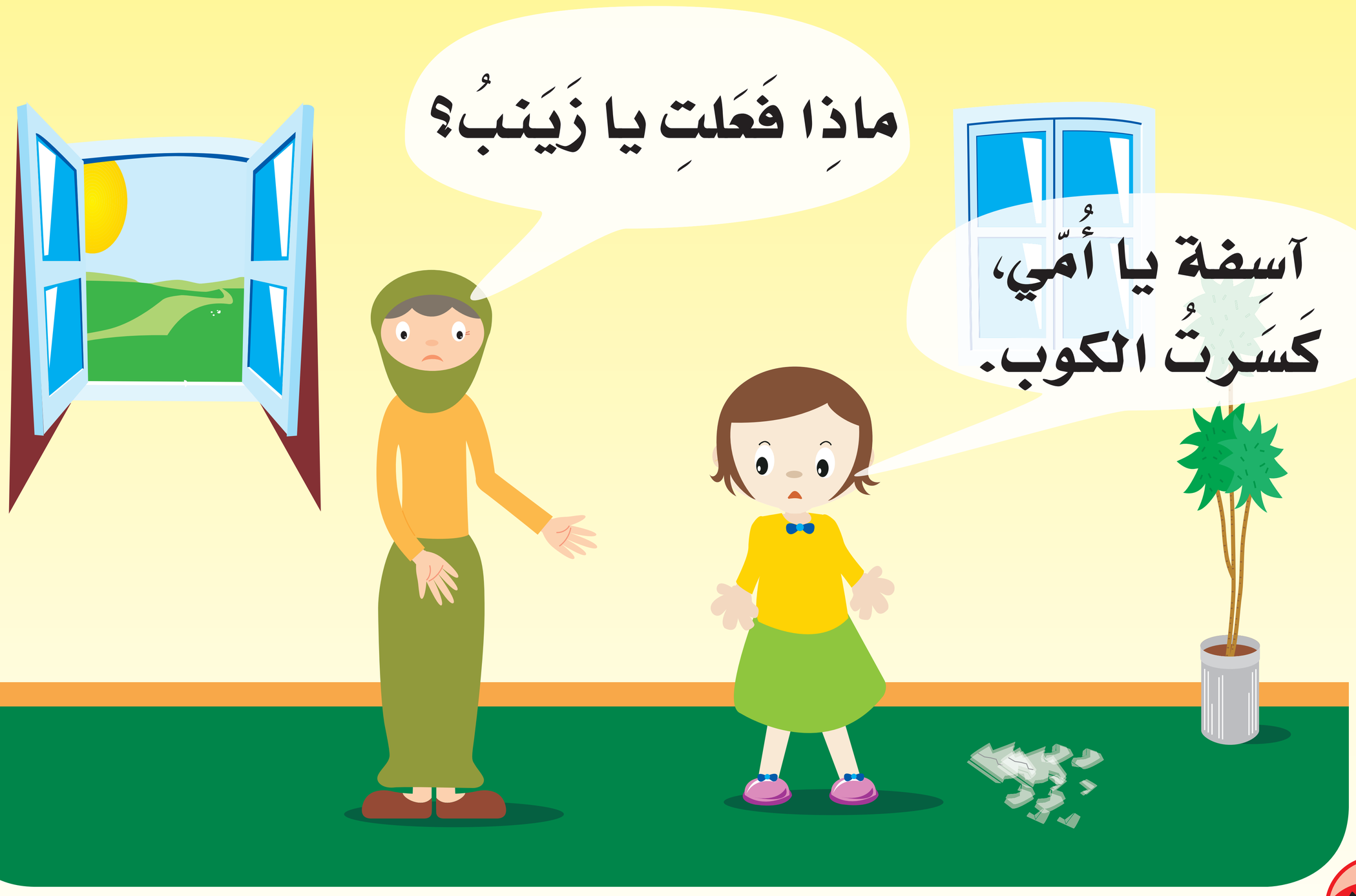

نشاط ٢٥

ماذا فَعَلتَ؟ - ماذا فَعَلتِ؟

درس ١٣

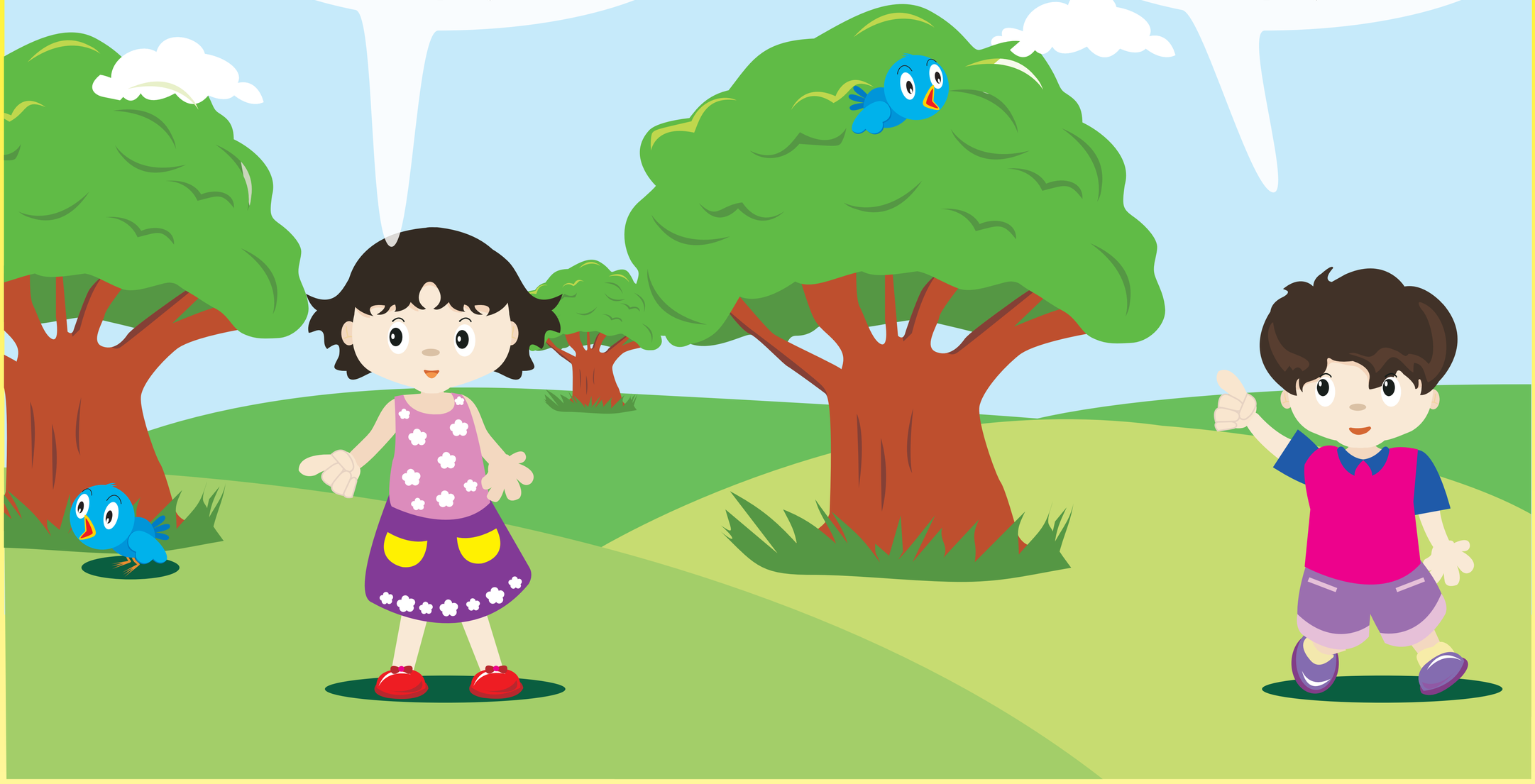

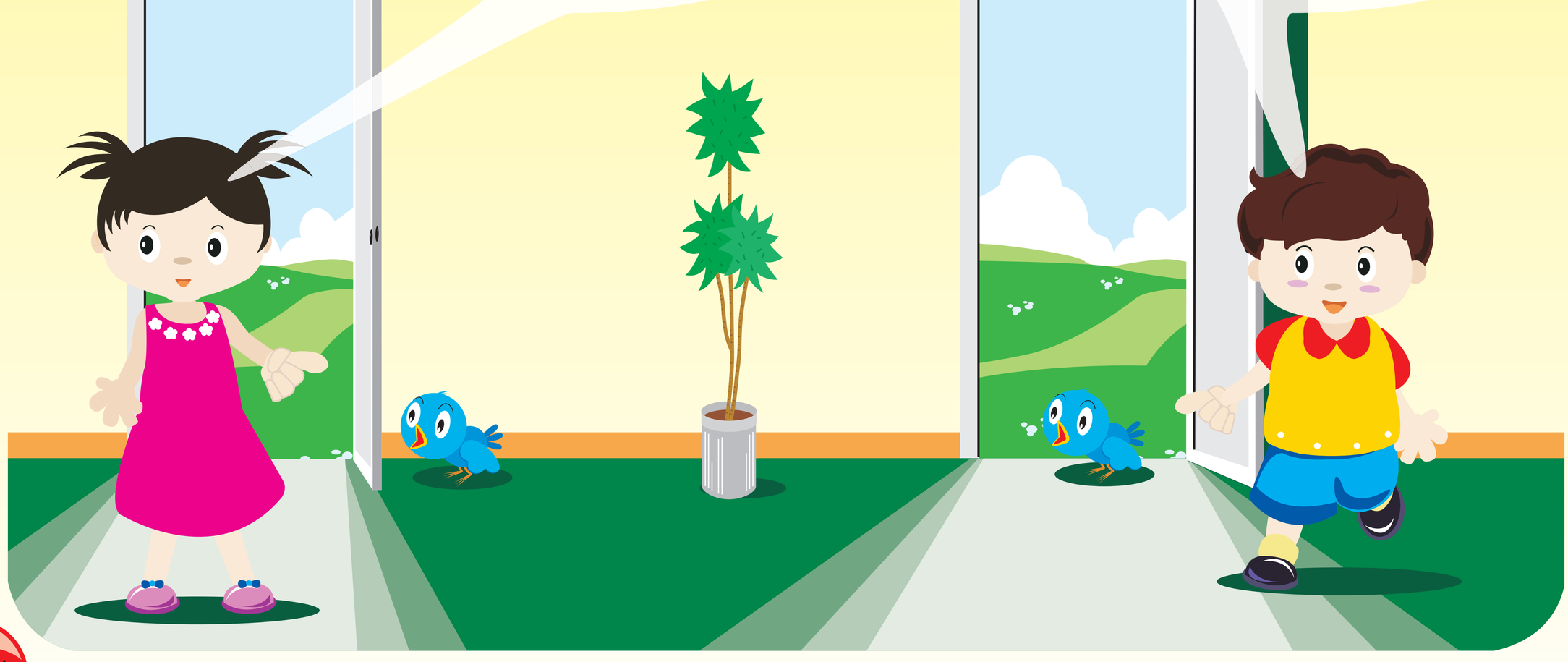

نشاط ٢٦

أَينَ العُصفورُ؟

درس ١٣

العُصفورُ فَوقَ الشَّجرة.

العُصفورُ تَحتَ الشَّجرة.

العُصفورُ أَمامَ الباب.

العُصفورُ خَلفَ الباب.

.indd 26 14/02/2010 07:47:27

نشاط ١٠٨

لوِّن الحروف.

درس ٥٤

أ ب ت ث ج

ح خ د ذ ر ز

س ش ص ض

ط ظ ع غ

ف ق ك ل

م ن هـ و ي

كتاب النشاط: صفحة ٥٤ و٥٥

.indd 27 14/02/2010 07:47:28

نشاط ٣٥

درس ١٨

ارسم دائرة حول العدد الصحيح.

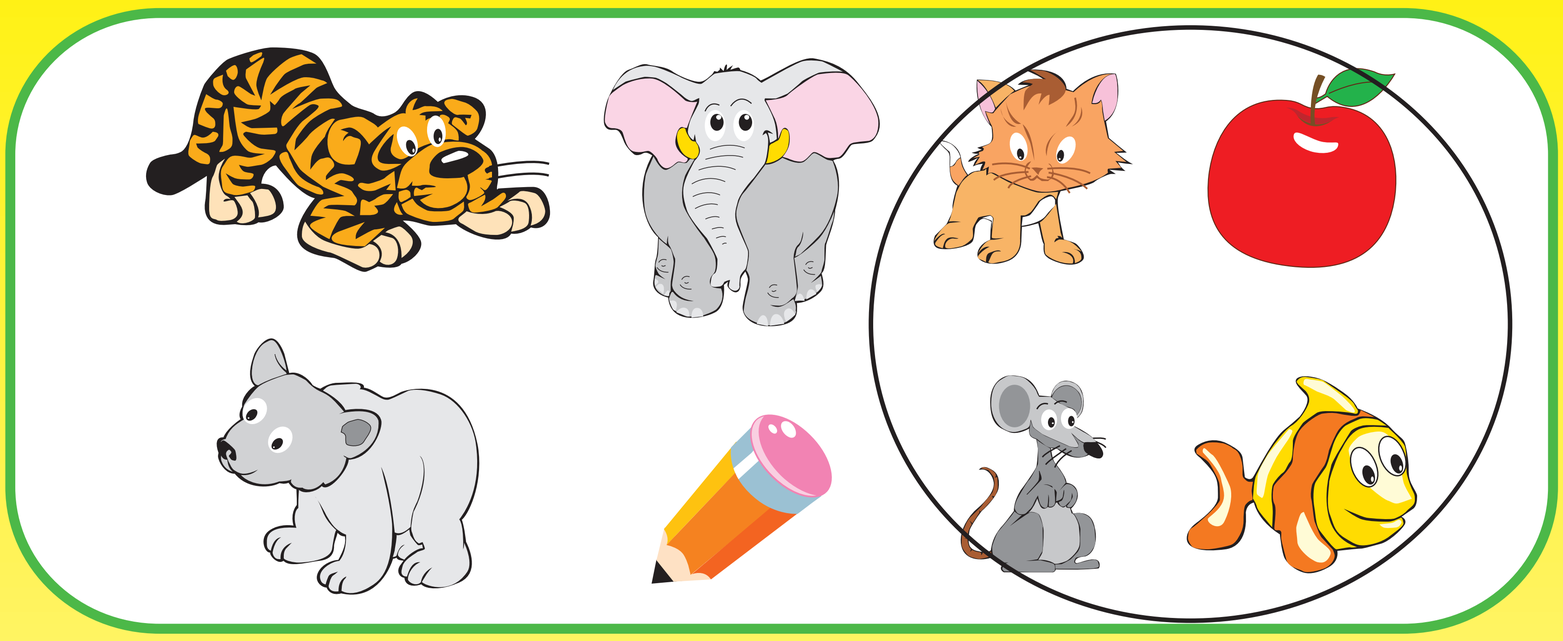

٤

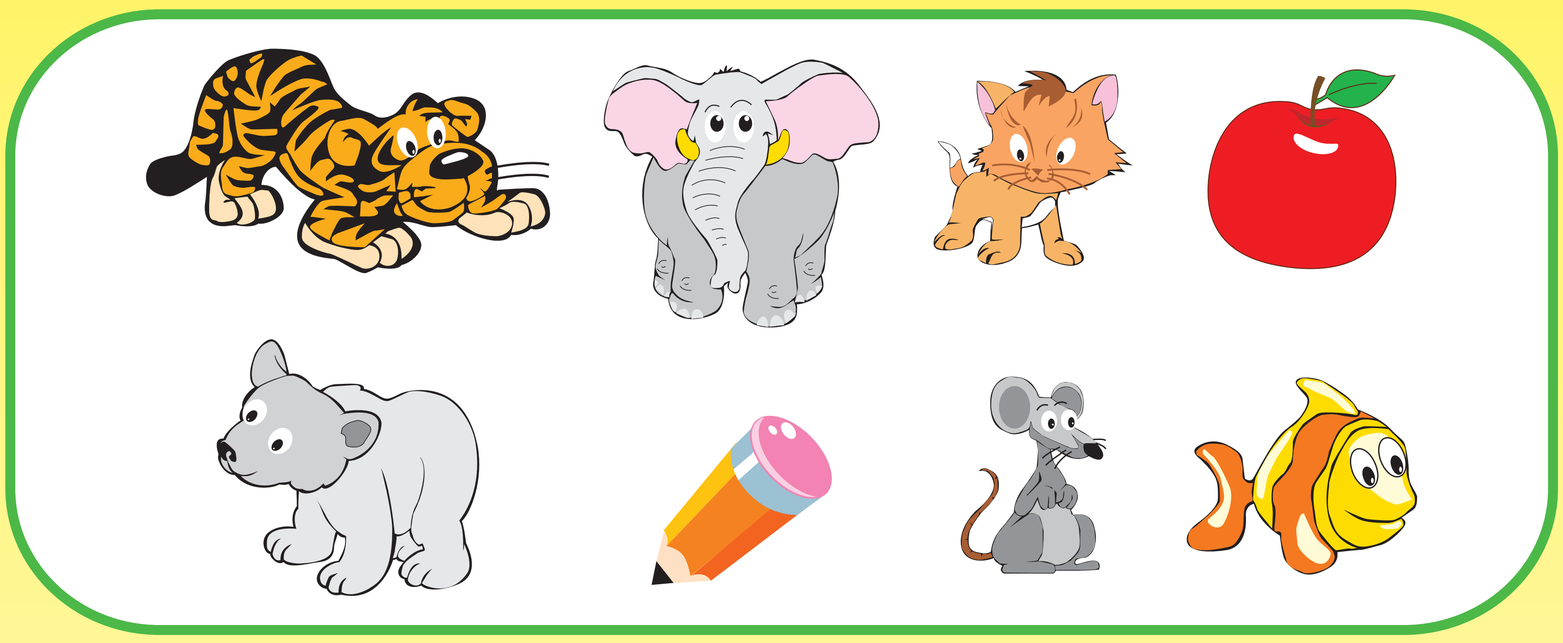

٥

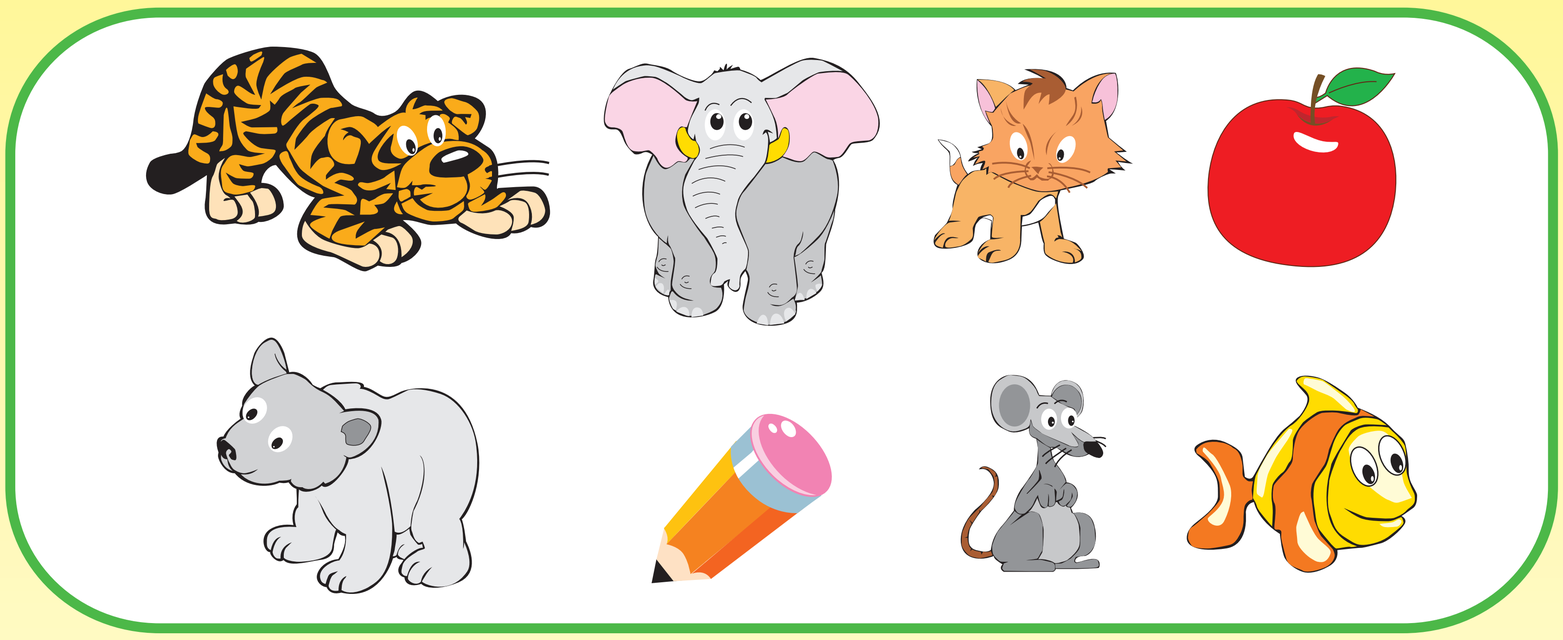

٦

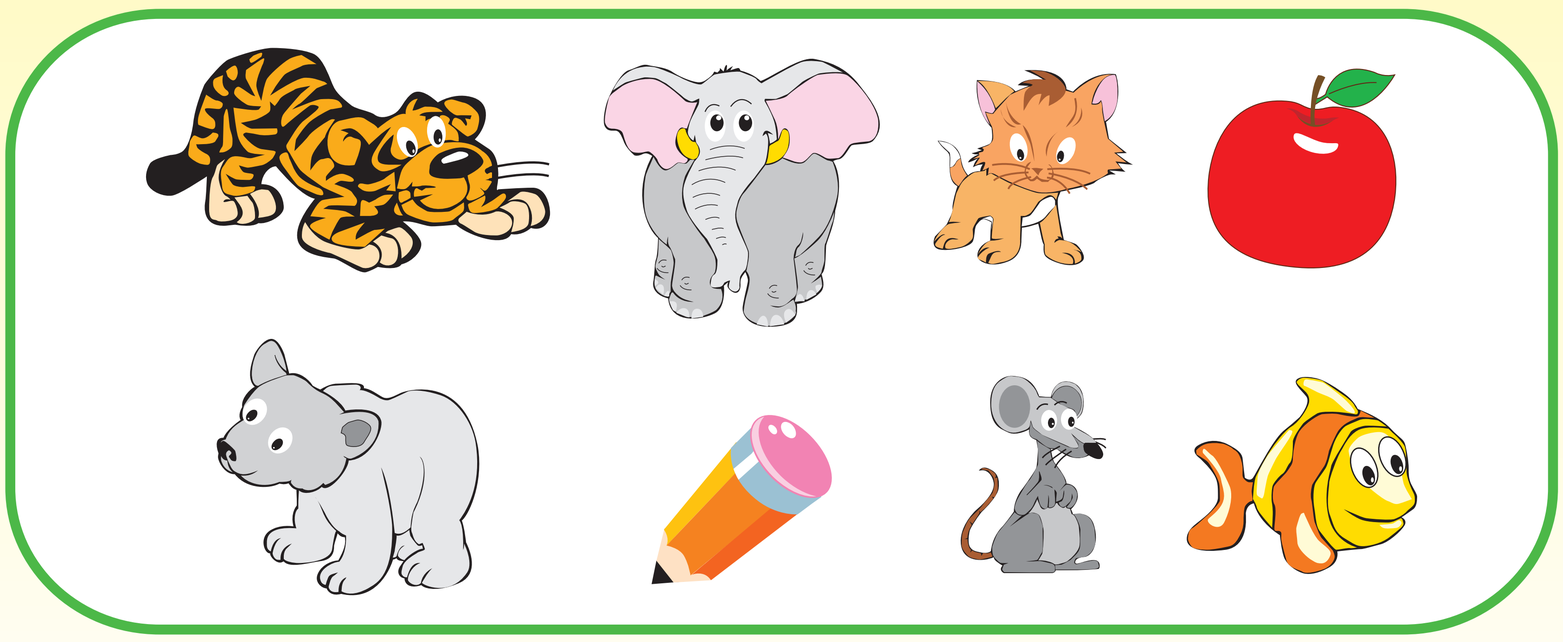

٧

.indd 28 14/02/2010 07:47:29

نشاط ٥٣

انظر وَعُدَّ.

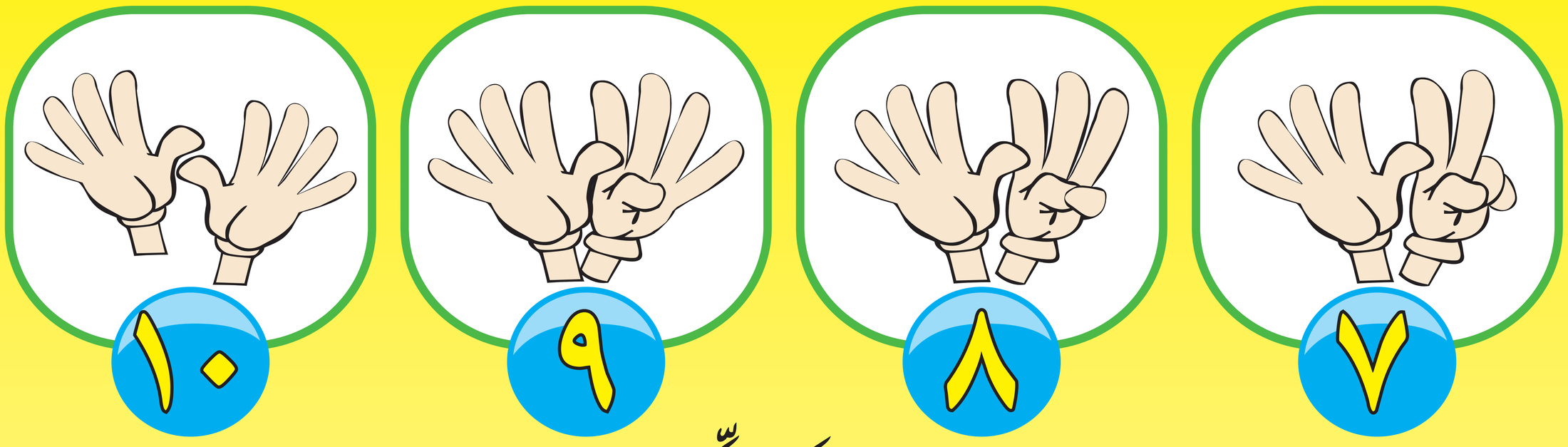

درس ٢٧

صِل وَلوِّنِ

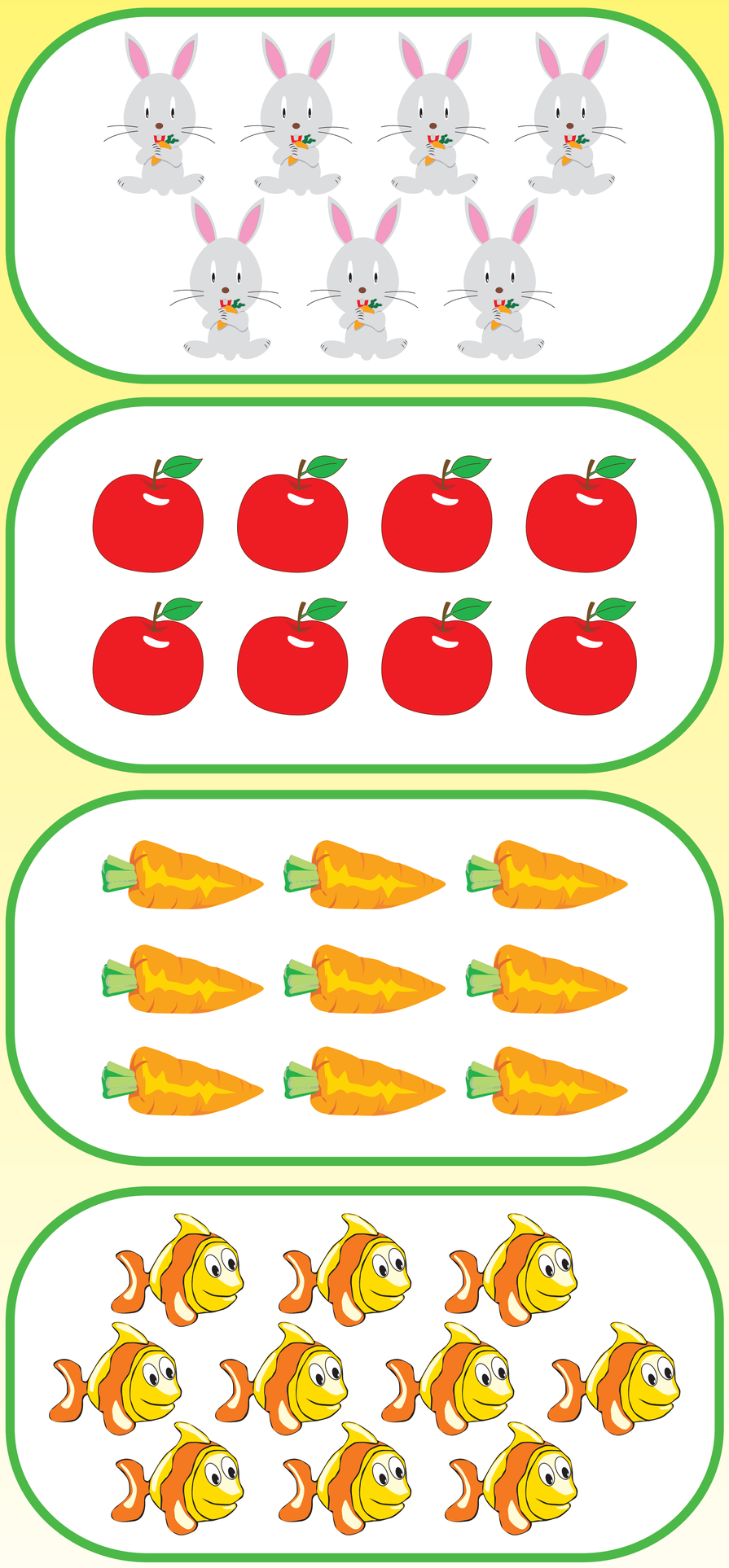

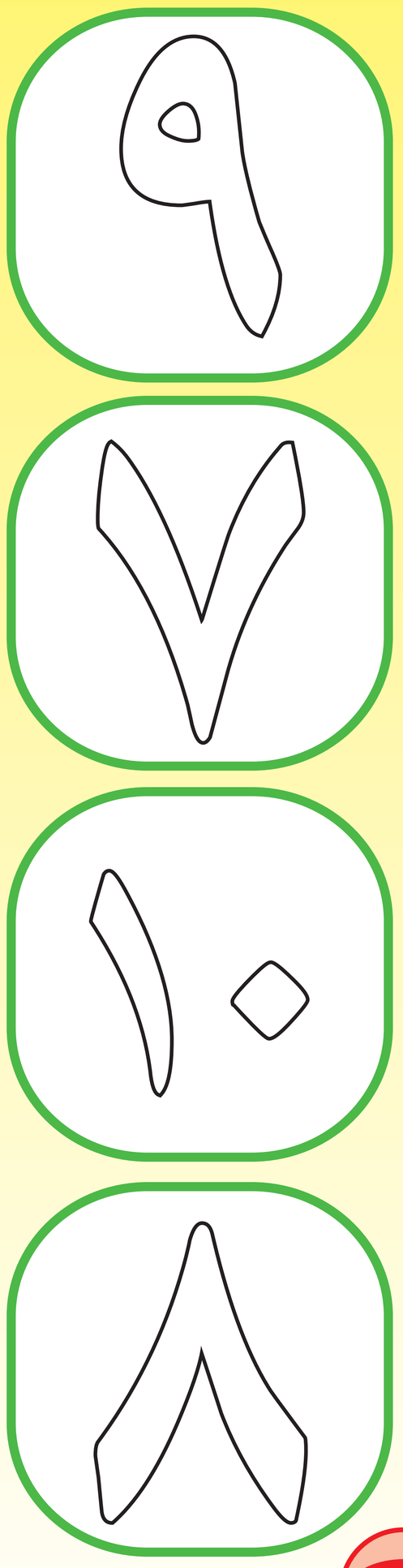

نشاط ٨١

ارسم دائرة حول الرقم الصحيح.

درس ٤١

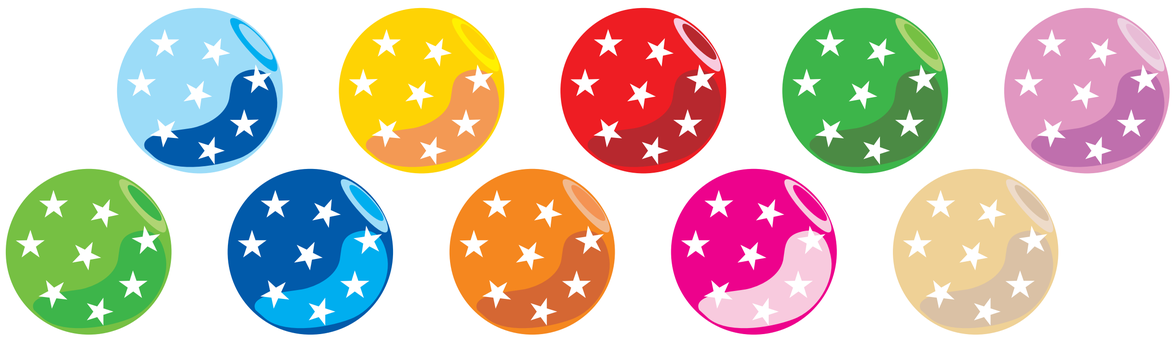

٧ ٨ ١٠

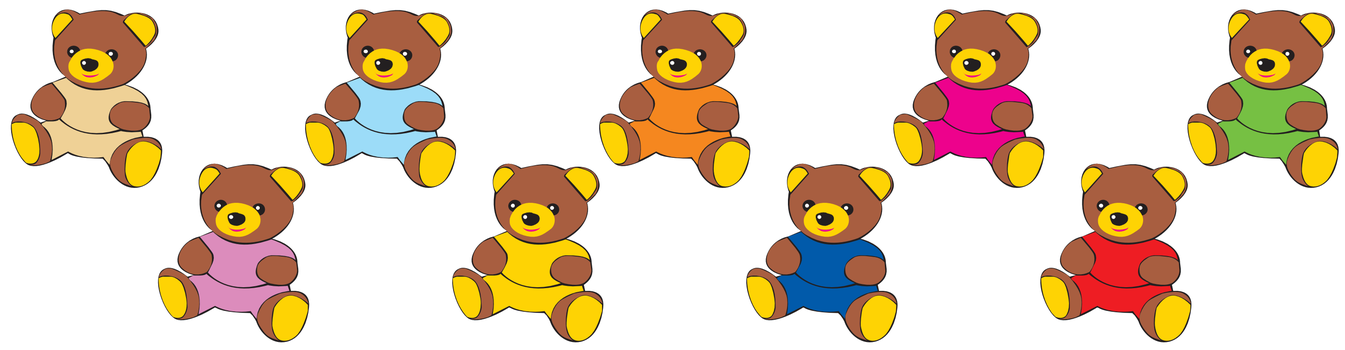

٥ ٩ ٨

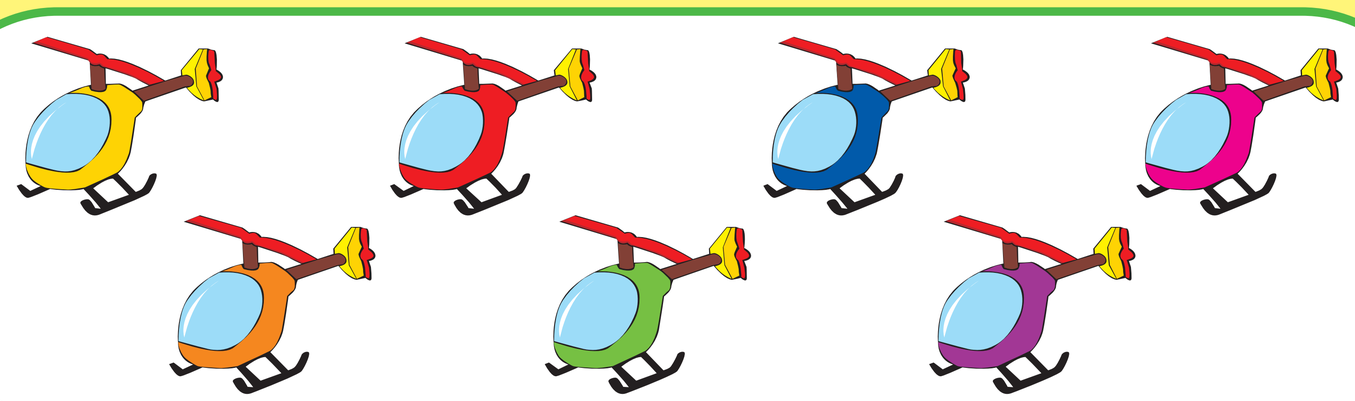

٧ ٦ ٨

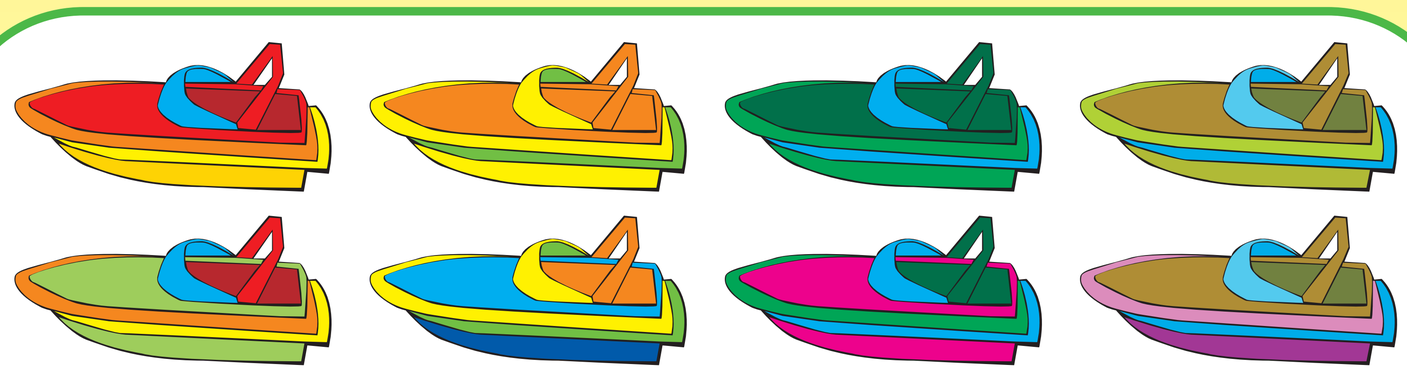

٨ ٧ ٦

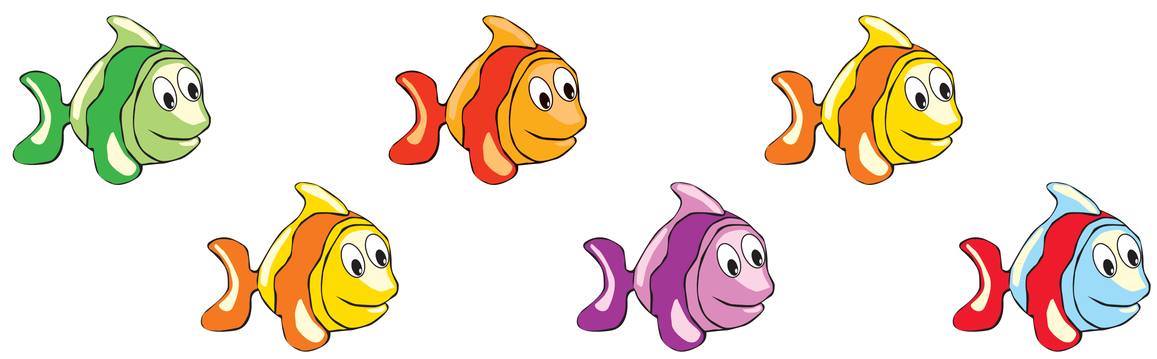

٥ ٦ ٨

اقرأ

٦ ٧ ٨ ٩ ١٠

٨٢

نشاط ٨٩

لوِّن كل صورتين متماثلتين.

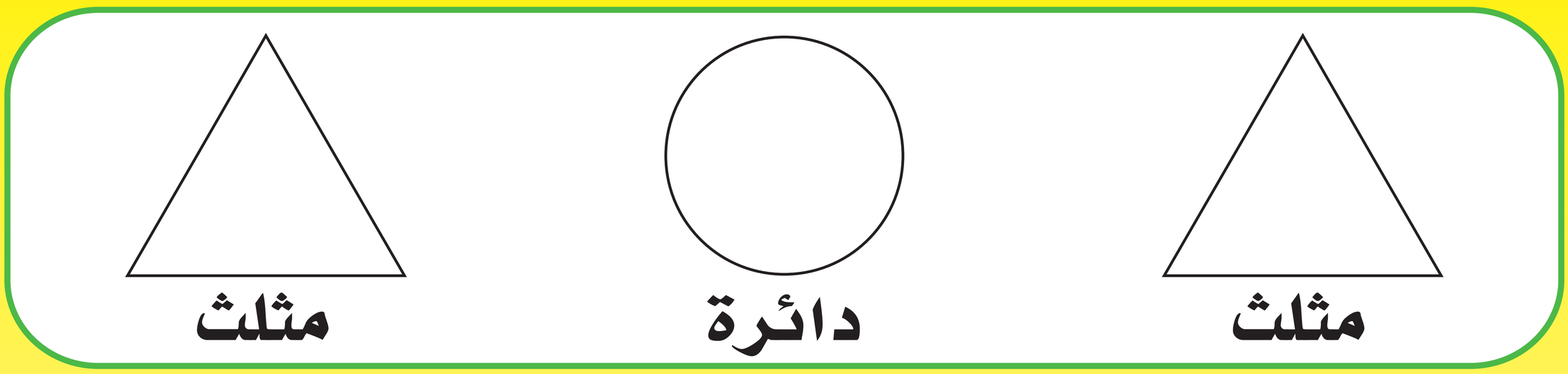

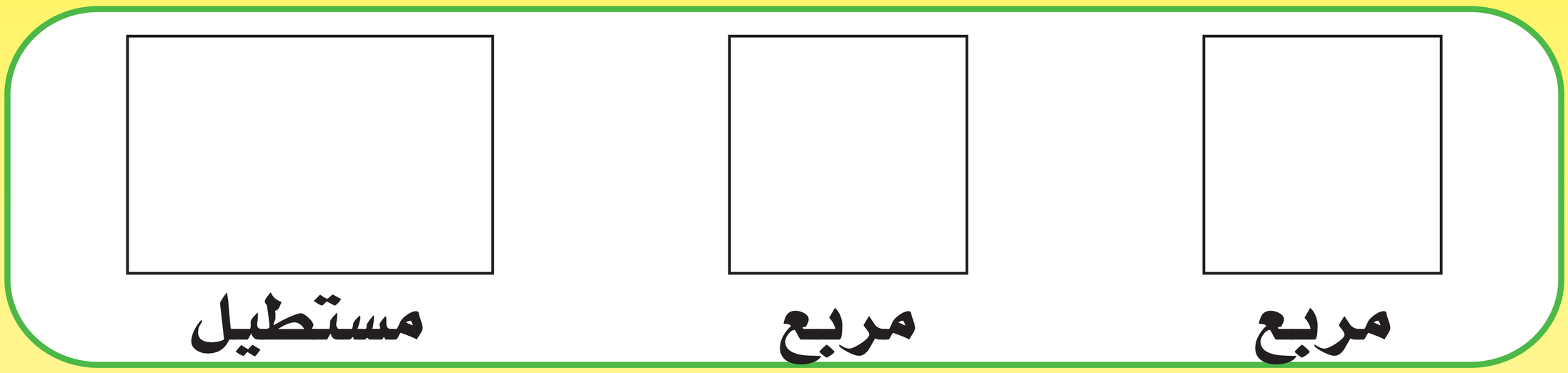

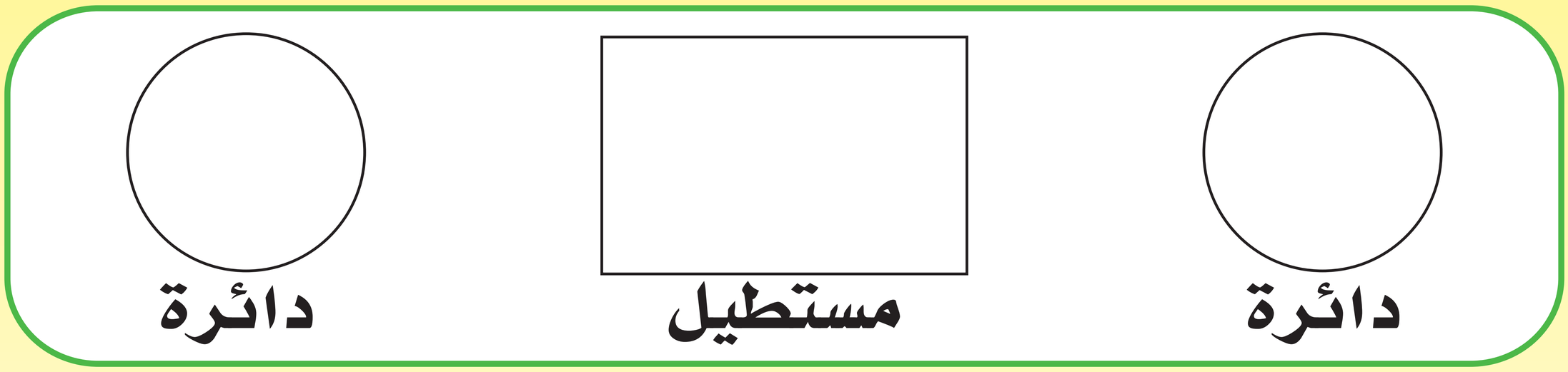

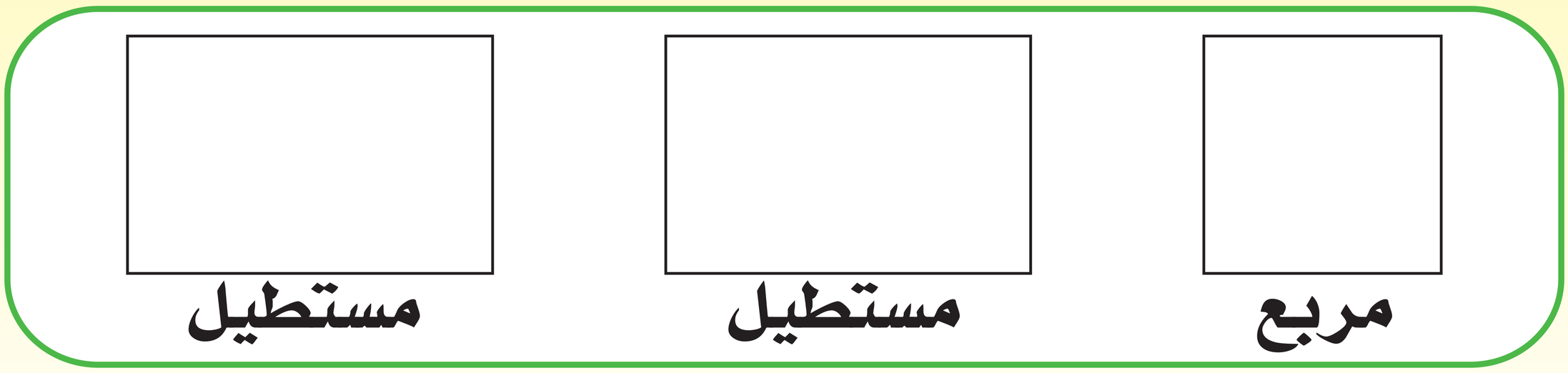

درس ٤٥

.indd 31 14/02/2010 07:47:34

نشاط ٩٩

درس ٥٠

لون الأشكال ثم ضع علامة ✓ أمام الشكل المختلف في كل مجموعة.

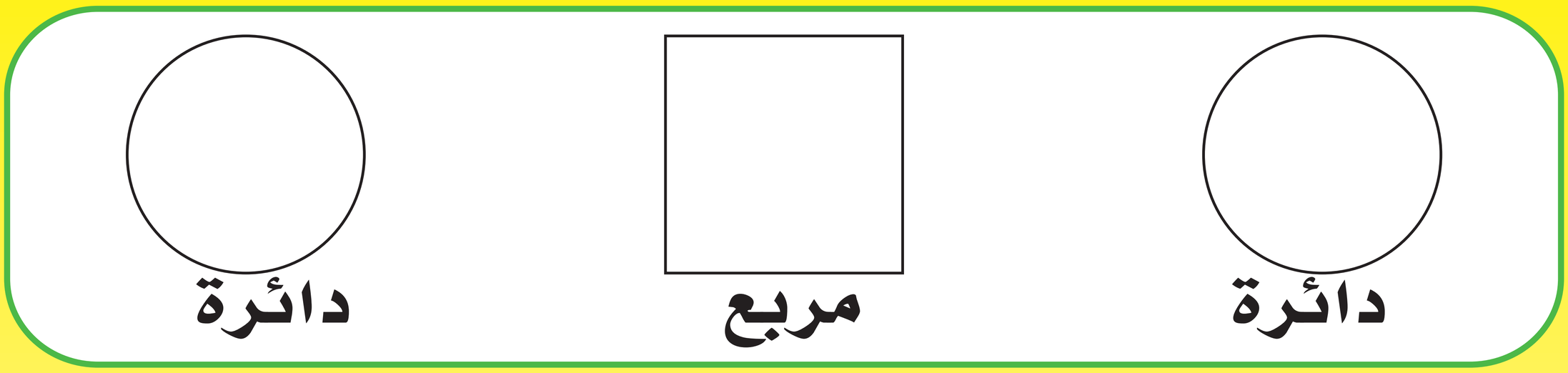

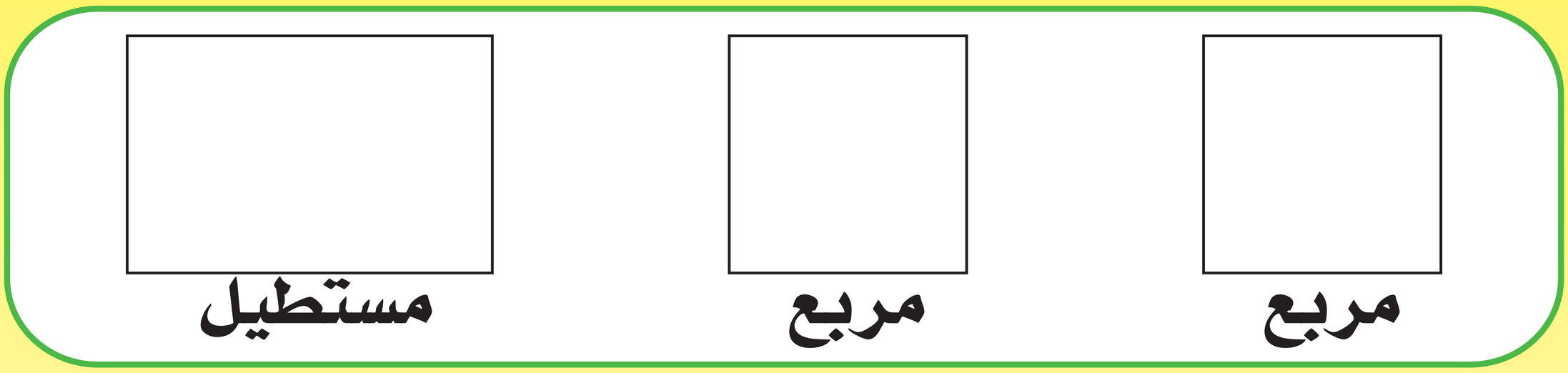

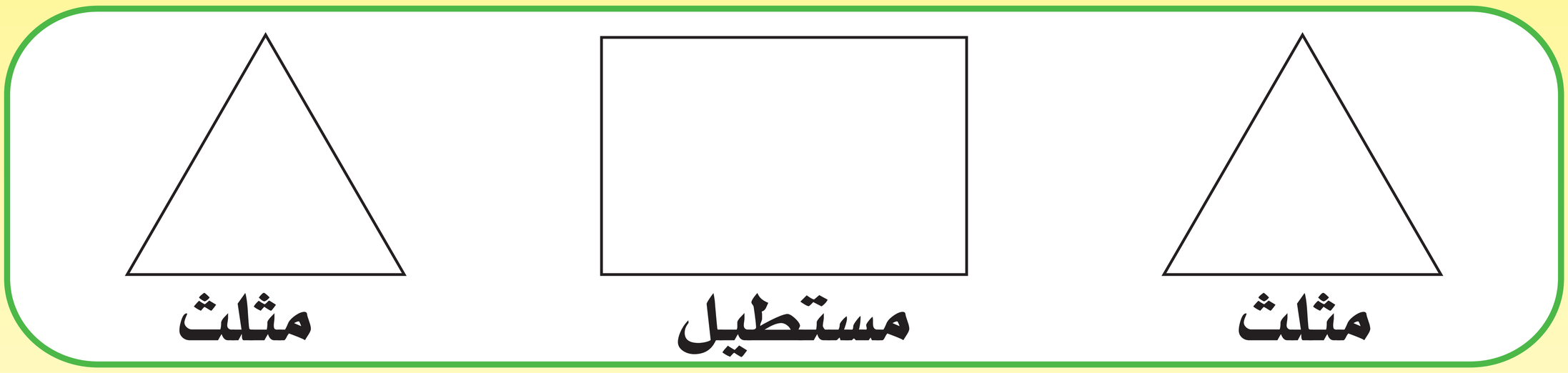

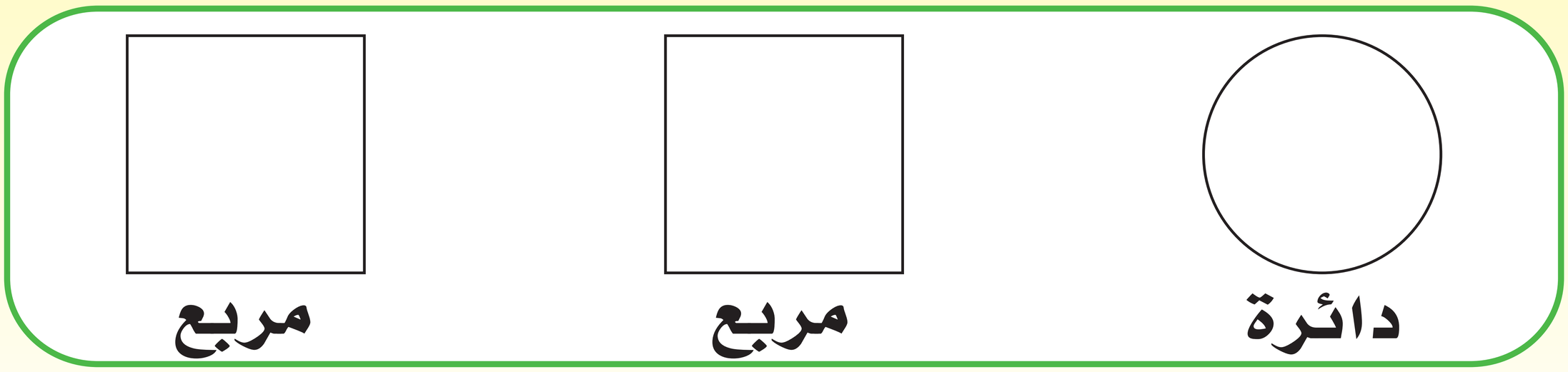

.indd 32 14/02/2010 07:47:35

نشاط ١٠٩

كم شكلاً دائريًا تراه في الصورة؟

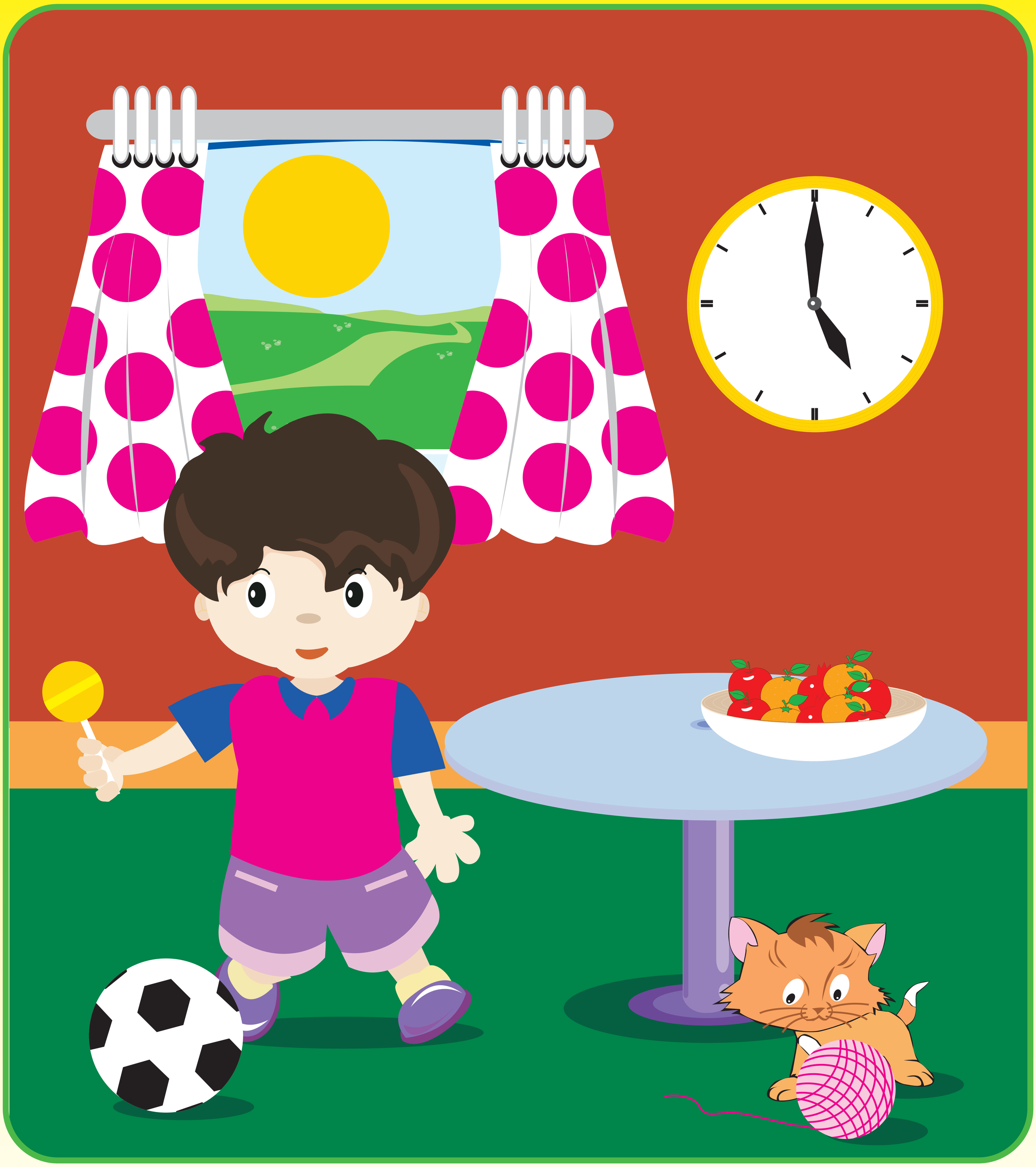

درس ٥٥

نشاط ١١١

كم مربعًا تراه في الصورة؟

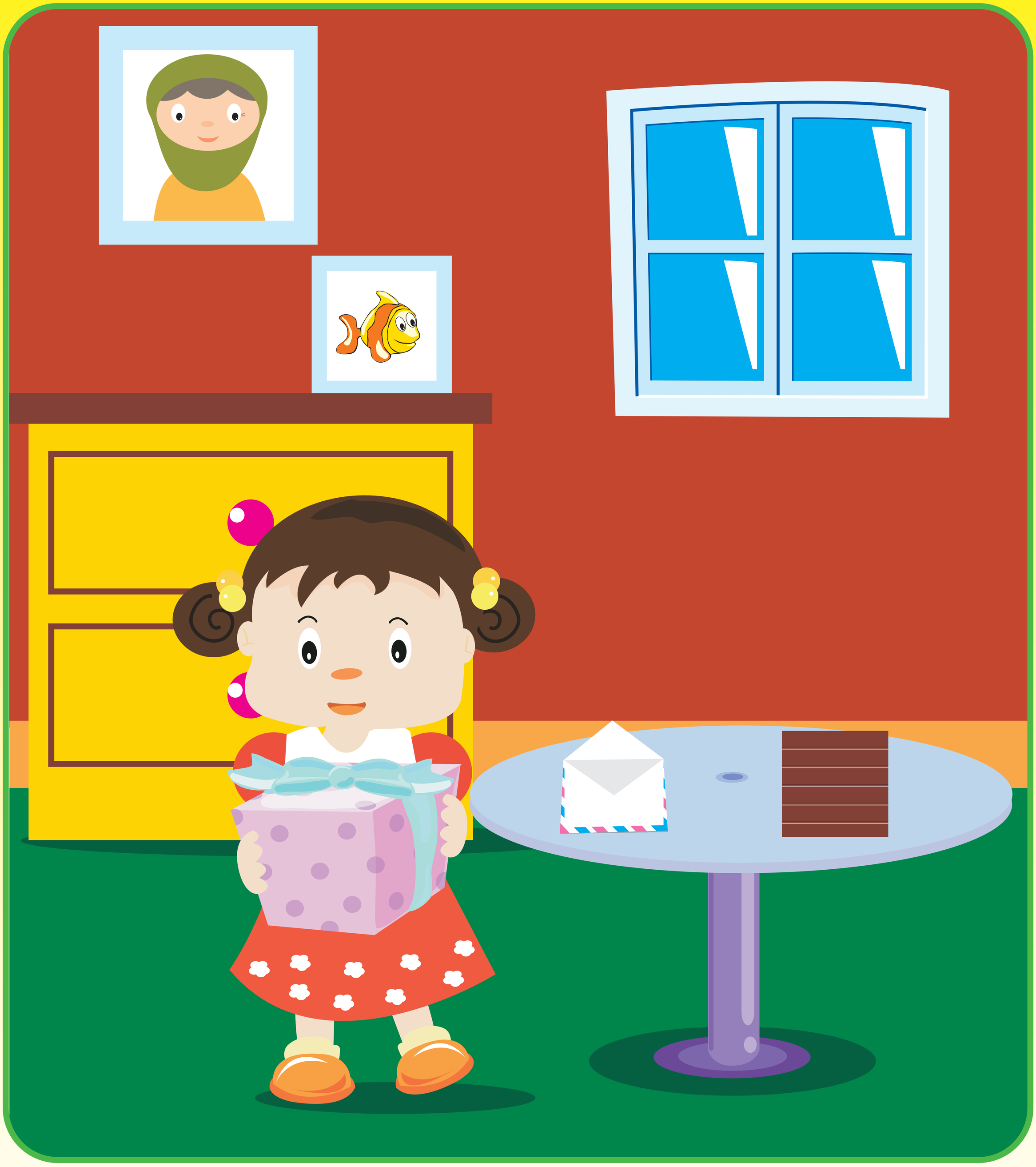

درس ٥٦

نشاط
١١٣

كم مثلثًا تراه في الصورة؟

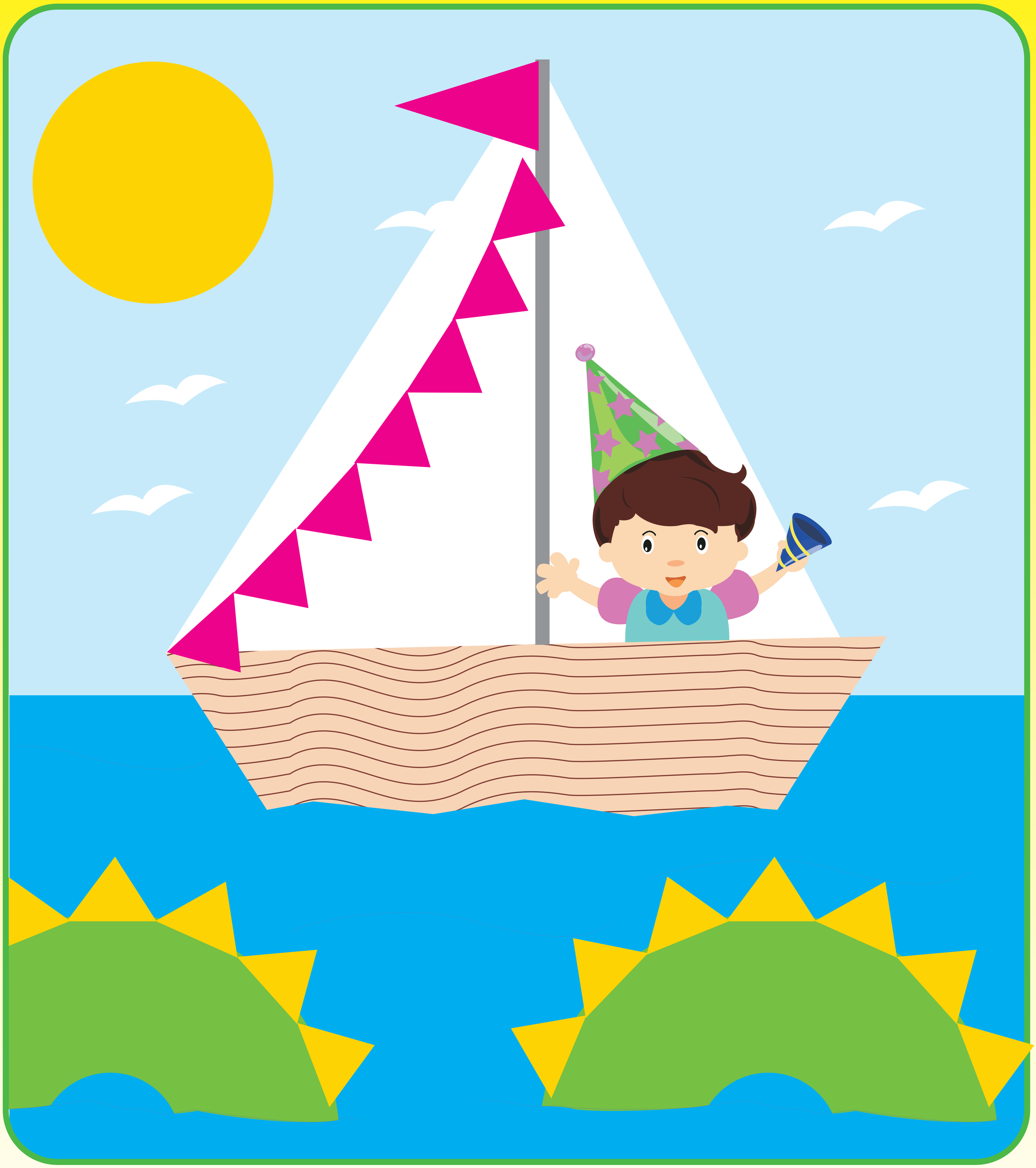

درس
٥٧

.indd 35 14/02/2010 07:47:39

نشاط ١١٥

درس ٥٨

كم شكلاً أسطوانيًا تراه في الصورة؟

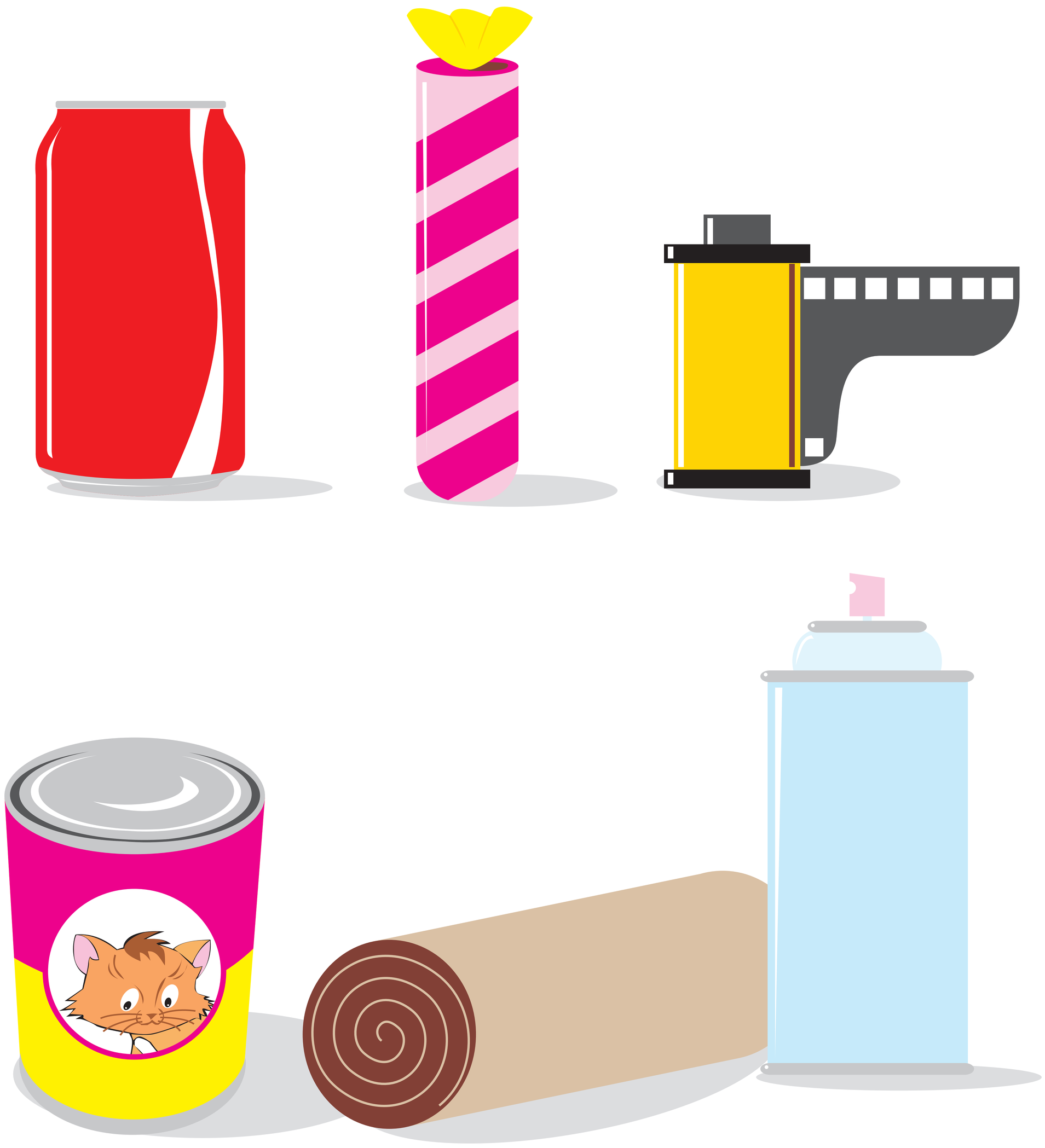

نشاط ١١٧

كم مكعَّبًا تراه في الصورة؟

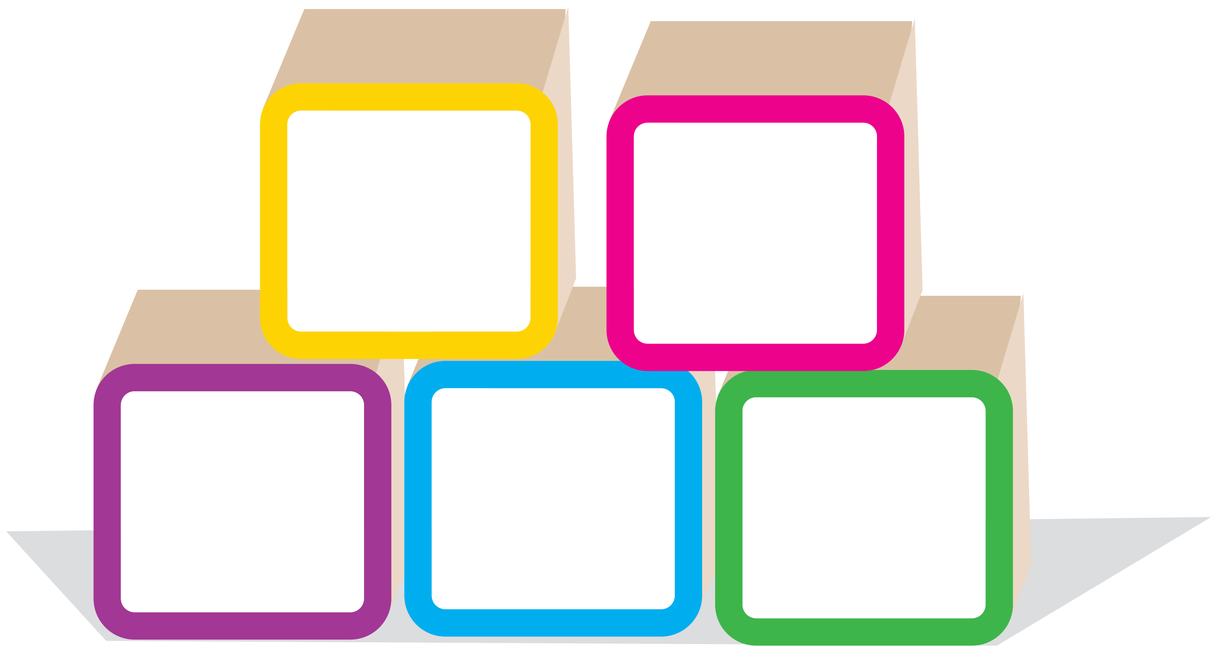

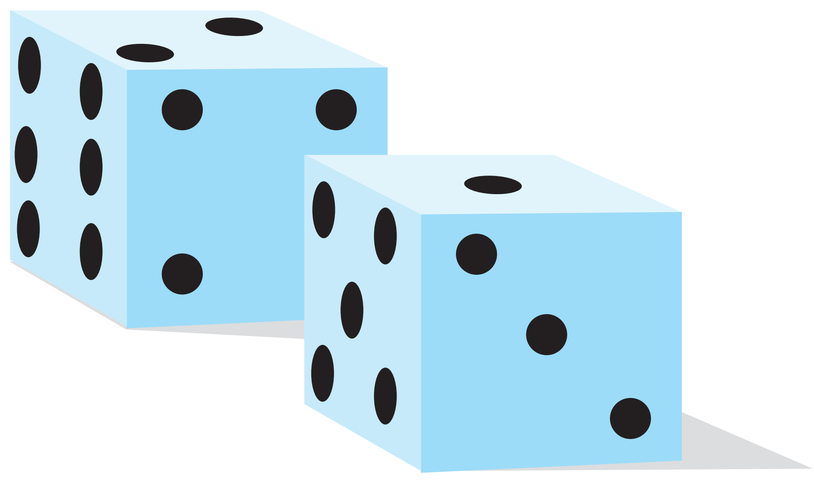

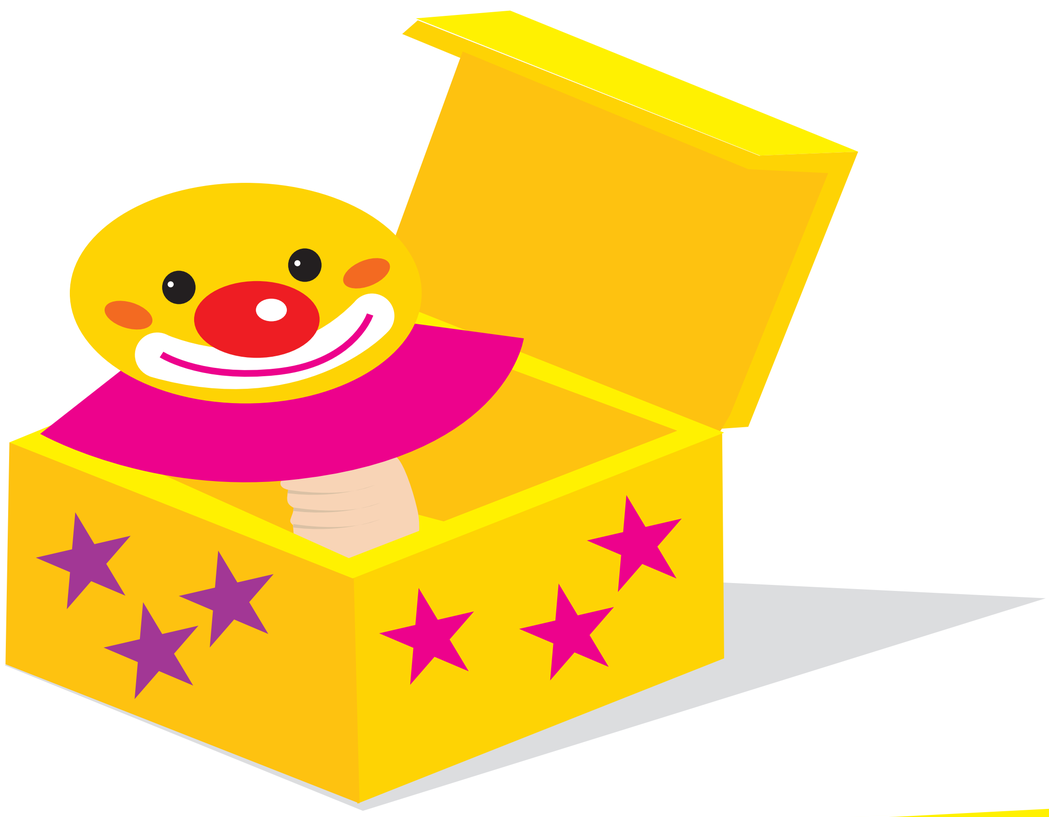

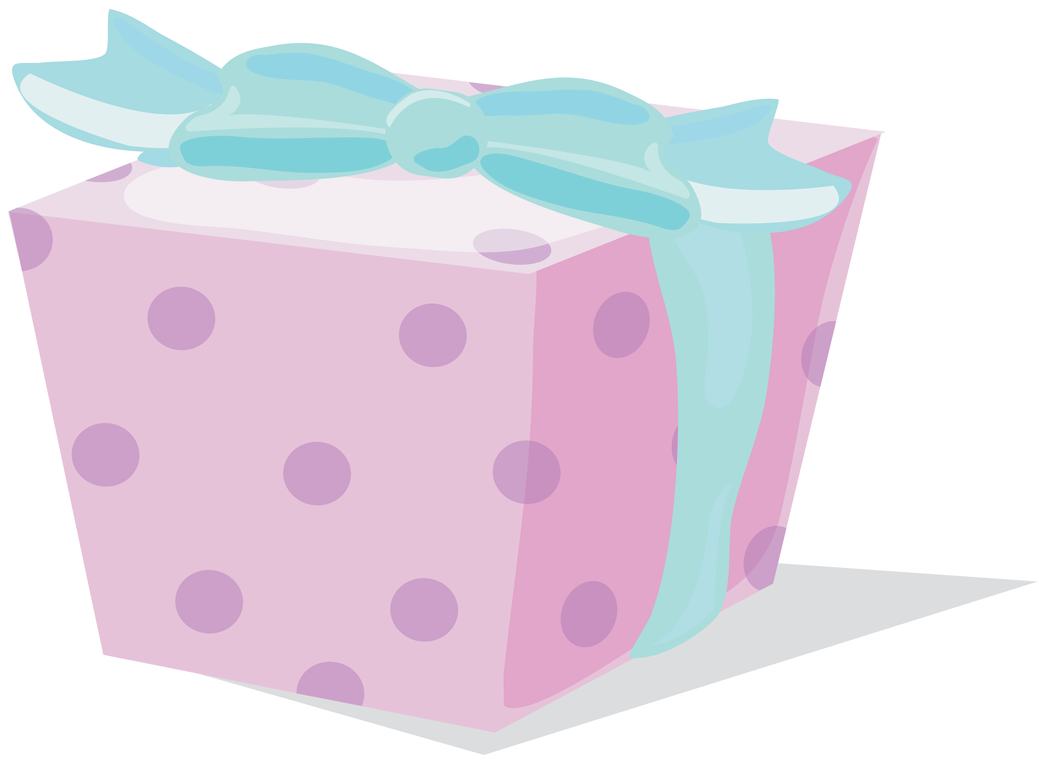

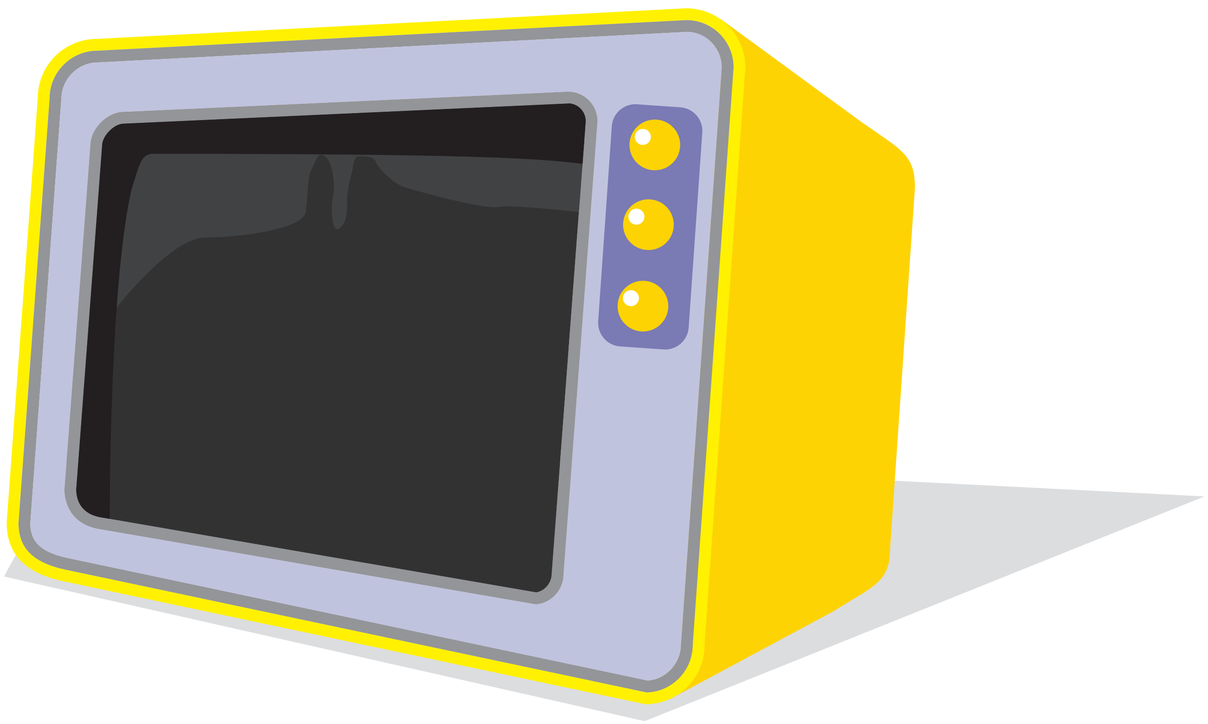

درس ٥٩

.indd 37 14/02/2010 07:47:42